Numeri pari e dispari

- Raggruppa per 2 e completa.

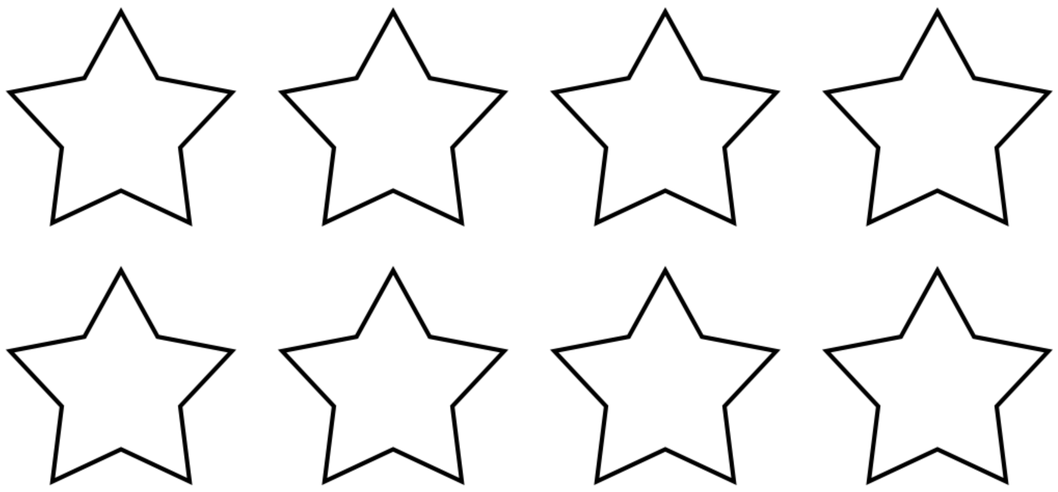

8 : 2 = ... resto .....

8 è un numero .....

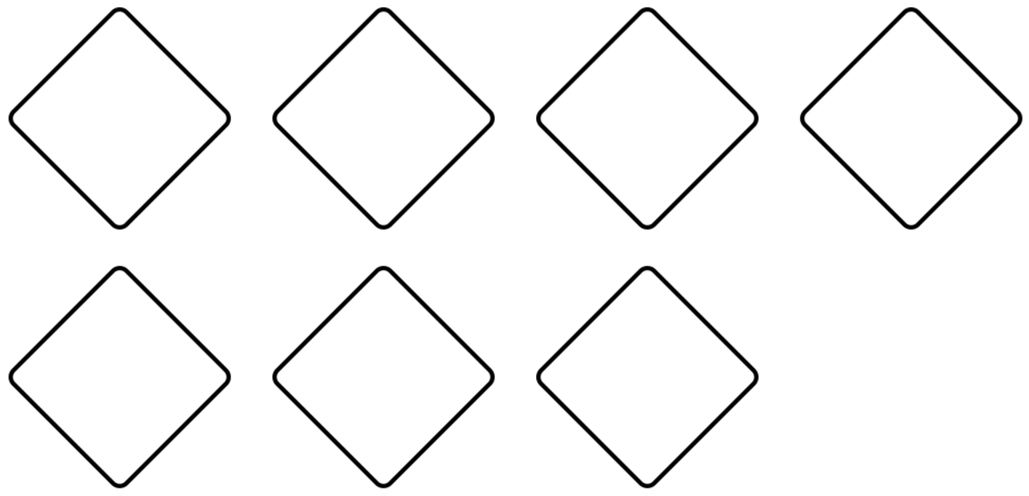

7 : 2 = ... resto .....

8 è un numero .....

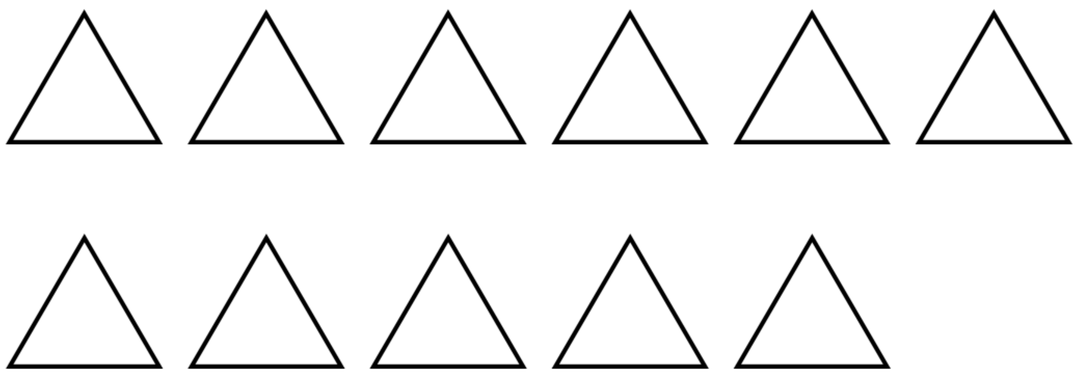

11 : 2 = ... resto .....

8 è un numero .....

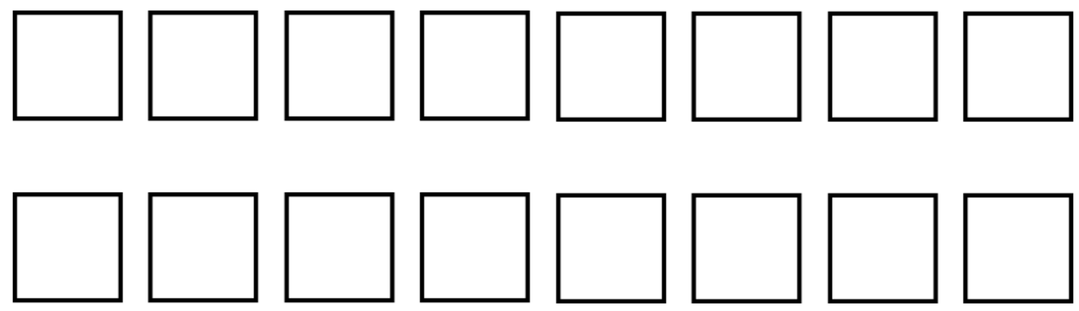

16 : 2 = ... resto .....

8 è un numero .....

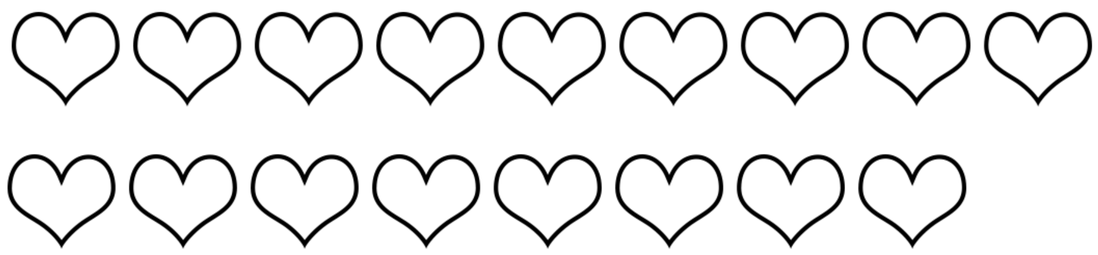

17 : 2 = ... resto .....

8 è un numero .....

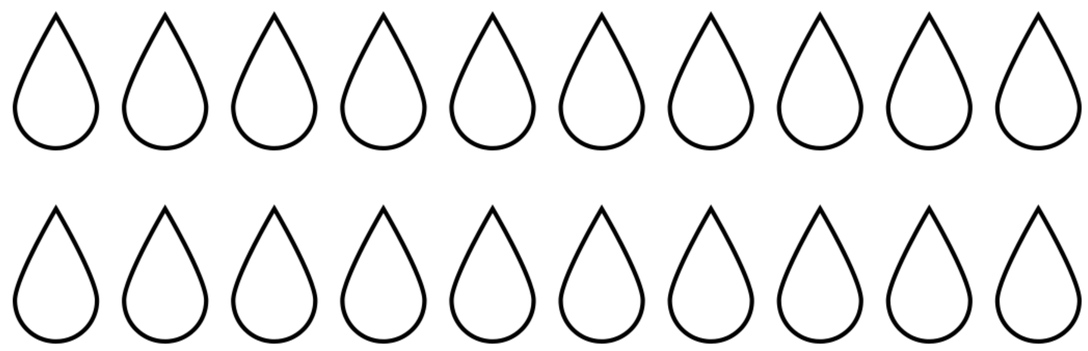

20 : 2 = ... resto .....

8 è un numero .....

©Pianetabambini.it

Numeri pari e dispari

- Completa con i numeri da 1 a 100 e poi colora di rosso le caselle dei numeri pari e di blu quelle dei numeri dispari.

1	2	3		5		7		9	10
11		13	14		16	17	18		20
21	22	23		25	26		28	29	
	32	33	34		36	37		39	40
41	42		44	45		47	48		50
	52	53	54		56	57		59	60
61		63		65	66		68	69	
71	72		74	75		77	78		80
	82	83		85	86		88	89	
91	92		94		96	97	98		100

- Che cosa noti?

. . . . . .

- Con quali cifre terminano i numeri pari?

. . . . . .

- Con quali cifre terminano i numeri dispari?

. . . . . .

© Pianetabambini.it

Numeri pari e dispari

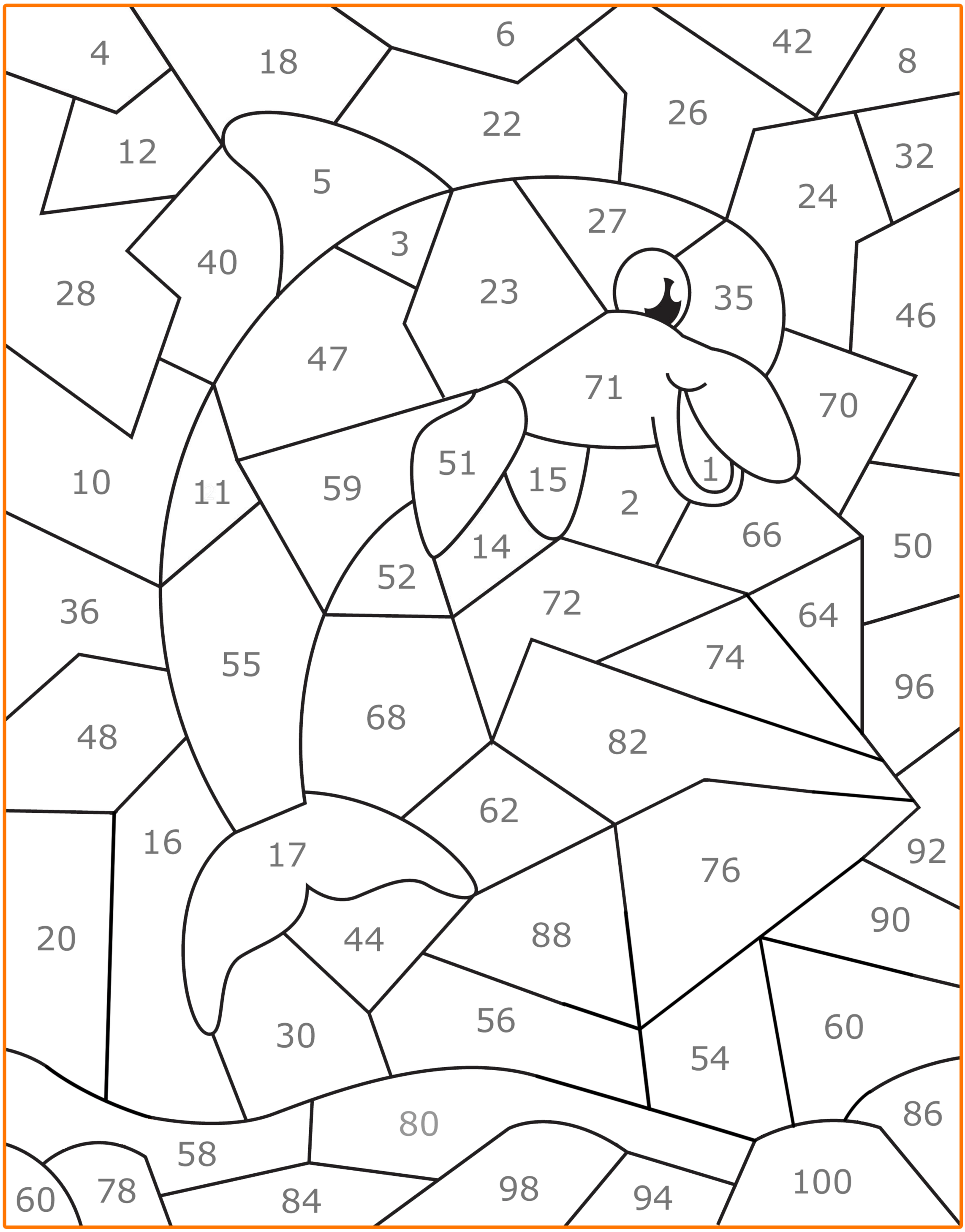

- Colora solo gli spazi con i numeri dispari.