Peso lordo, peso netto, tara

- **Osserva i disegni e indica con una crocetta se si tratta di peso lordo (PL), peso netto (PN) o tara (T).**

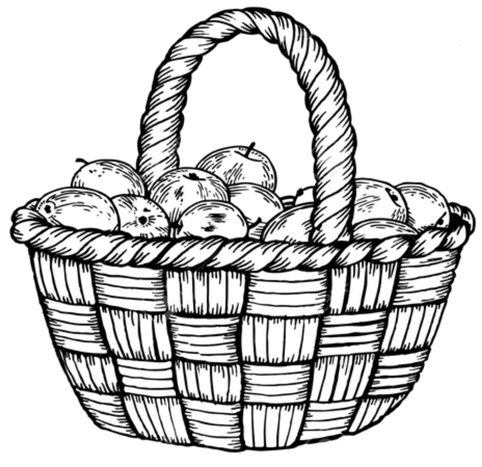

Il peso di un cesto pieno di mele.

PL PN T

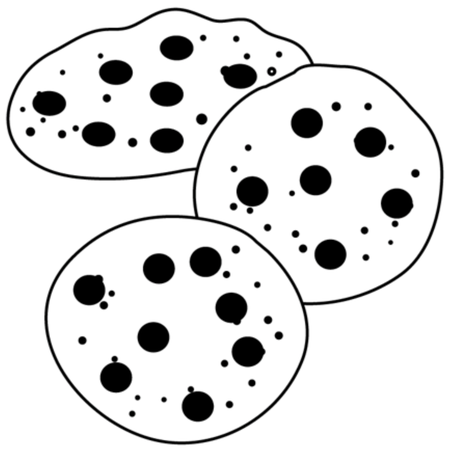

Il peso di alcuni biscotti.

PL PN T

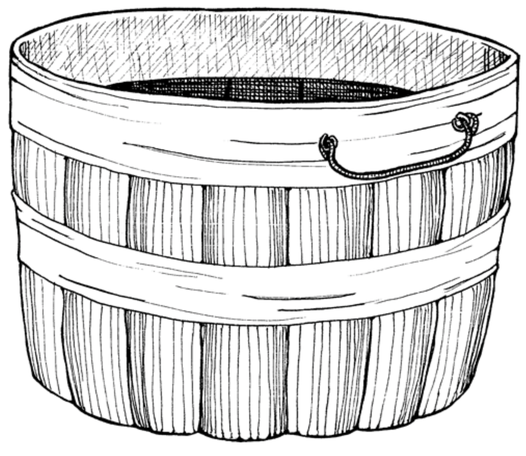

Il peso di un cesto di uva vuoto.

PL PN T

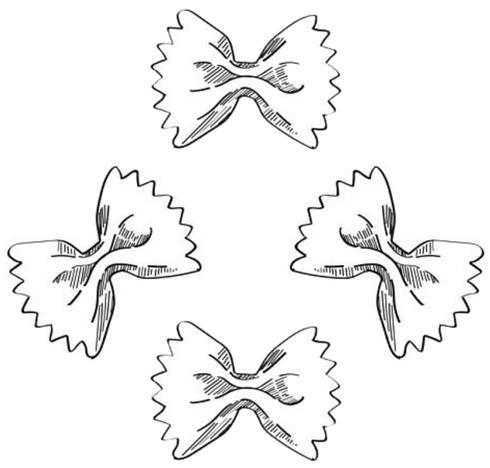

Il peso di un po' di pasta.

PL PN T

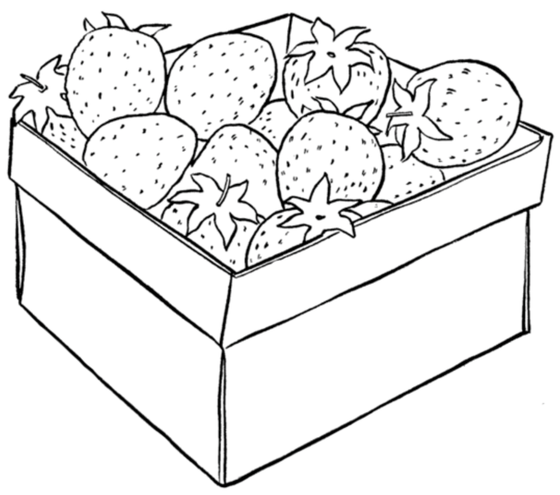

Il peso di una scatola con fragole.

PL PN T

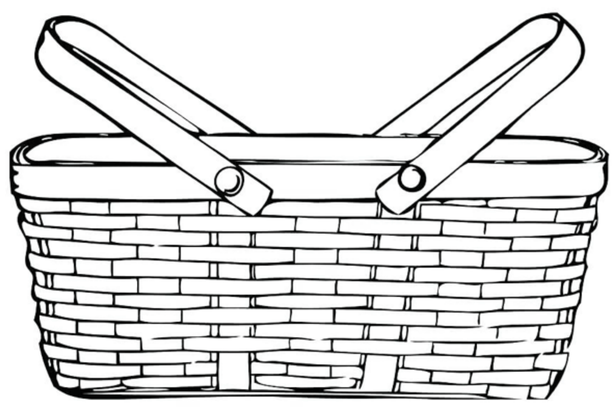

Il peso di un cesto del pane vuoto.

PL PN T

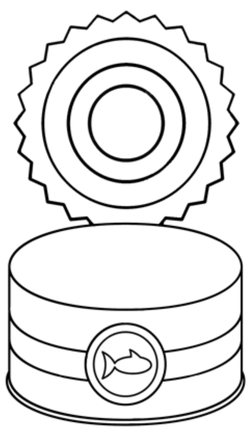

Il peso di una scatola di tonno vuota.

PL PN T

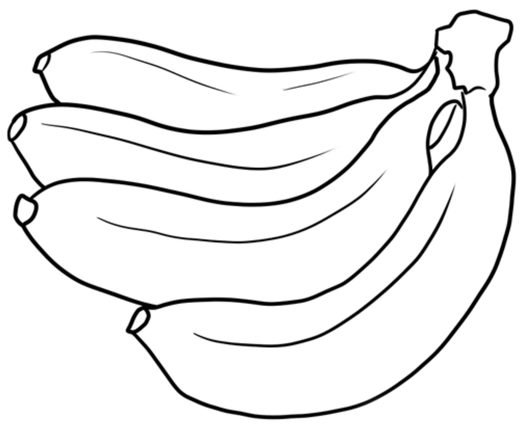

Il peso di alcune banane.

PL PN T

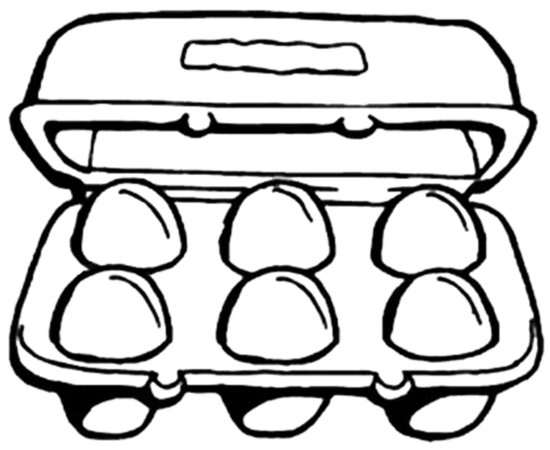

Il peso di 6 uova con contenitore.

PL PN T

© Pianetabambini.it

Peso lordo, peso netto, tara

- Completa la tabella.

MERCE	PESO NETTO	TARA	PESO LORDO
Barattolo di miele	475 g	.....	300 g
Cassetta di mandarini	5 kg	1 kg	.....
Barattolo di fagioli	.....	25 g	425 g
Sacchetto di patatine	70 g	8 g	.....
Confezione di caffè	245 g	.....	250 g
Autocarro	.....	1750 kg	7100 kg
Bottiglia di vino	825 g	.....	1375 g
Scatoletta di tonno	80 g	28 g	.....
Scatola di pelati	.....	75 g	575 g

© Pianetabambini.it

Peso lordo, peso netto, tara

- **Risolvi i seguenti problemi sul quaderno. Ricordati che prima di eseguire i calcoli può essere necessario eseguire un'equivalenza affinché le grandezze siano espresse con la stessa unità di misura.**

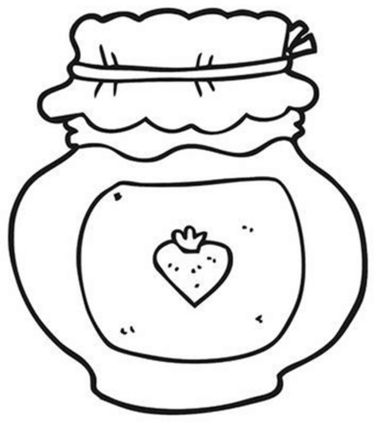

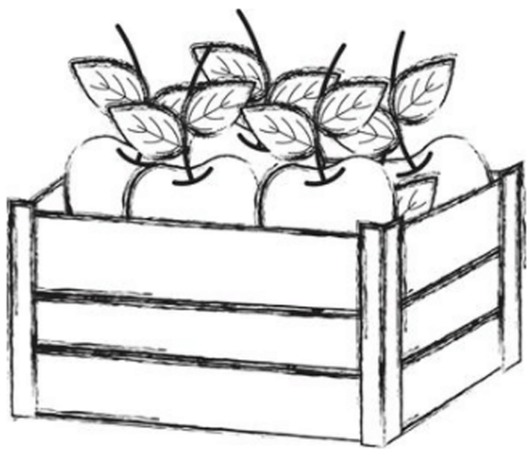

- Sull'etichetta di un vasetto di marmellata c'è scritto: peso netto 150 g. Qual è il peso lordo se il vasetto pesa 50 g?

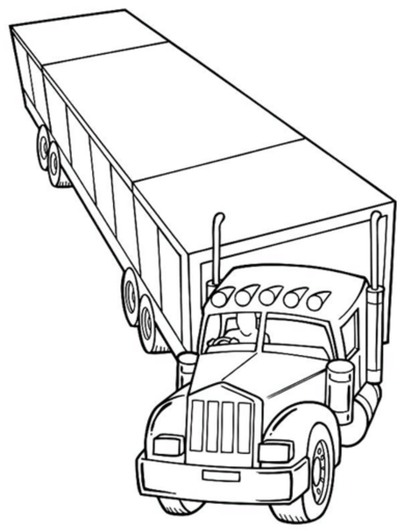

- Una cassetta di mele ha un peso lordo di 5 kg. Se il peso della cassetta vuota è di 500 g, qual è il peso netto?

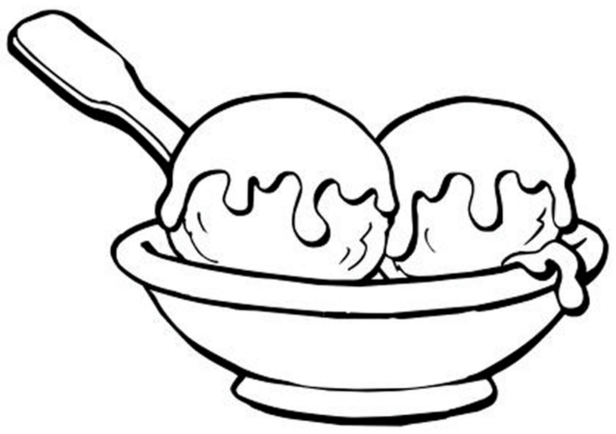

- Un camion a pieno carico pesa 9 Mg. Il peso netto del carico è di 6650 kg. Quanto pesa il camion vuoto?

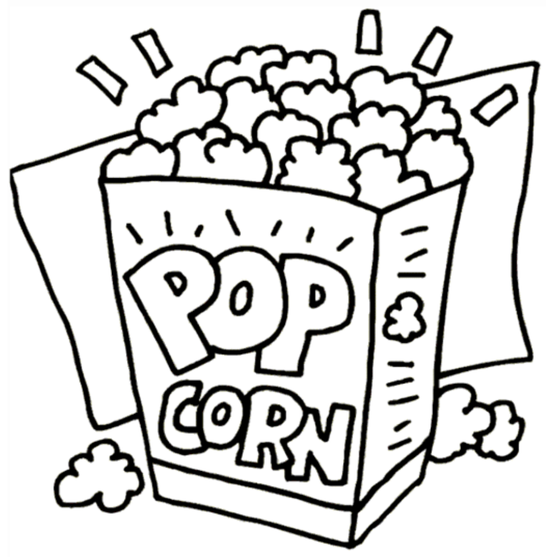

- Una coppetta di gelato al cioccolato ha un peso lordo di 230 g. Se la coppetta vuota pesa 5 g, qual è il peso netto del gelato?

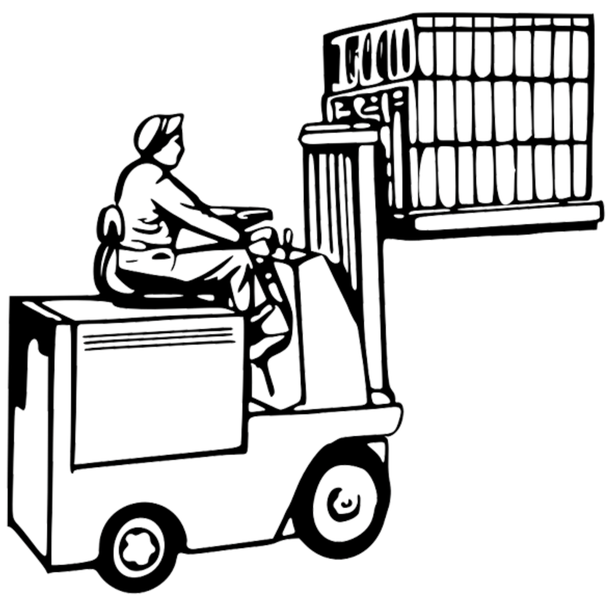

- I pop corn contenuti in una scatola pesano 250 g. Se la scatola piena pesa 258 g, qual è la tara?

- Un carrello elevatore sta spostando un pallet di 2000 kg. Il peso lordo del carrello con il suo carico è di 7 Mg. Qual è il peso del carrello elevatore?

© Pianetabambini.it