PROBLEMI CON L'ADDIZIONE

LEGGI IL TESTO, COMPLETA ED ESEGUI L'OPERAZIONE.

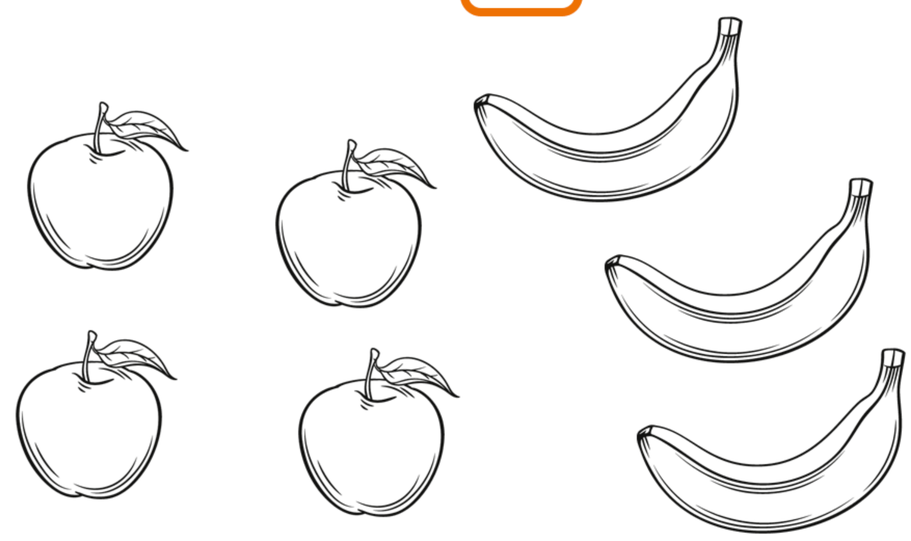

NEL CESTO IN CUCINA CI SONO **4** MELE E **3** BANANE.

LE MELE SONO: ..... LE BANANE SONO: .....

QUANTI SONO TUTTI I FRUTTI?

..... + ... = ...

TUTTI I FRUTTI SONO: .....

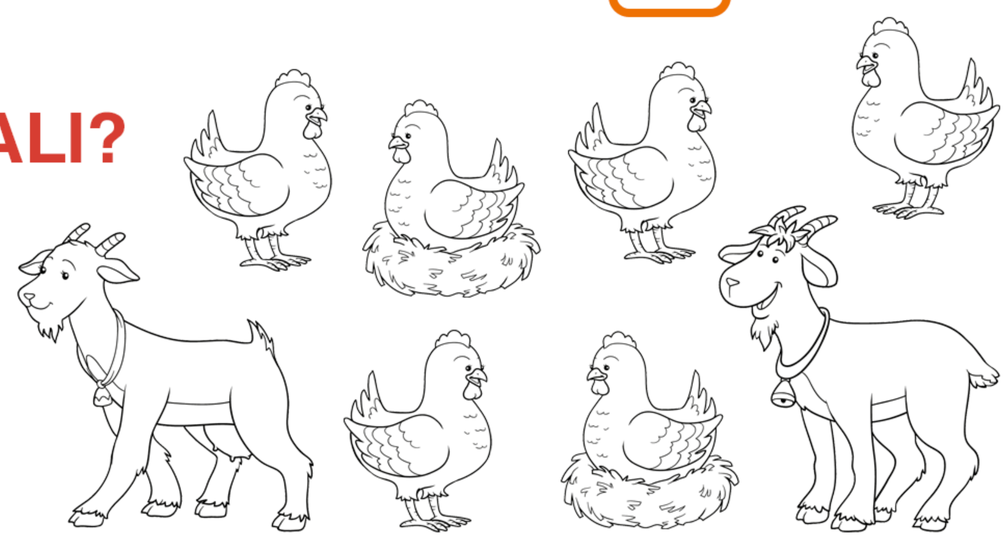

IN UNA FATTORIA CI SONO **6** GALLINE E **2** CAPRE.

LE GALLINE SONO: ..... LE CAPRE SONO: .....

QUANTI SONO TUTTI GLI ANIMALI?

..... + ... = ...

TUTTI GLI ANIMALI SONO: .....

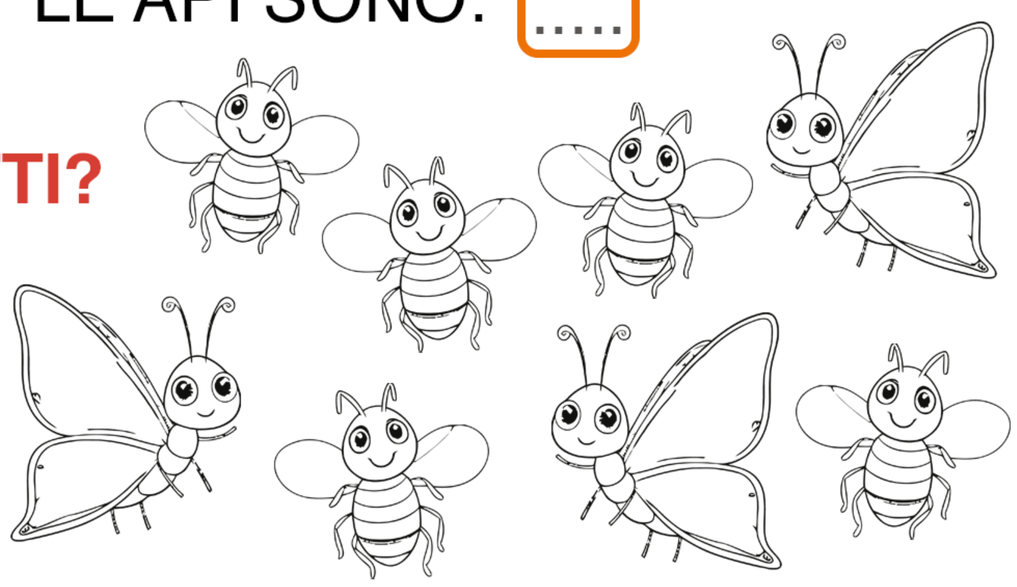

IN UN GIARDINO CI SONO **3** FARFALLE E **5** API.

LE FARFALLE SONO: ..... LE API SONO: .....

QUANTI SONO TUTTI GLI INSETTI?

..... + ... = ...

TUTTI GLI INSETTI SONO: .....

©Pianetabambini.it

PROBLEMI CON L'ADDIZIONE

LEGGI IL TESTO, COMPLETA ED ESEGUI L'OPERAZIONE.

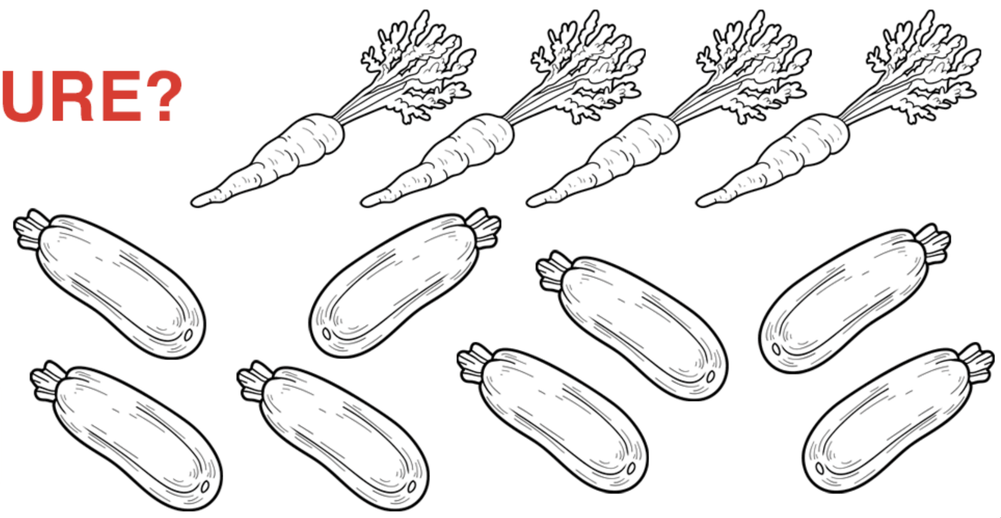

NELL'ORTO, MARTA RACCOGLIE **8** ZUCCHINE E **4** CAROTE.

LE ZUCCHINE SONO: ..... LE CAROTE SONO: .....

QUANTE SONO TUTTE LE VERDURE?

..... + ... = ...

TUTTE LE VERDURE SONO: .....

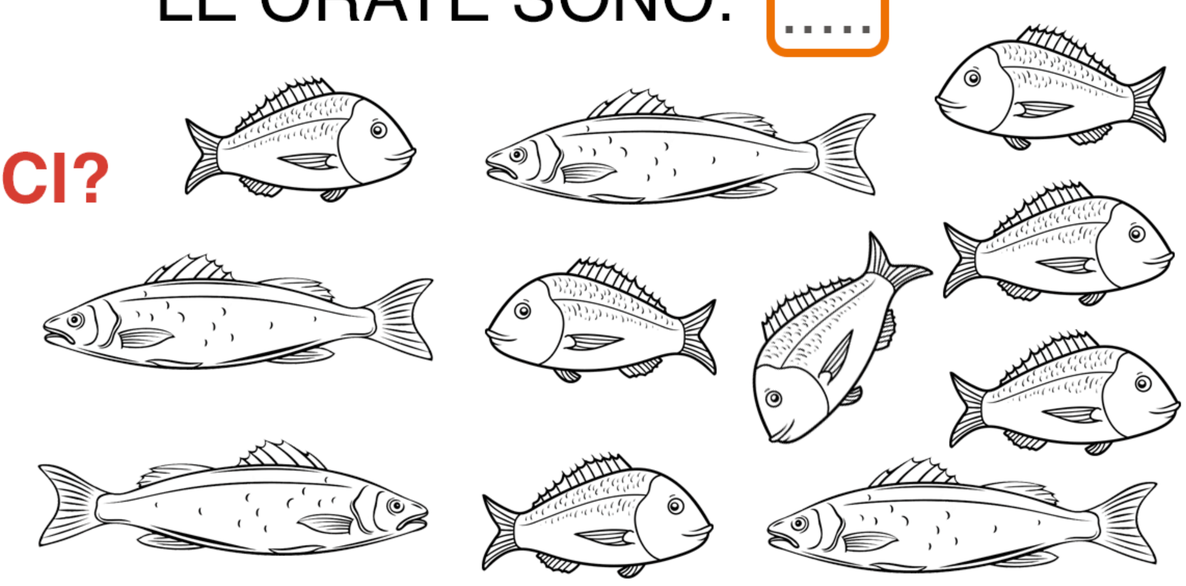

IN UN ACQUARIO MARINO CI SONO **4** SPIGOLE E **7** ORATE.

LE SPIGOLE SONO: ..... LE ORATE SONO: .....

QUANTI SONO TUTTI I PESCI?

..... + ... = ...

TUTTI I PESCI SONO: .....

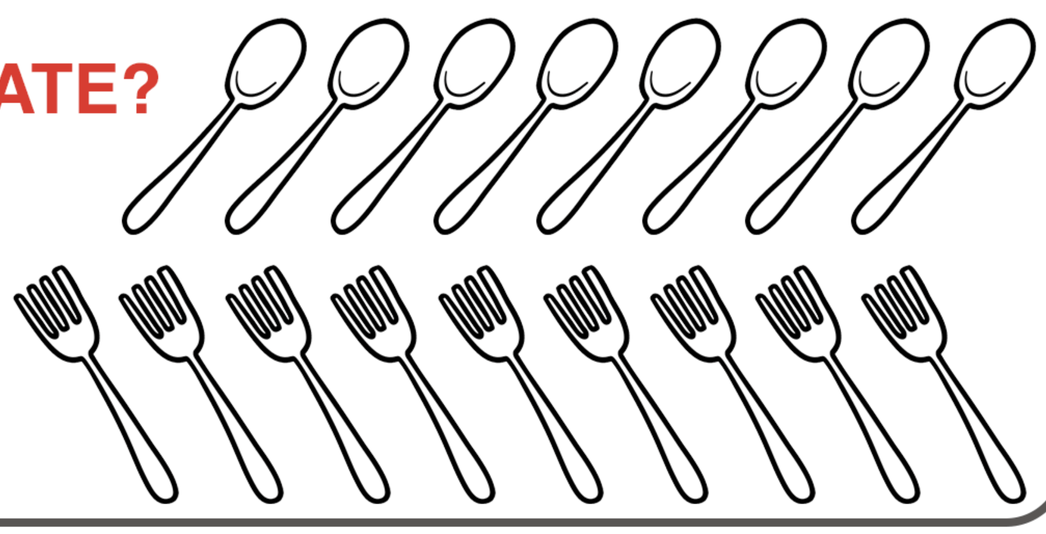

IN UN CASSETTO CI SONO **8** CUCCHIAI E **9** FORCHETTE.

I CUCCHIAI SONO: ..... LE FORCHETTE SONO: .....

QUANTE SONO TUTTE LE POSATE?

..... + ... = ...

TUTTE LE POSATE SONO: .....

©Pianetabambini.it

PROBLEMI CON L'ADDIZIONE

LEGGI IL TESTO, COMPLETA ED ESEGUI L'OPERAZIONE.

SU UNA SPIAGGIA CI SONO **6** SECCHIELLI E **7** PALETTE.

I SECCHIELLI SONO: ..... LE PALETTE SONO: .....

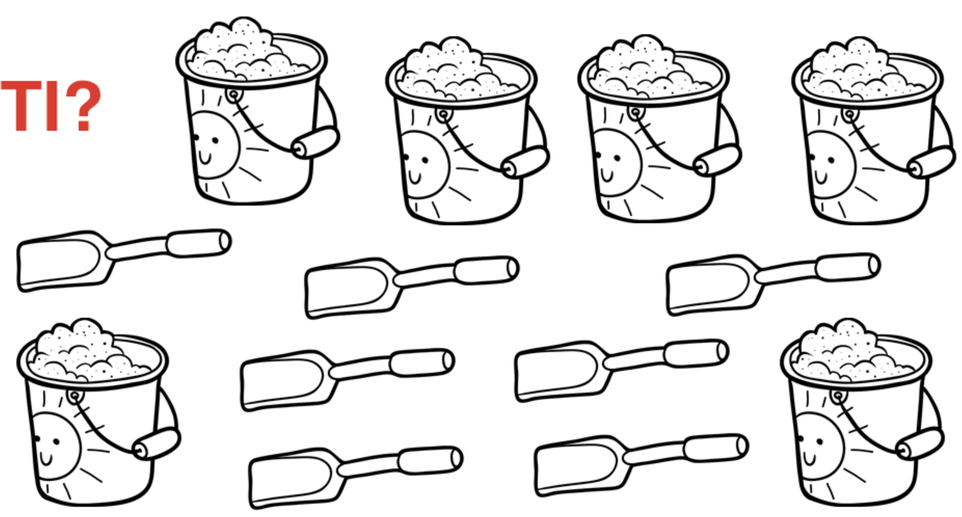

QUANTI SONO TUTTI GLI OGGETTI?

..... + ... = ...

TUTTI GLI OGGETTI SONO: .....

IN UNA AIUOLA CI SONO **11** MARGHERITE E **5** ROSE.

LE MARGHERITE SONO: ..... LE ROSE SONO: .....

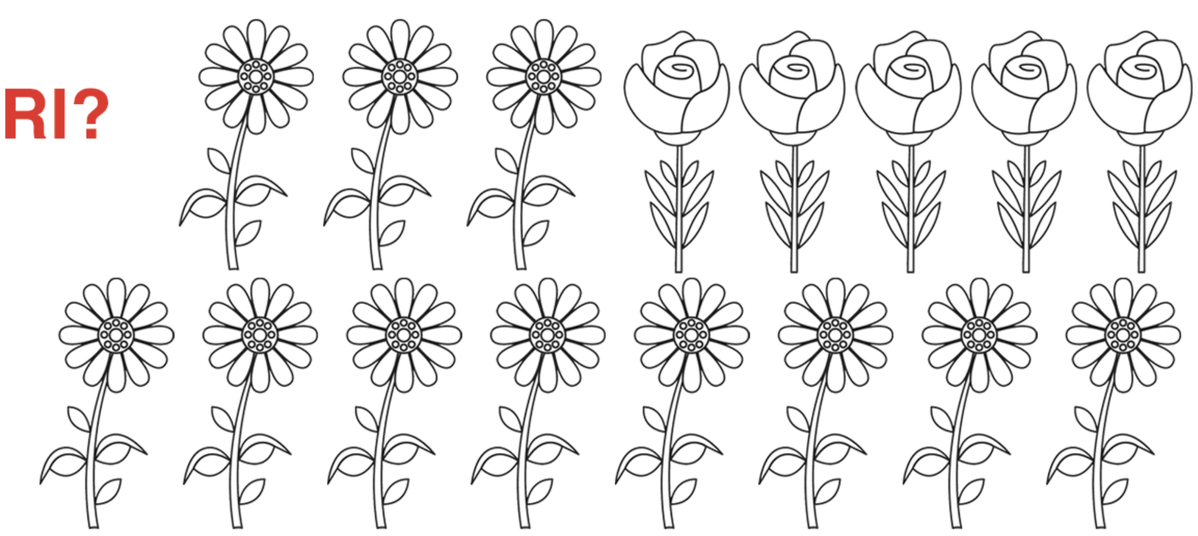

QUANTI SONO TUTTI I FIORI?

..... + ... = ...

TUTTI I FIORI SONO: .....

IN UNO STAGNO VIVONO **4** CIGNI E **14** RANE.

I CIGNI SONO: ..... LE RANE SONO: .....

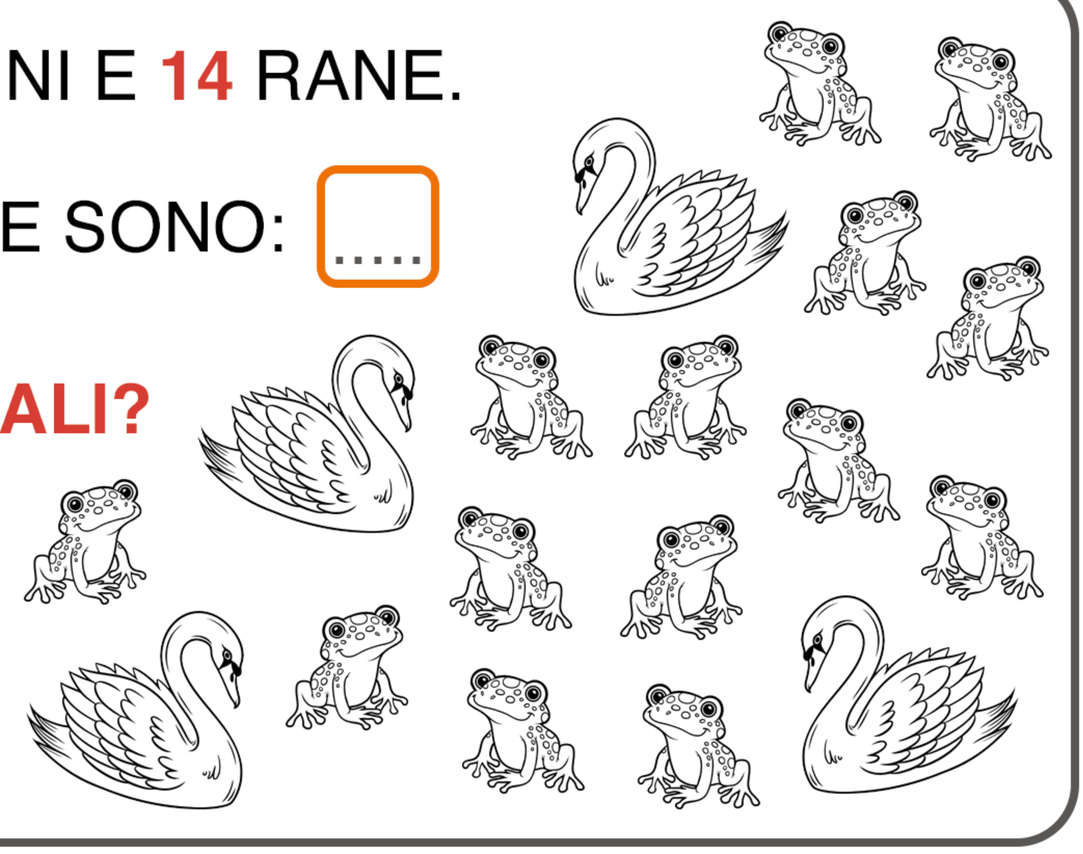

QUANTI SONO TUTTI GLI ANIMALI?

..... + ... = ...

TUTTI GLI ANIMALI SONO: .....

©Pianetabambini.it