Certo, possibile, impossibile

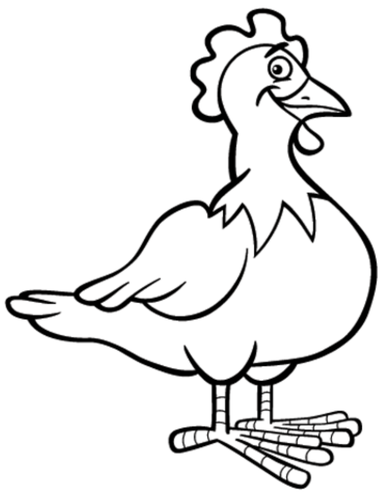

- **Completa indicando con X la risposta giusta.**

- La gallina ha quattro zampe.

☐ È certo

☐ È possibile

☐ È impossibile

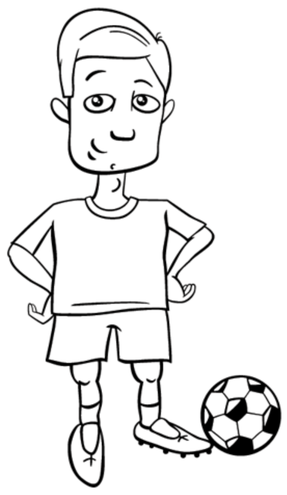

- Nella prossima partita Mirco farà due gol.

☐ È certo

☐ È possibile

☐ È impossibile

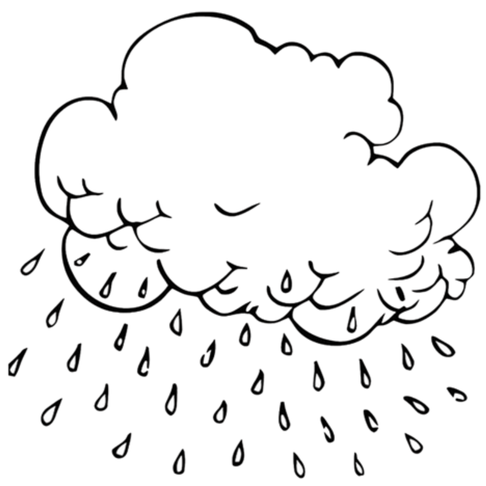

- Oggi piove ma domenica ci sarà il sole.

☐ È certo

☐ È possibile

☐ È impossibile

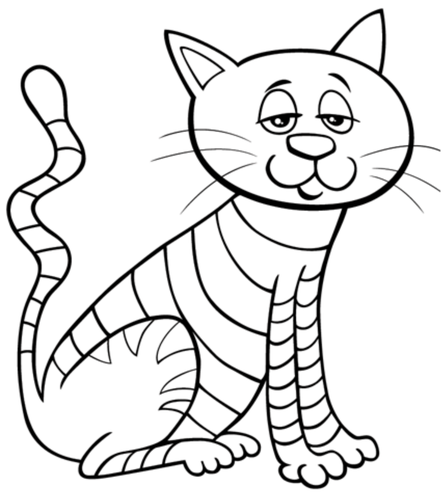

- Il gatto è un mammifero.

☐ È certo

☐ È possibile

☐ È impossibile

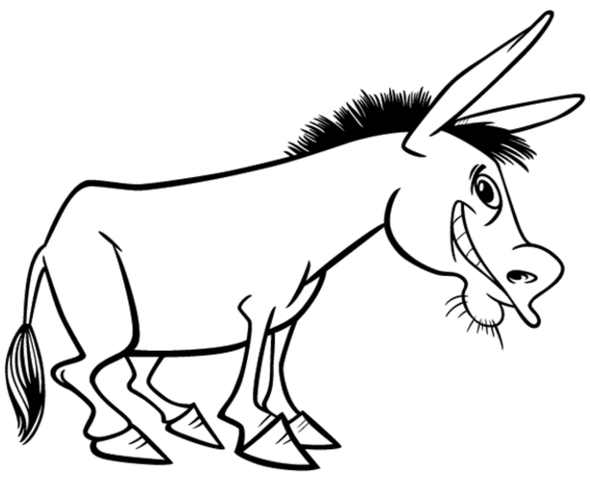

- L'asino può volare.

☐ È certo

☐ È possibile

☐ È impossibile

© Pianetabambini.it

Certo, possibile, impossibile

- **Completa indicando con X la risposta giusta.**

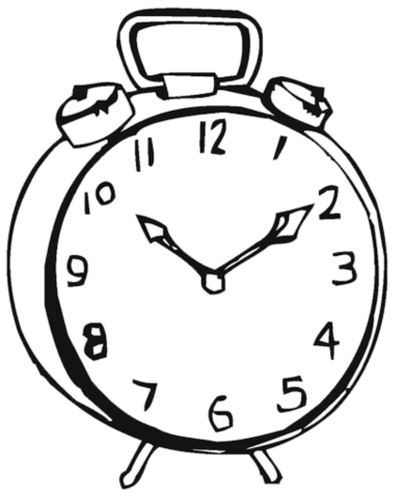

- L'orologio segna le 22:10.

☐ È certo

☐ È possibile

☐ È impossibile

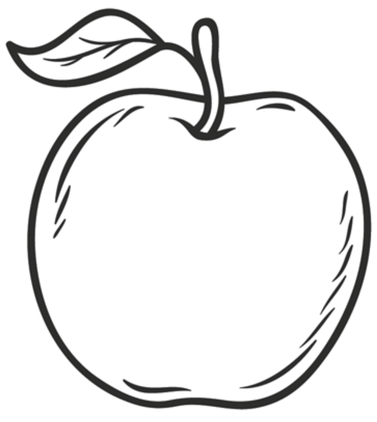

- La mela è un frutto.

☐ È certo

☐ È possibile

☐ È impossibile

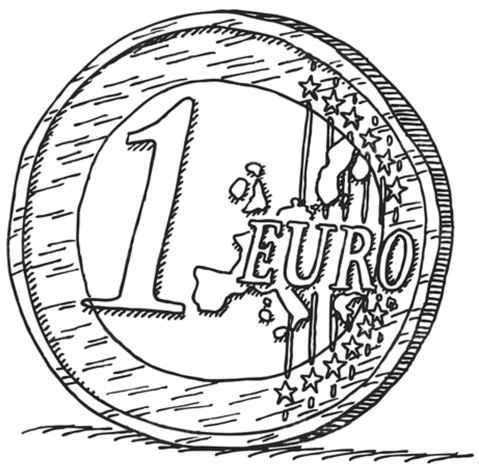

- Dal lancio della moneta uscirà testa.

☐ È certo

☐ È possibile

☐ È impossibile

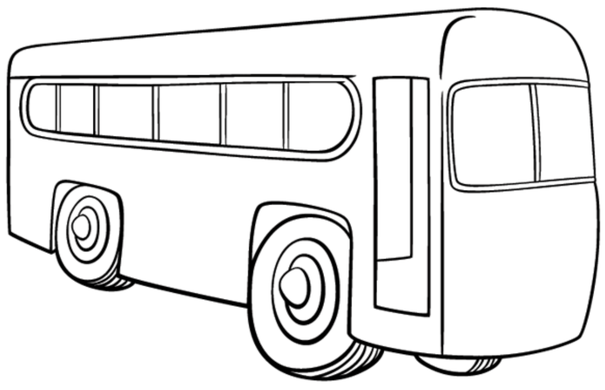

- Il nostro scuolabus viaggerà nello spazio.

☐ È certo

☐ È possibile

☐ È impossibile

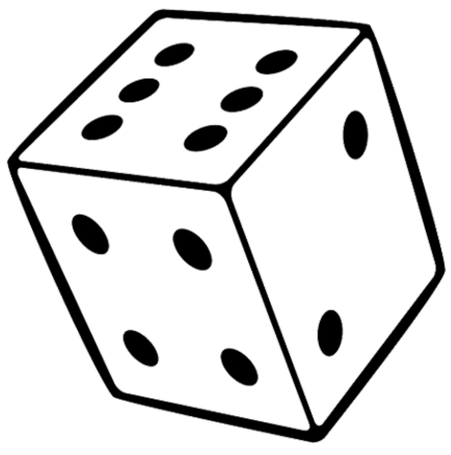

- Dal lancio del dado uscirà sei.

☐ È certo

☐ È possibile

☐ È impossibile

©Pianetabambini.it

Certo, possibile, impossibile

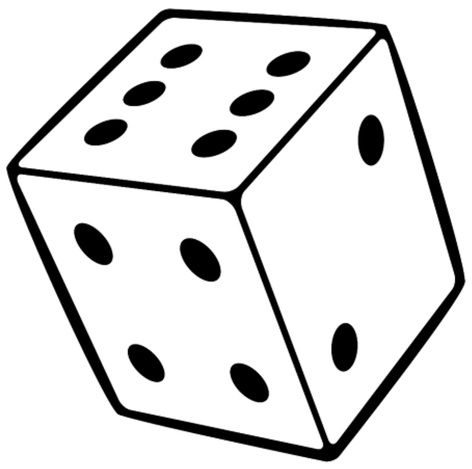

- Lanciando un dado che numero uscirà? Indica con una X se ciò che dicono le frasi è certo (C), possibile (P) o impossibile (I).

- Uscirà un numero pari.	C	P	I
- Uscirà un numero maggiore di 6.	C	P	I
- Uscirà il numero 2.	C	P	I
- Uscirà un numero minore di 7.	C	P	I
- Uscirà un numero dispari.	C	P	I
- Uscirà un numero maggiore di 0.	C	P	I
- Uscirà il numero 8.	C	P	I
- Uscirà un multiplo di 2.	C	P	I

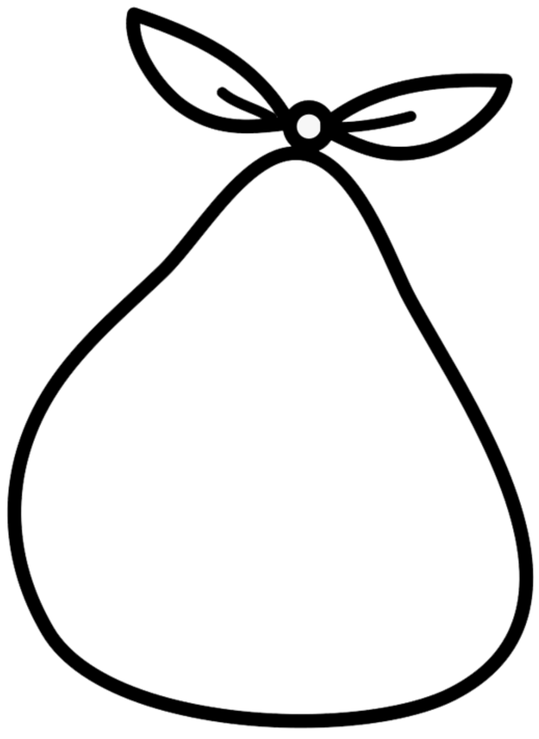

- **Leggi le indicazioni e disegna il contenuto del sacchetto in modo che le frasi siano vere.**

- È certo che pescherai una pallina.
- È possibile che pescherai una pallina rossa.
- È possibile che pescherai una pallina blu.
- È impossibile che pescherai una pallina gialla.