L'indagine statistica

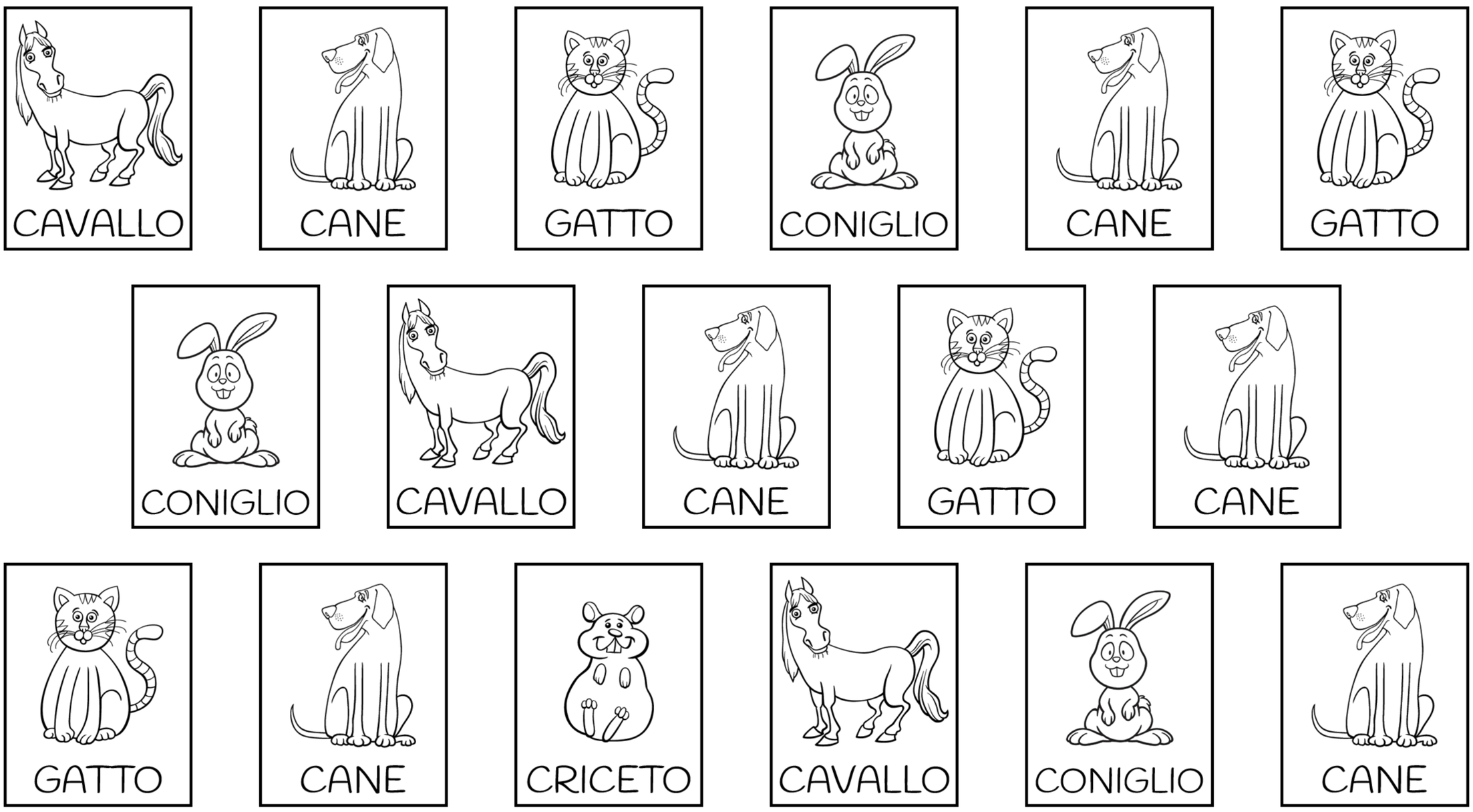

- La maestra ha chiesto ad ogni bambino della prima A di disegnare su un foglio il suo animale preferito. Osserva i disegni e colora un mattoncino per ogni risposta. Poi rispondi alle domande.

CANE						
CAVALLO						
CONIGLIO						
GATTO						
CRICETO						

- Quale animale ha avuto più preferenze?

. . . . . .

- Quale animale ha avuto meno preferenze?

. . . . . .

- Quali animali hanno avuto lo stesso numero di preferenze?

. . . . . .

- Quanti bambini hanno partecipato all'indagine?

. . . . . .

© Pianetabambini.it

L'indagine statistica

- La maestra ha chiesto ad ogni bambino della seconda B quale sia il suo colore preferito. Ogni bambino ha espresso una sola preferenza. Nell'ideogramma ogni faccina disegnata indica la preferenza di un bambino. Riporta i dati nell'istogramma colorando un rettangolino per ogni preferenza e poi rispondi alle domande.

Ideogramma

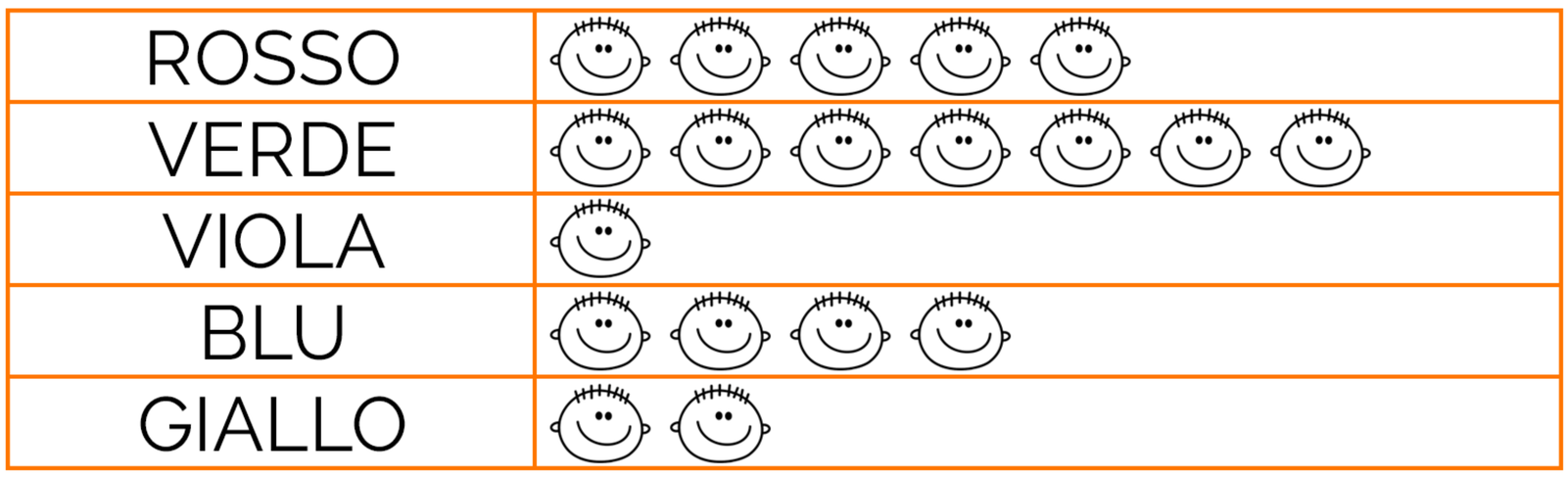

Istogramma

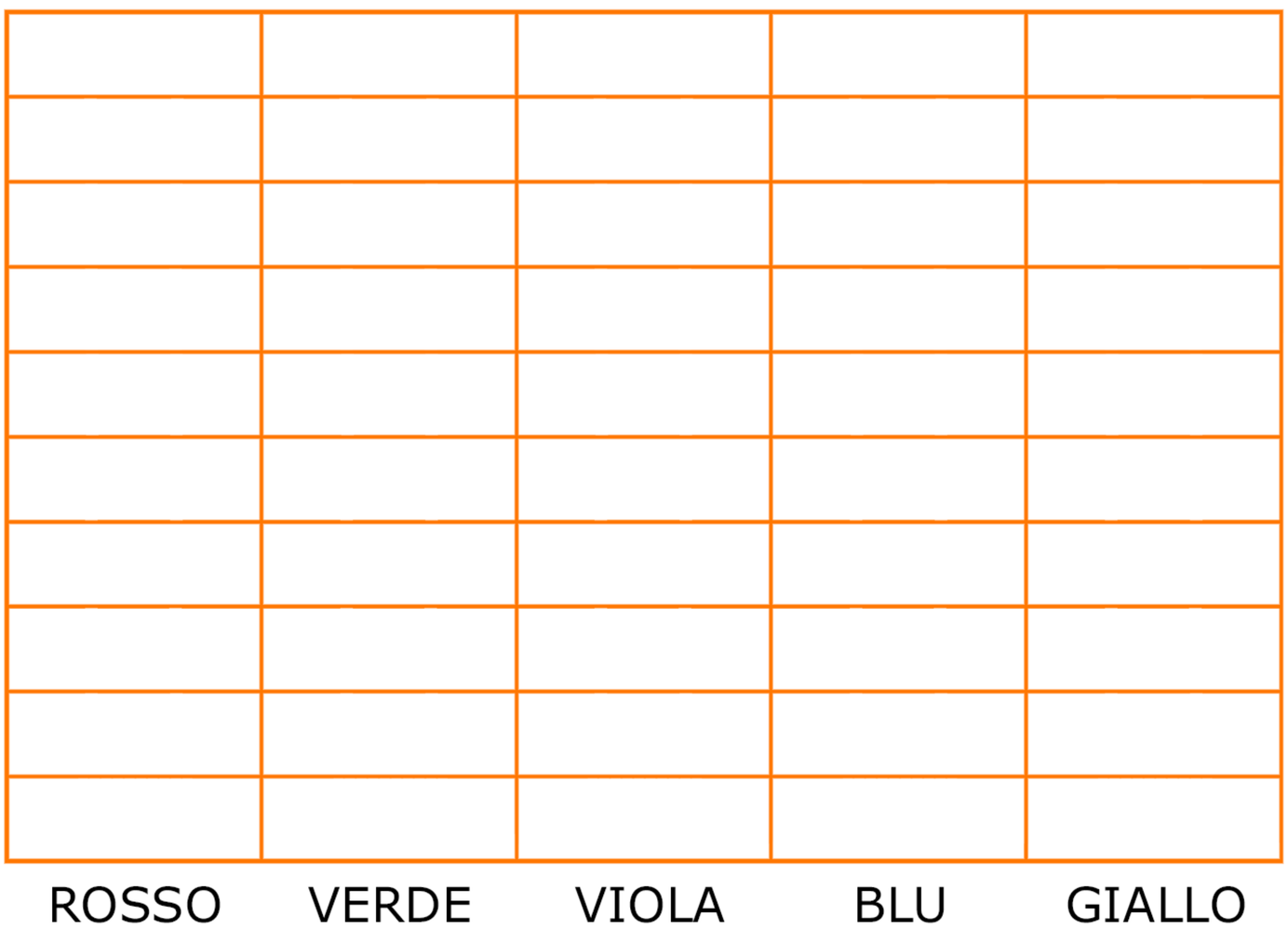

- Quale colore ha avuto più preferenze?

. . . . . .

- Quale colore ha avuto meno preferenze?

. . . . . .

- Quanti bambini hanno partecipato all'indagine?

. . . . . .

© Pianetabambini.it