Schede didattiche con i regoli

- Colora con i colori dei regoli e scrivi il numero corrispondente.

1 →

... →

... →

... →

... →

... →

... →

... →

... →

© Pianetabambini.it

Schede didattiche con i regoli

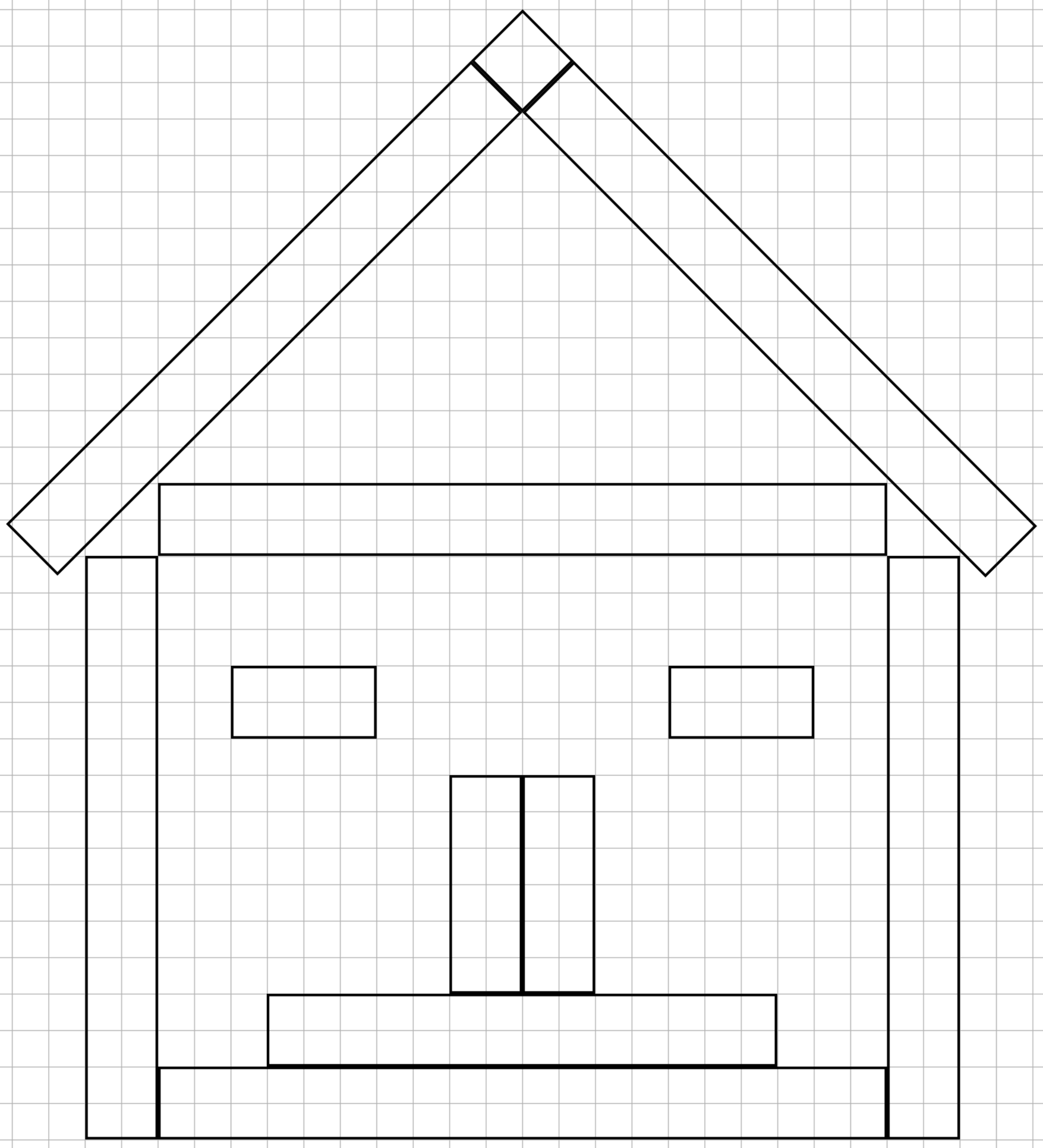

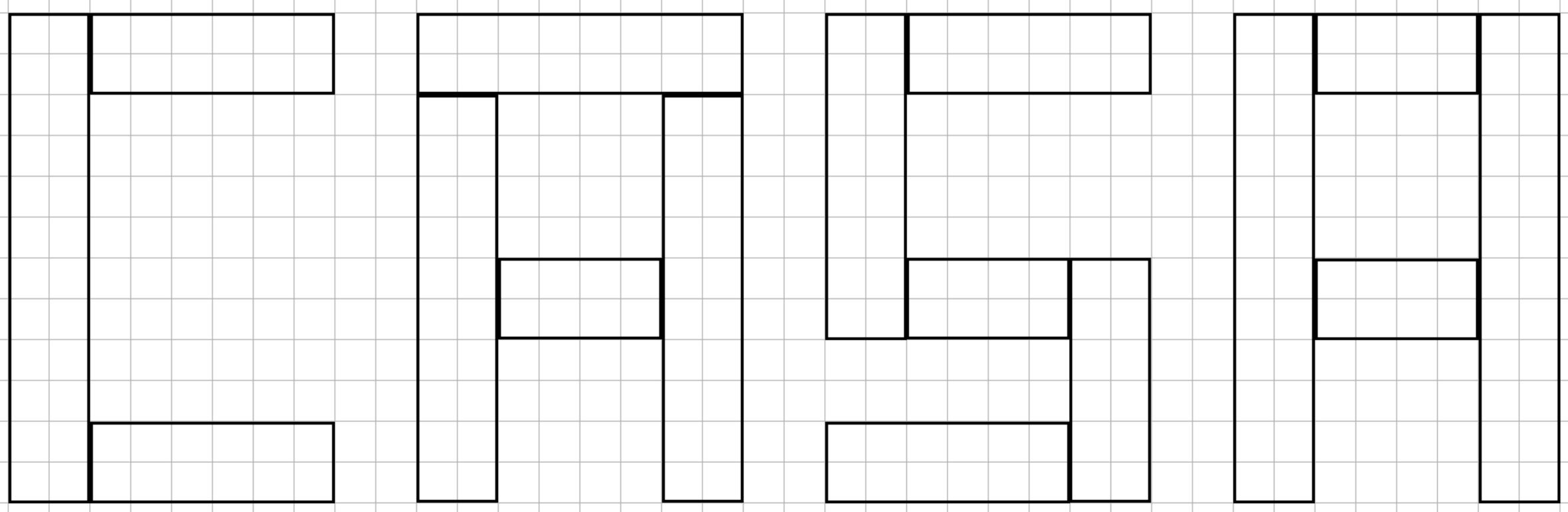

- Colora con i colori dei regoli. Per non sbagliare posa sulla regione da colorare il regolo che la ricopre esattamente.

© Pianetabambini.it

Schede didattiche con i regoli

- Disegna il regolo che corrisponde al numero indicato come mostrato nel primo esempio.

4 →

7 →

3 →

6 →

9 →

2 →

5 →

10 →

1 →

8 →

© Pianetabambini.it

Schede didattiche con i regoli

- Trova il regolo mancante, coloralo e completa l'addizione.

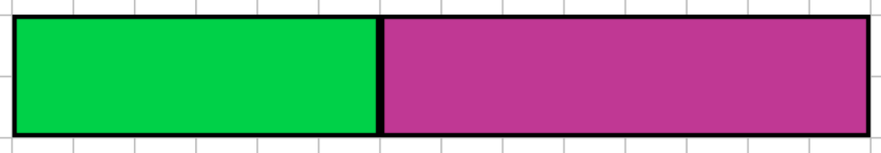

→ 3 + 4 = 7

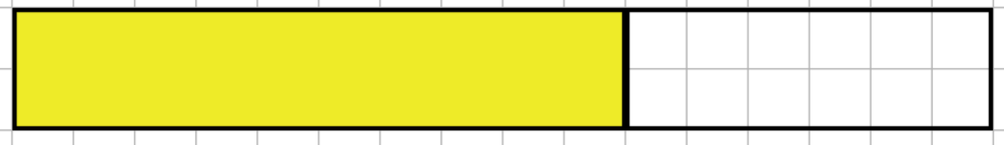

→ 5 + ... =

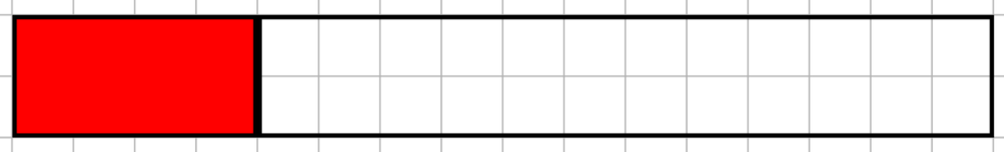

→ 2 + ... =

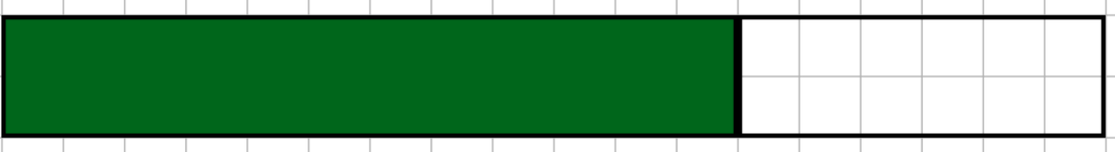

→ 6 + ... =

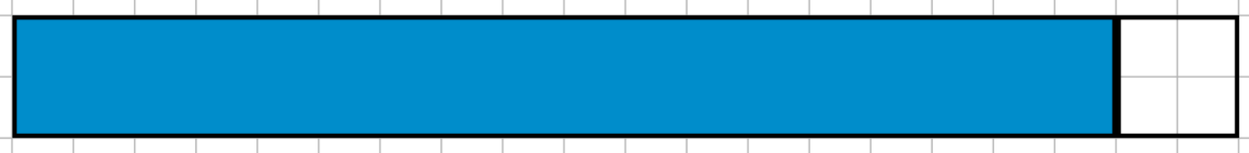

→ 9 + ... =

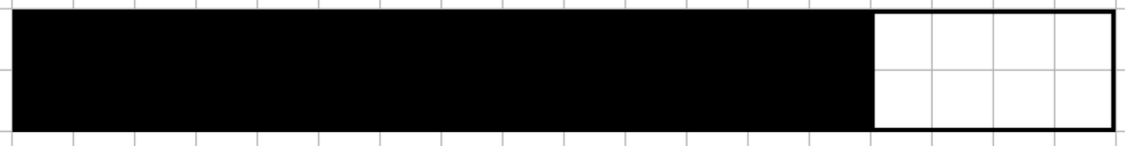

→ 7 + ... =

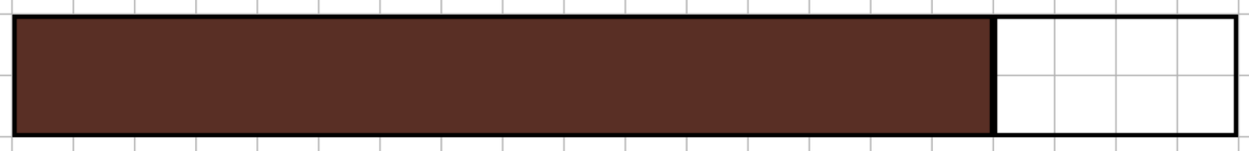

→ 8 + ... =

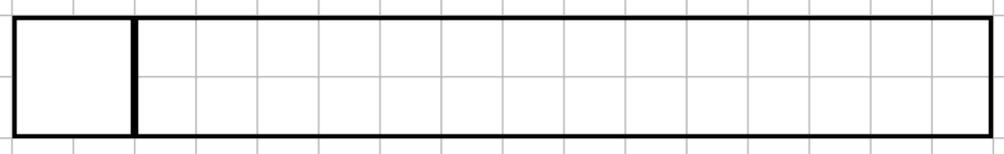

→ 1 + ... =

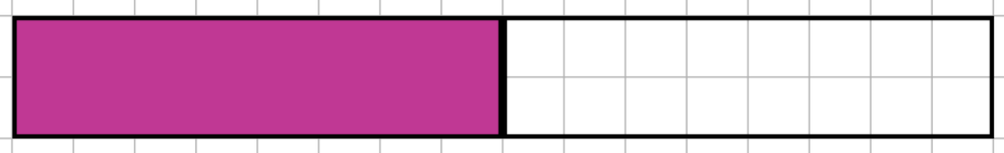

→ 4 + ... =

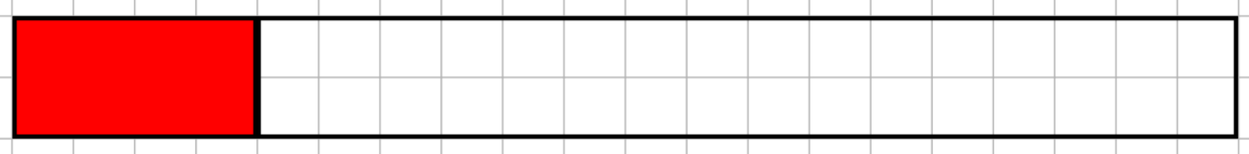

→ 2 + ... =

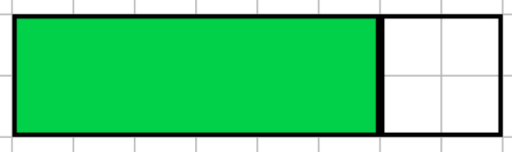

→ 3 + ... =

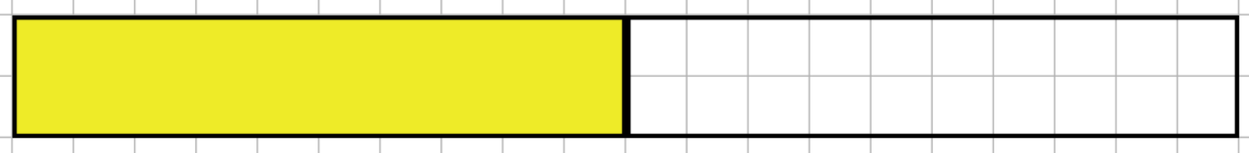

→ 5 + ... =

© Pianetabambini.it

Schede didattiche con i regoli

- Disegna e colora i regoli dell'addizione ed inserisci il risultato.

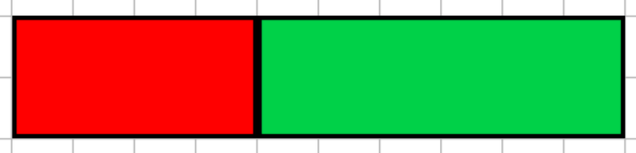

2 + 3 = 5 →

1 + 4 = →

6 + 2 = →

4 + 4 = →

6 + 3 = →

2 + 5 = →

7 + 1 = →

3 + 7 = →

9 + 1 = →

2 + 8 = →

6 + 4 = →

5 + 3 = →

© Pianetabambini.it

Schede didattiche con i regoli

- Osserva i regoli, colorali e scrivi l'addizione rappresentata.

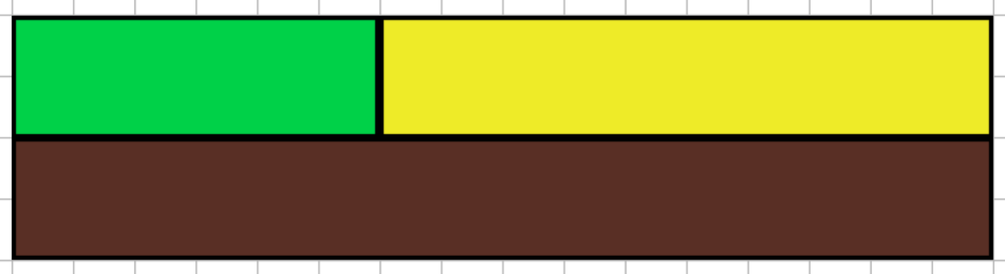

→ 3 + 5 = 8

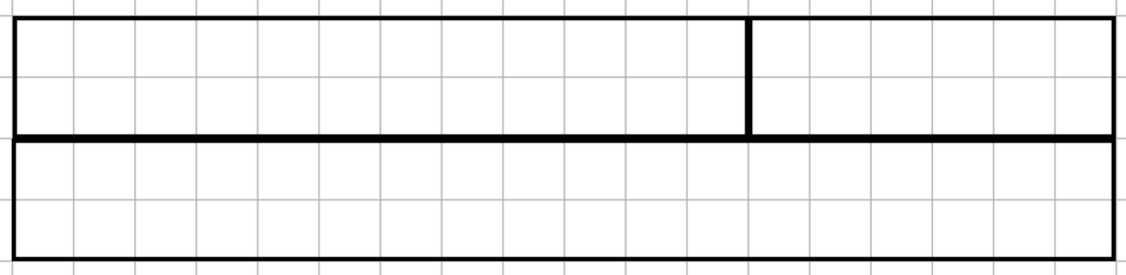

→

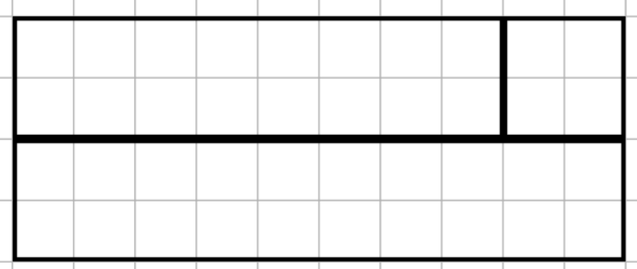

→

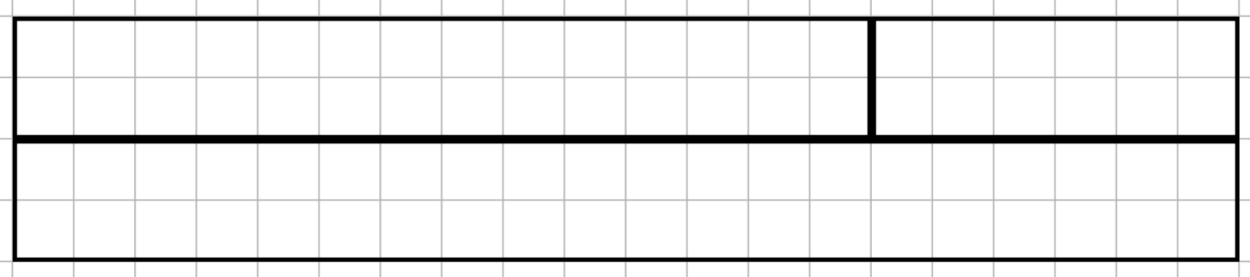

→

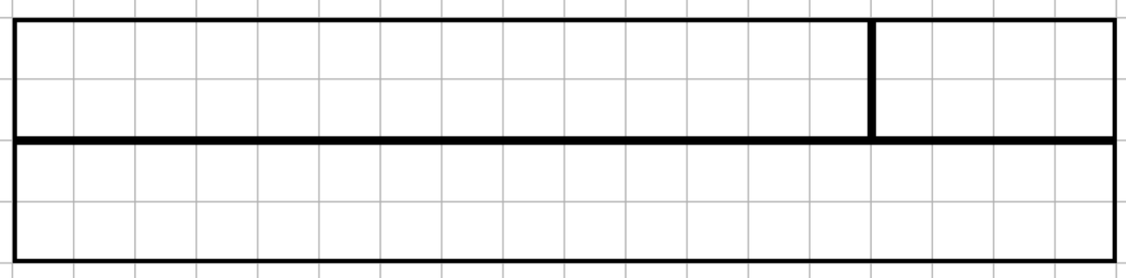

→

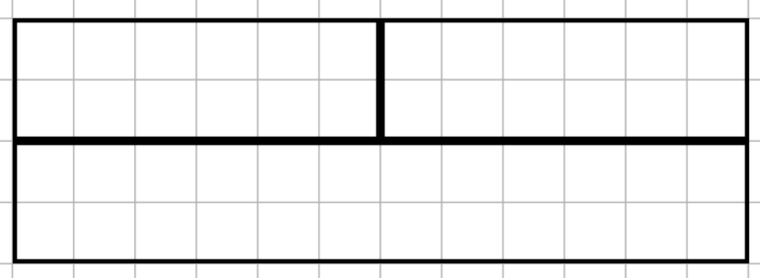

→

© Pianetabambini.it