SOTTRAZIONI CON I REGOLI

- OSSERVA I REGOLI, COLORALI ED ESEGUI LA SOTTRAZIONE.

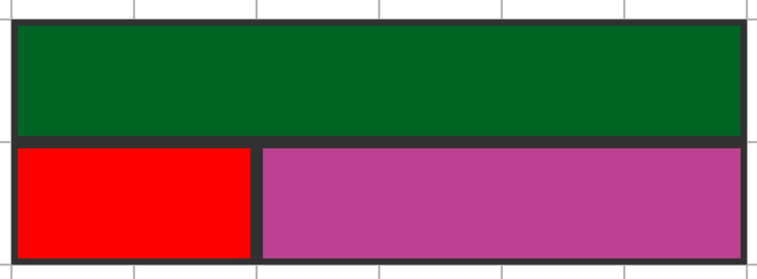

6 – 2 = 4

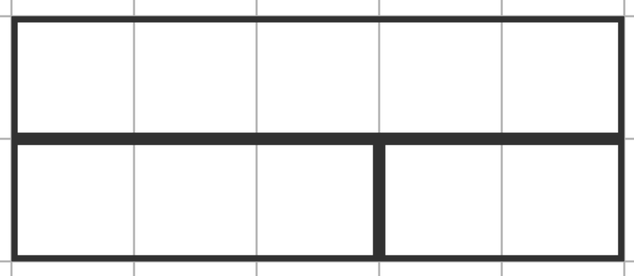

5 – 3 = ...

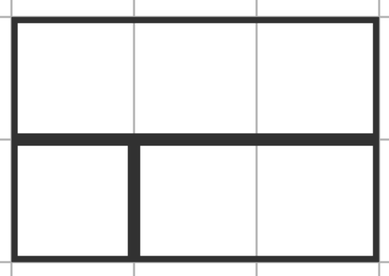

3 – 1 = ...

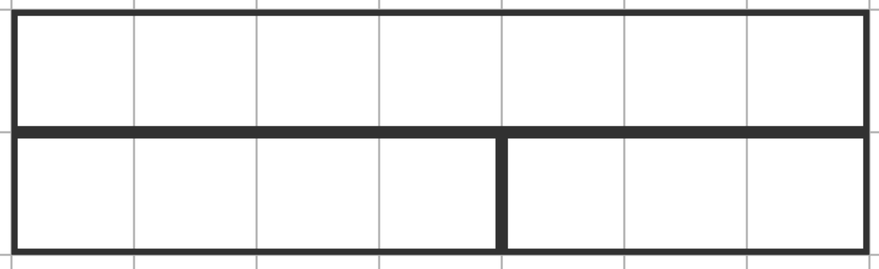

7 – 4 = ...

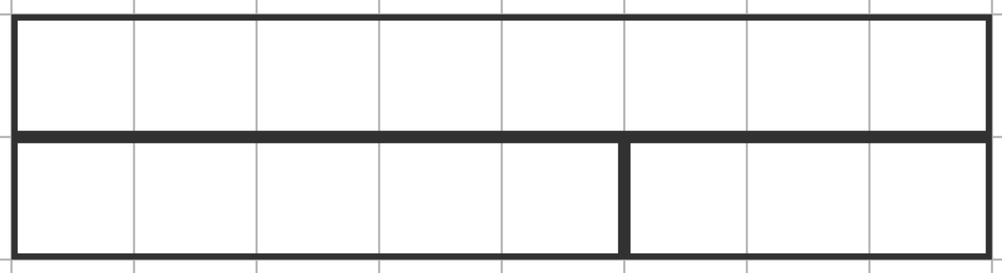

8 – 5 = ...

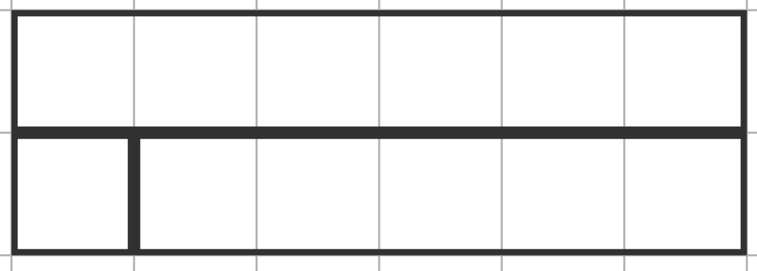

6 – 1 = ...

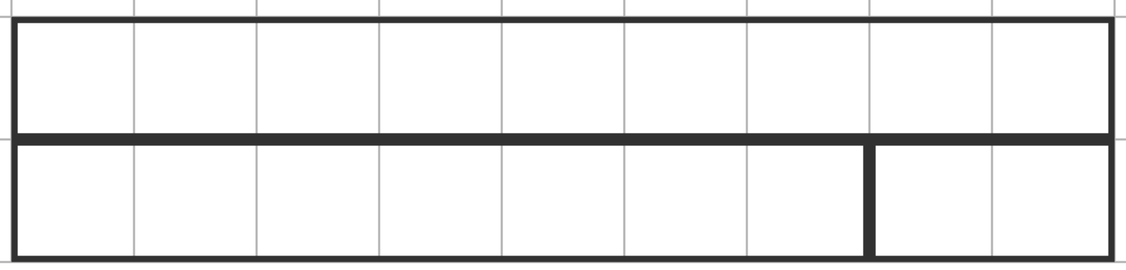

9 – 7 = ...

©Pianetabambini.it

SOTTRAZIONI CON I REGOLI

OSSERVA I REGOLI, COLORALI E SCRIVI LA SOTTRAZIONE.

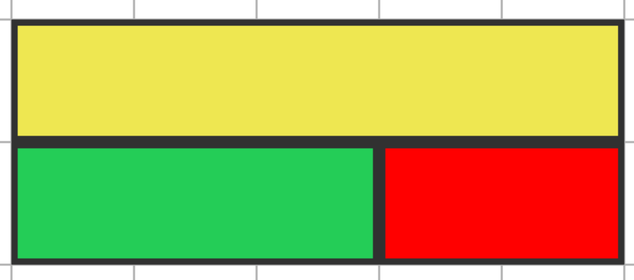

5 – 3 = 2

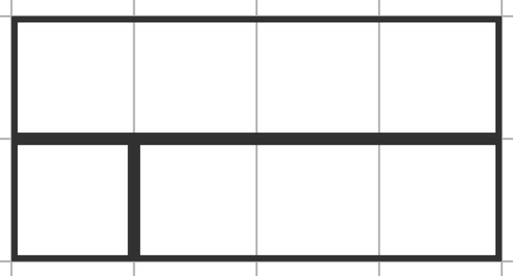

..... – ..... = ...

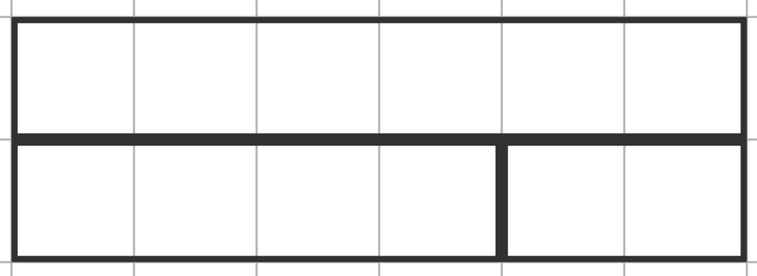

..... – ..... = ...

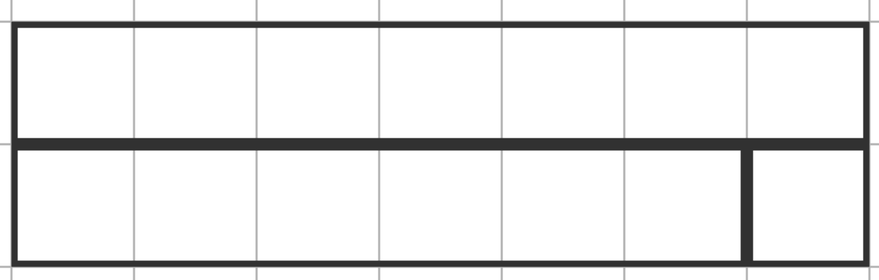

..... – ..... = ...

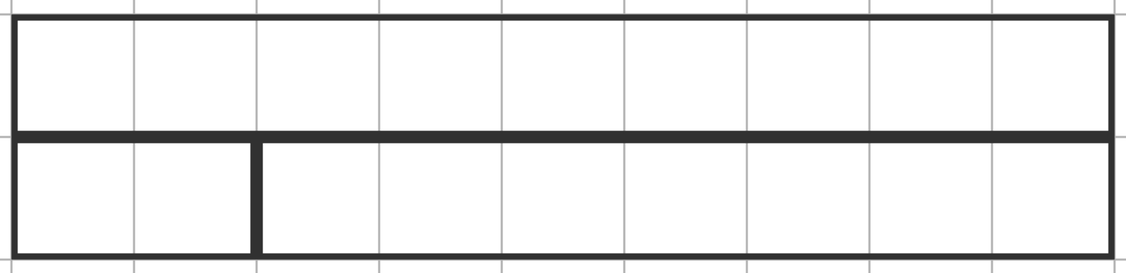

..... – ..... = ...

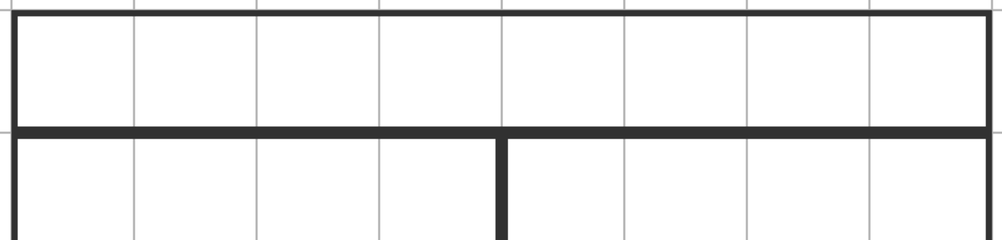

..... – ..... = ...

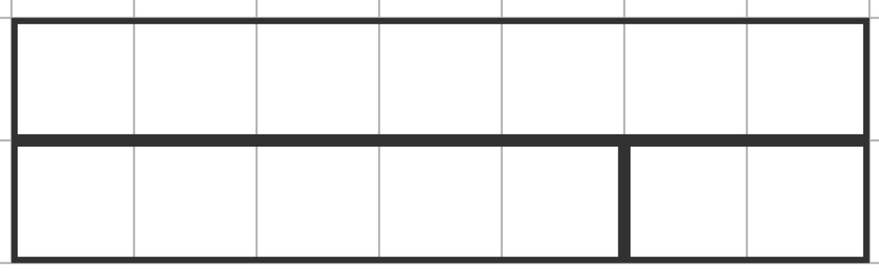

..... – ..... = ...

©Pianetabambini.it

SOTTRAZIONI CON I REGOLI

DISEGNA LE SOTTRAZIONI CON I REGOLI E SCRIVI IL RISULTATO.

7 – 3 = 4 →

5 – 1 = ... →

8 – 2 = ... →

4 – 2 = ... →

8 – 7 = ... →

6 – 3 = ... →

9 – 5 = ... →

©Pianetabambini.it