La lunghezza

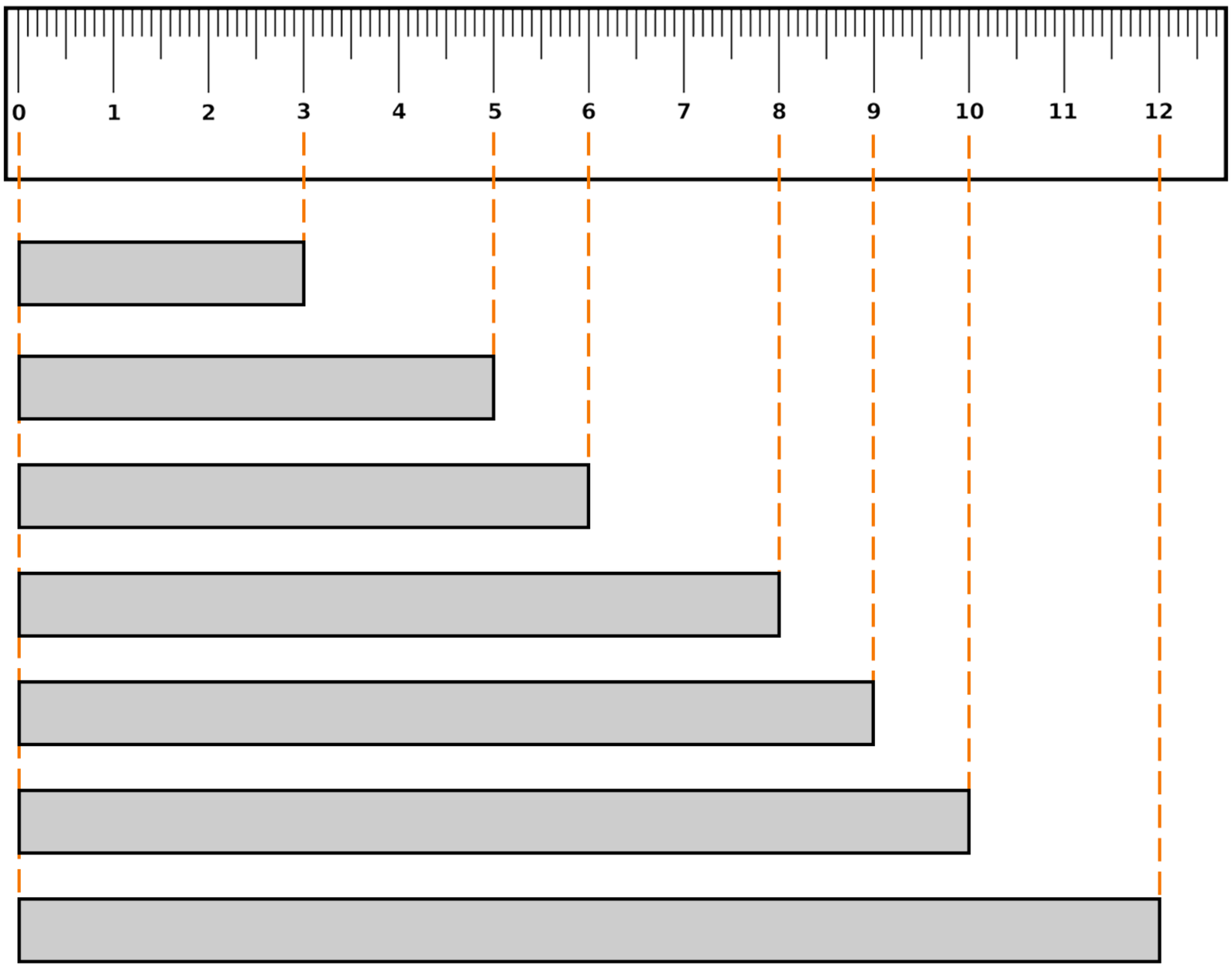

- Scrivi a quanti centimetri e a quanti millimetri corrisponde la lunghezza di ogni striscia.

cm	mm
3	30
.....	.....
.....	.....
.....	.....
.....	.....
.....	.....
.....	.....

- In ogni riquadro disegna con il righello le linee del colore e della lunghezza indicata.

- Una linea rossa di 4 cm
- Una linea verde di 6 cm
- Una linea blu di 3 cm
- Una linea nera di 7 cm
- Una linea gialla di 9 cm

© Pianetabambini.it

La massa

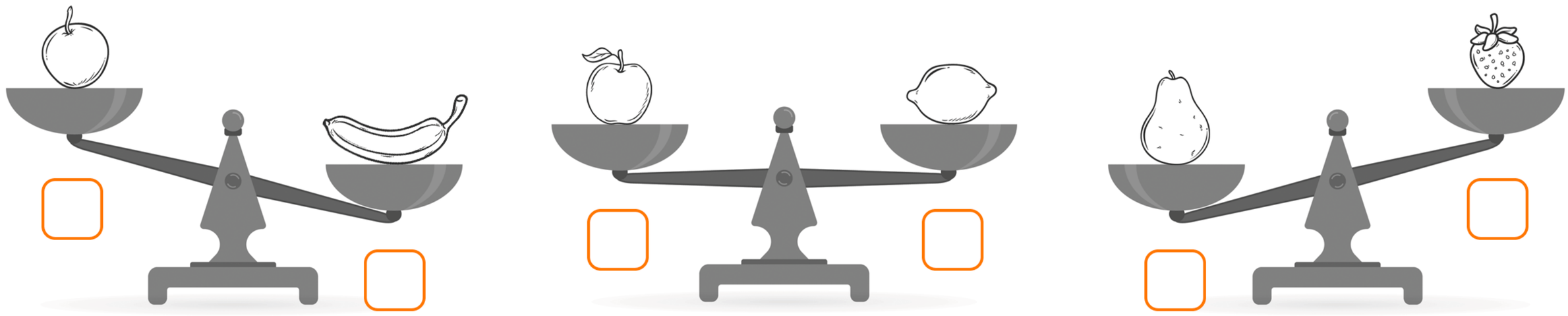

- Osserva i piatti della bilancia e scrivi il segno + sotto l'oggetto che pesa di più, il segno – sotto l'oggetto che pesa di meno e il segno = sotto gli oggetti dello stesso peso.

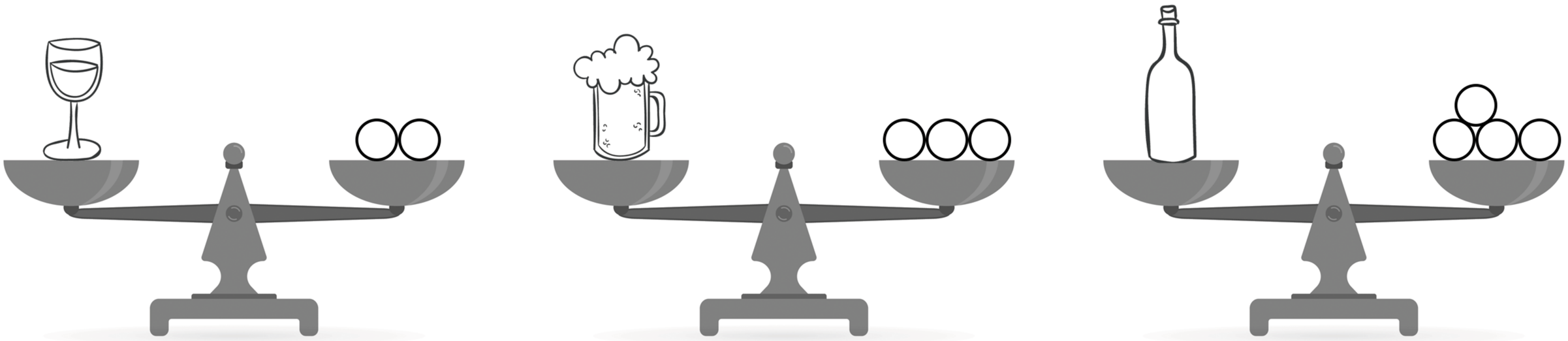

- Per conoscere il peso dei seguenti oggetti usiamo delle palline come unità di misura. Scrivi il peso degli oggetti contando quante palline ci vogliono per raggiungere lo stesso peso.

..... palline ..... palline ..... palline

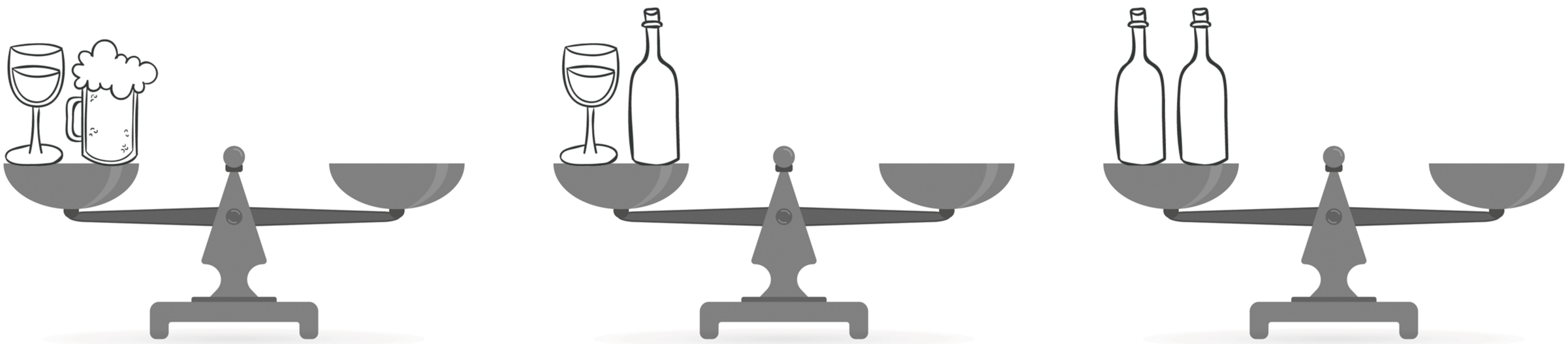

- **Ora disegna tu le palline che indicano il peso di questi oggetti in base a ciò che hai visto nell'esercizio precedente.**

© Pianetabambini.it

La capacità

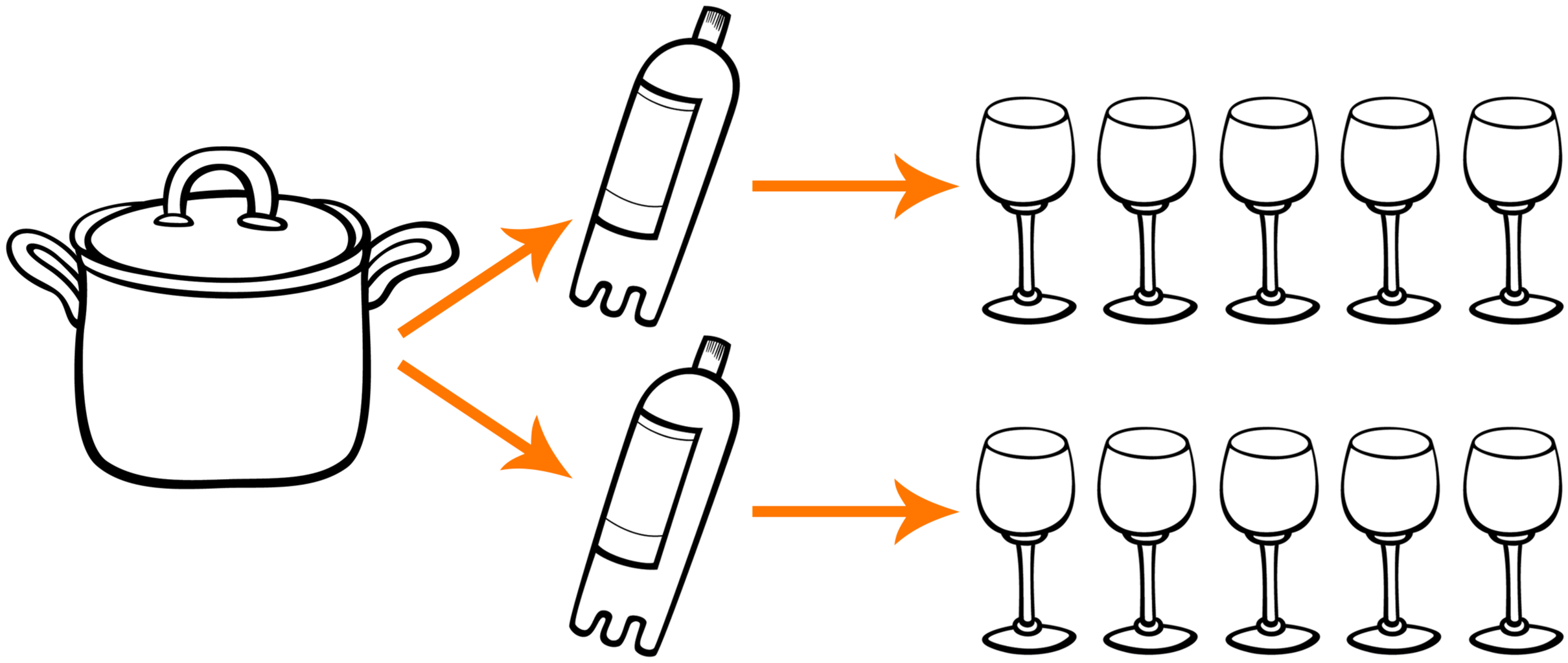

- **Rispondi alle domande.**

Ogni pentola contiene quanto 2 bottiglie ed ogni bottiglia contiene quanto 5 bicchieri.

- Quanti bicchieri occorrono per riempire 1 pentola?

. . . . . .

- Quante bottiglie occorrono per riempire 2 pentole?

. . . . . .

- Quanti bicchieri occorrono per riempire 2 bottiglie?

. . . . . .

- Quanti bicchieri occorrono per riempire 1 pentola e 1 bottiglia?

. . . . . .

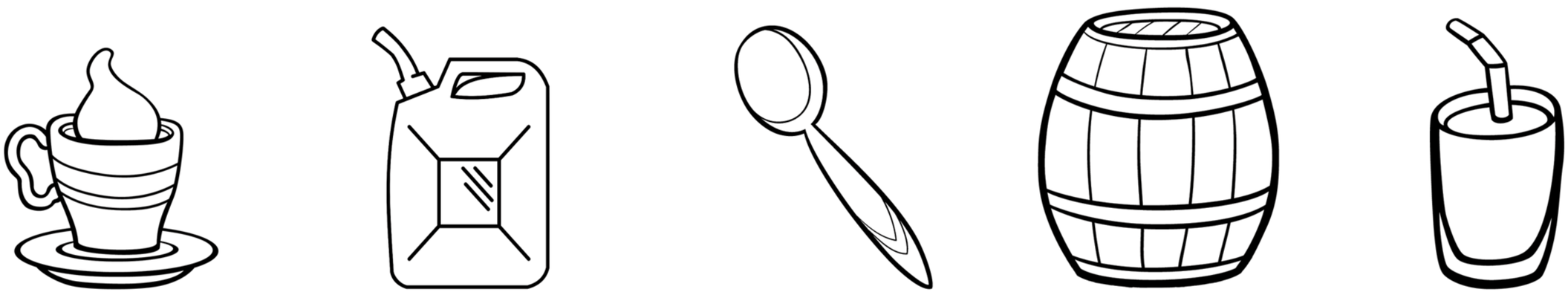

- **Segna con una X solo i recipienti che contengono più di un litro.**

© Pianetabambini.it