LA DURATA DEL SUONO

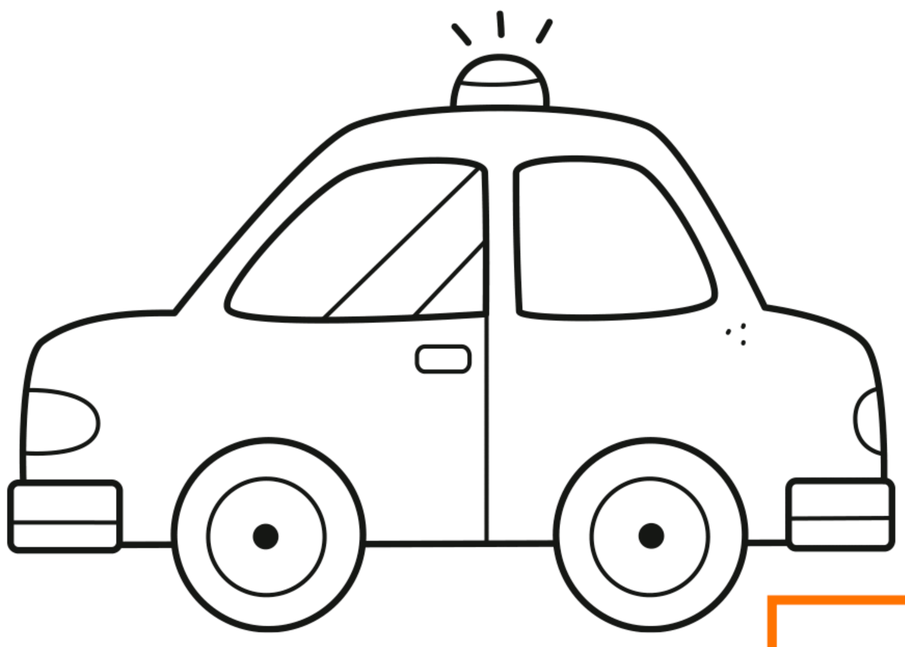

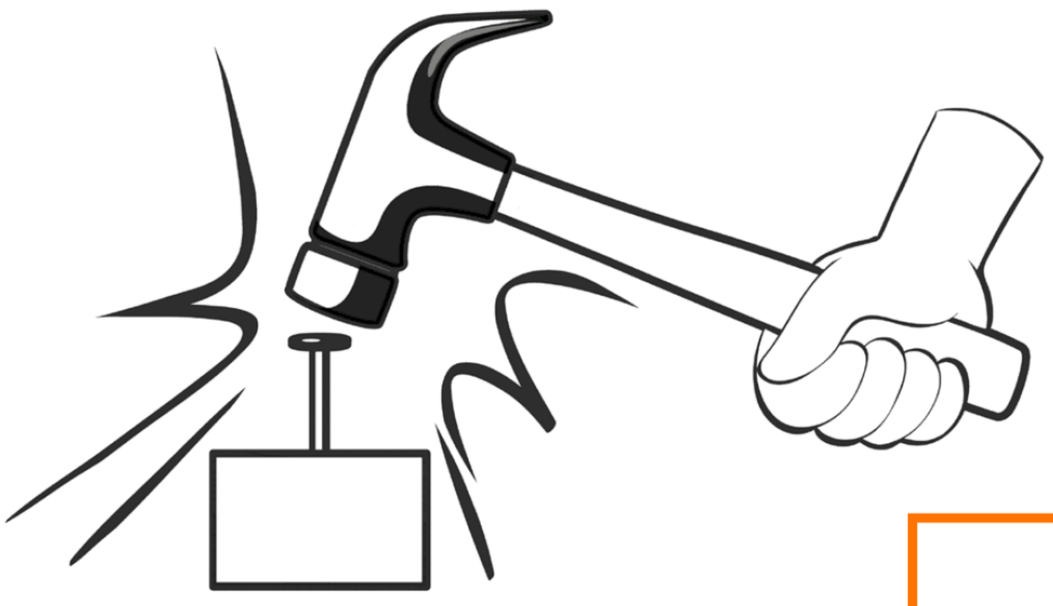

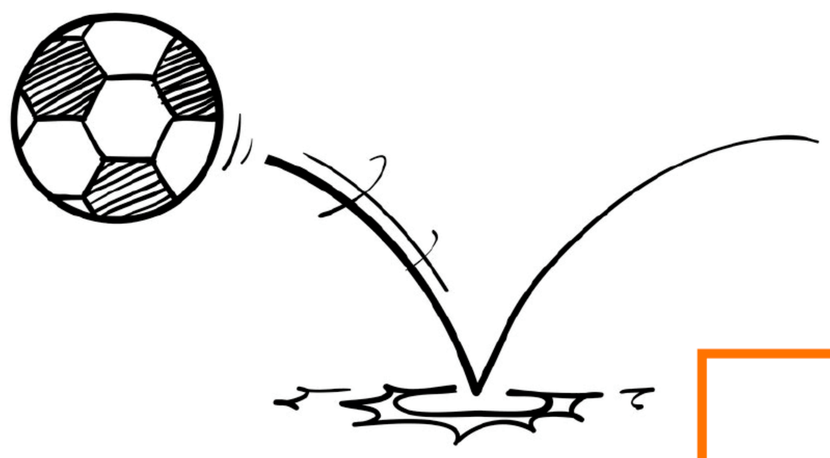

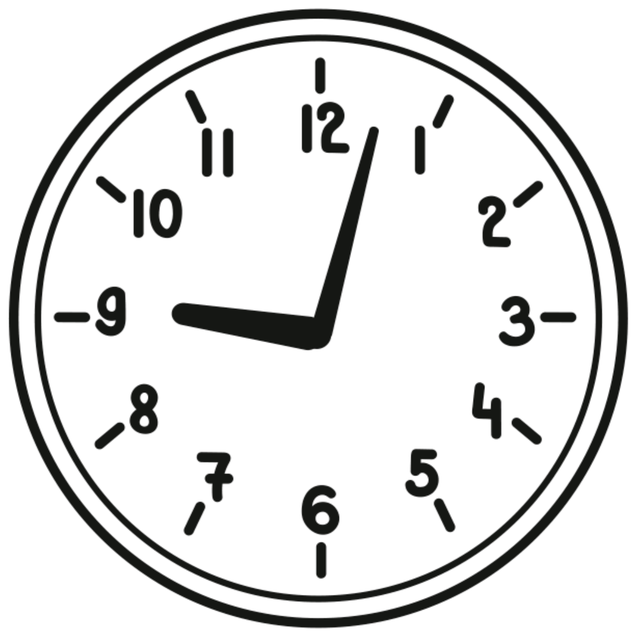

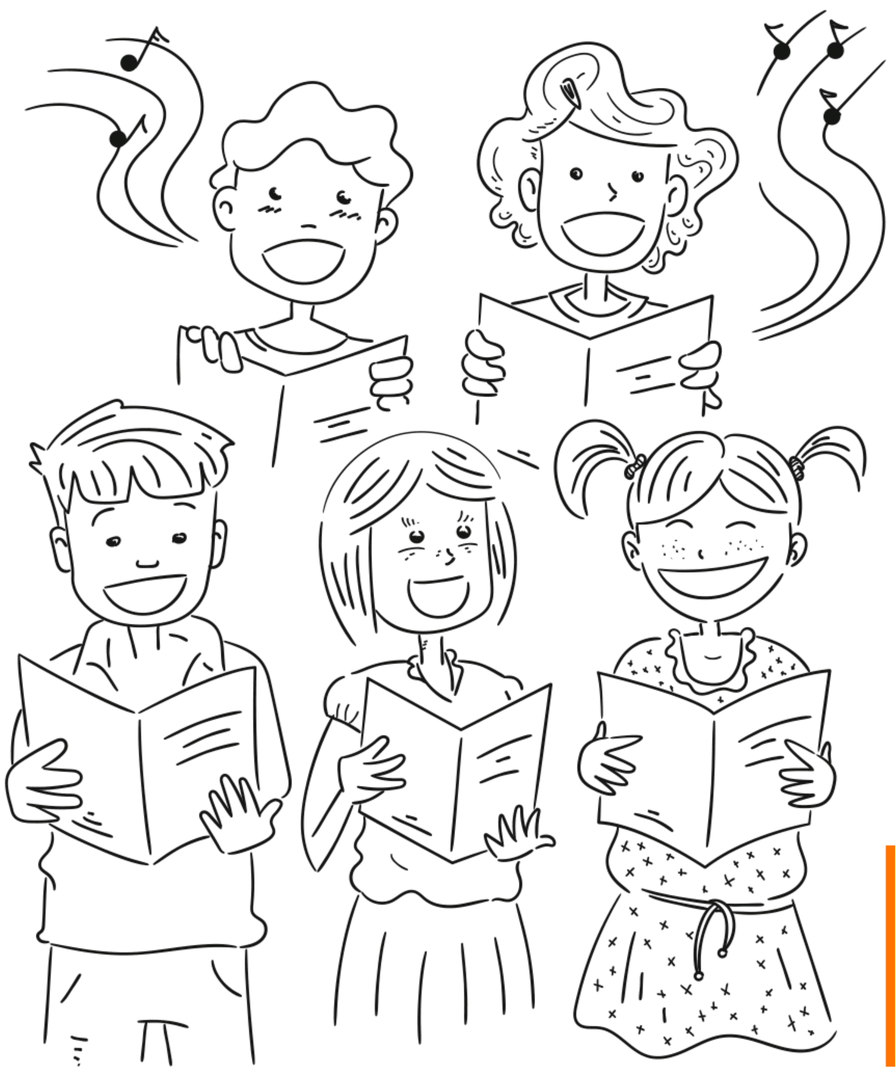

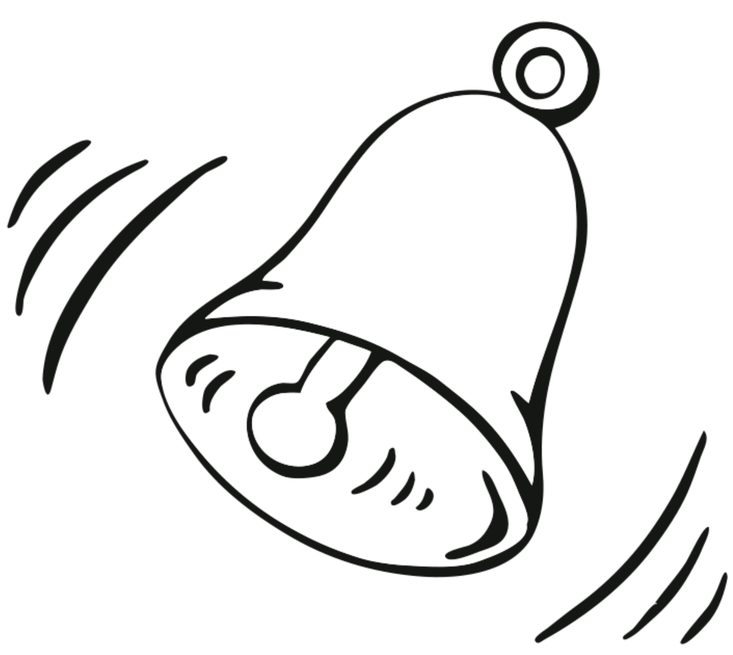

SCRIVI **L** PER INDICARE I SUONI LUNGHI
OPPURE **C** PER INDICARE I SUONI CORTI.

©Pianetabambini.it

LA DURATA DEL SUONO

In base alla loro durata, i suoni possono essere **lunghi** o **brevi** (**corti**).

- Segna L per indicare che è un suono lungo oppure B per indicare che è un suono breve.

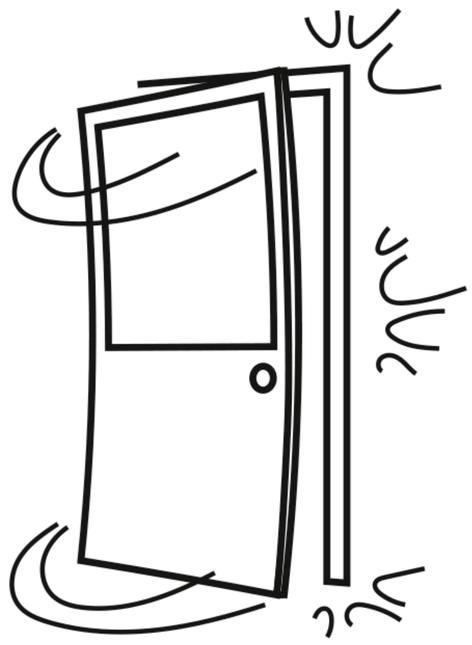

L B

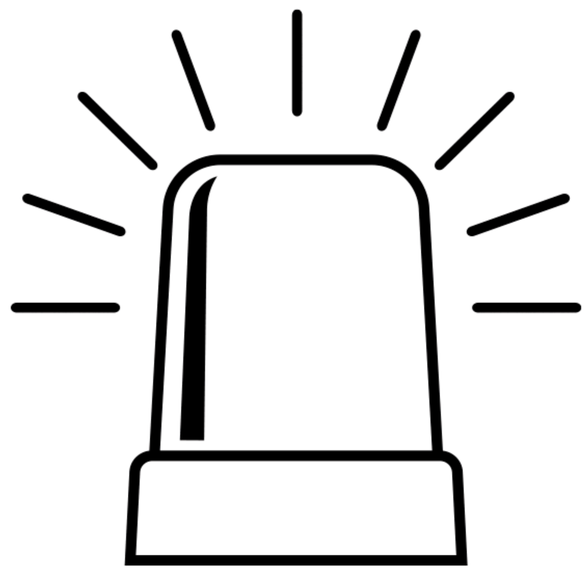

L B

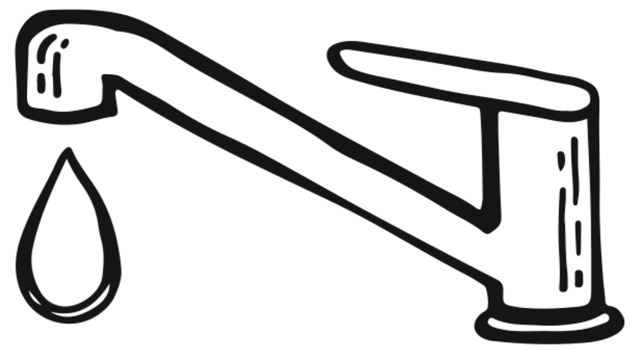

L B

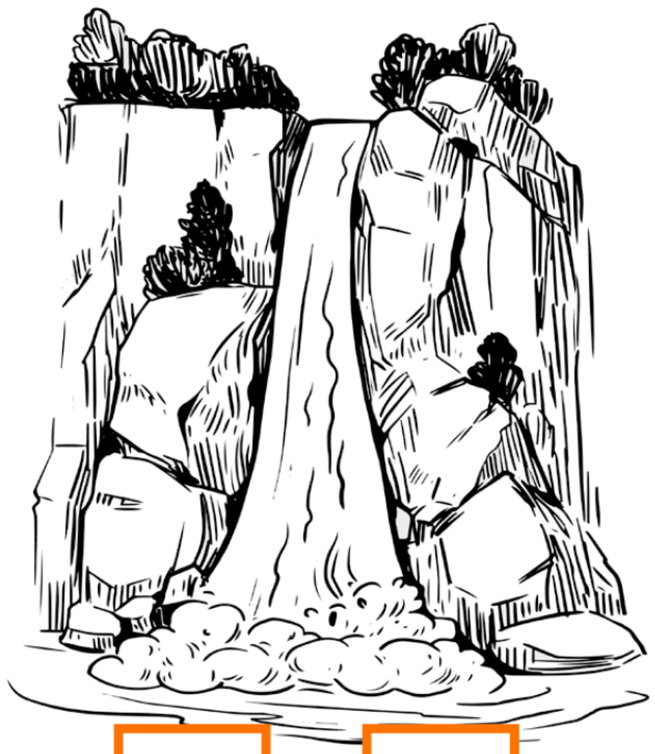

L B

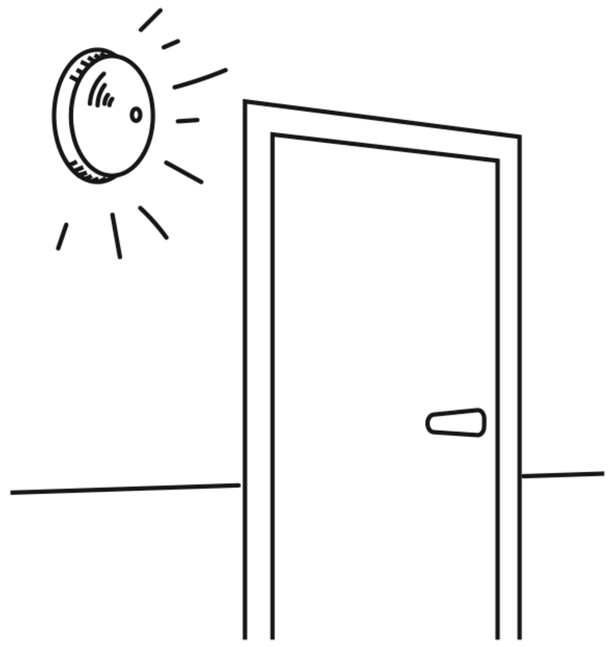

L B

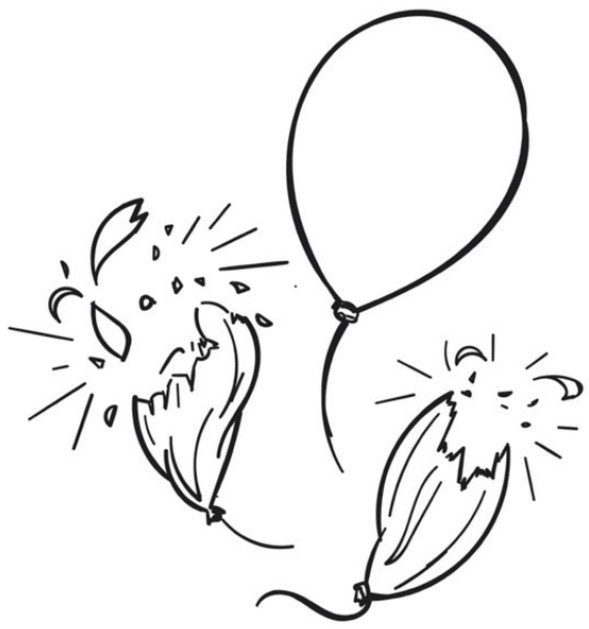

L B

- Dopo un confronto in classe, scrivi un esempio di suono lungo e un esempio di suono breve.

suono lungo .....

.....

.....

suono breve .....

.....

.....

©Pianetabambini.it

LA DURATA DEL SUONO

La **durata** dei suoni dipende dal periodo di tempo in cui la fonte sonora produce vibrazioni, cioè dipende dall'estensione del suono nel tempo.
La durata permette di distinguere fra **suoni lunghi** o **brevi** (**corti**).

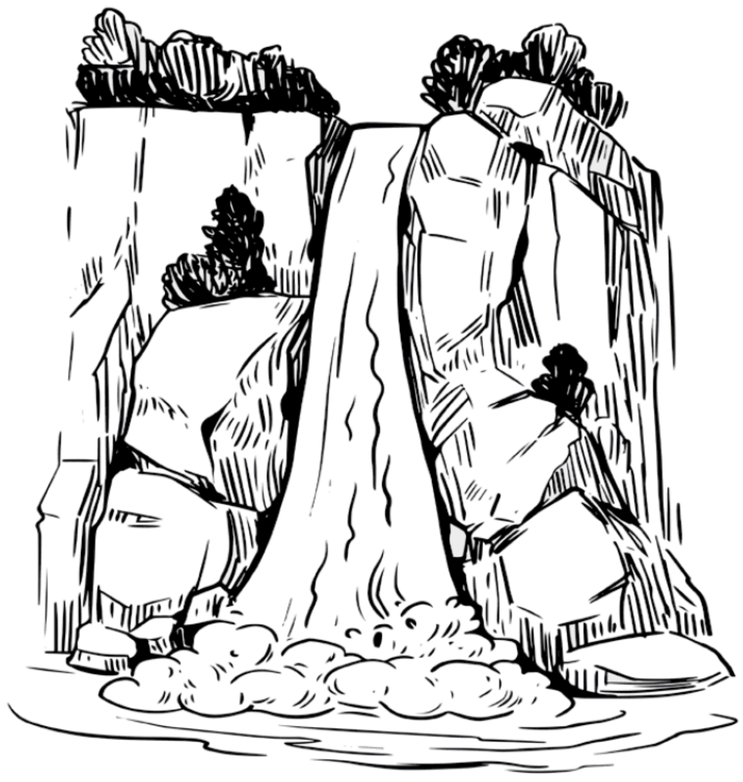

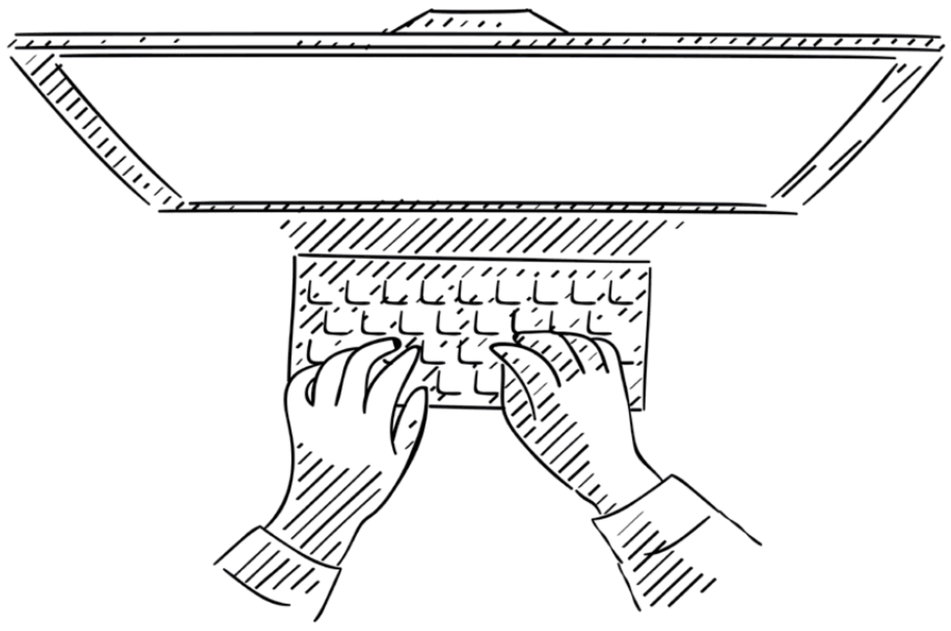

Scrivi suono **lungo** o **breve**.

In musica esistono dei simboli che hanno una durata precisa di suono nel tempo: sono le **figure musicali**.

Osserva le figure musicali.

FIGURA	NOME	VALORE
𝅝	semibreve	$\frac{4}{4}$ (4 tempi)
𝅗𝅥	minima	$\frac{2}{4}$ (2 tempi)
𝅘𝅥	semiminima	$\frac{1}{4}$ (1 tempo)

©Pianetabambini.it

LA DURATA DEL SUONO

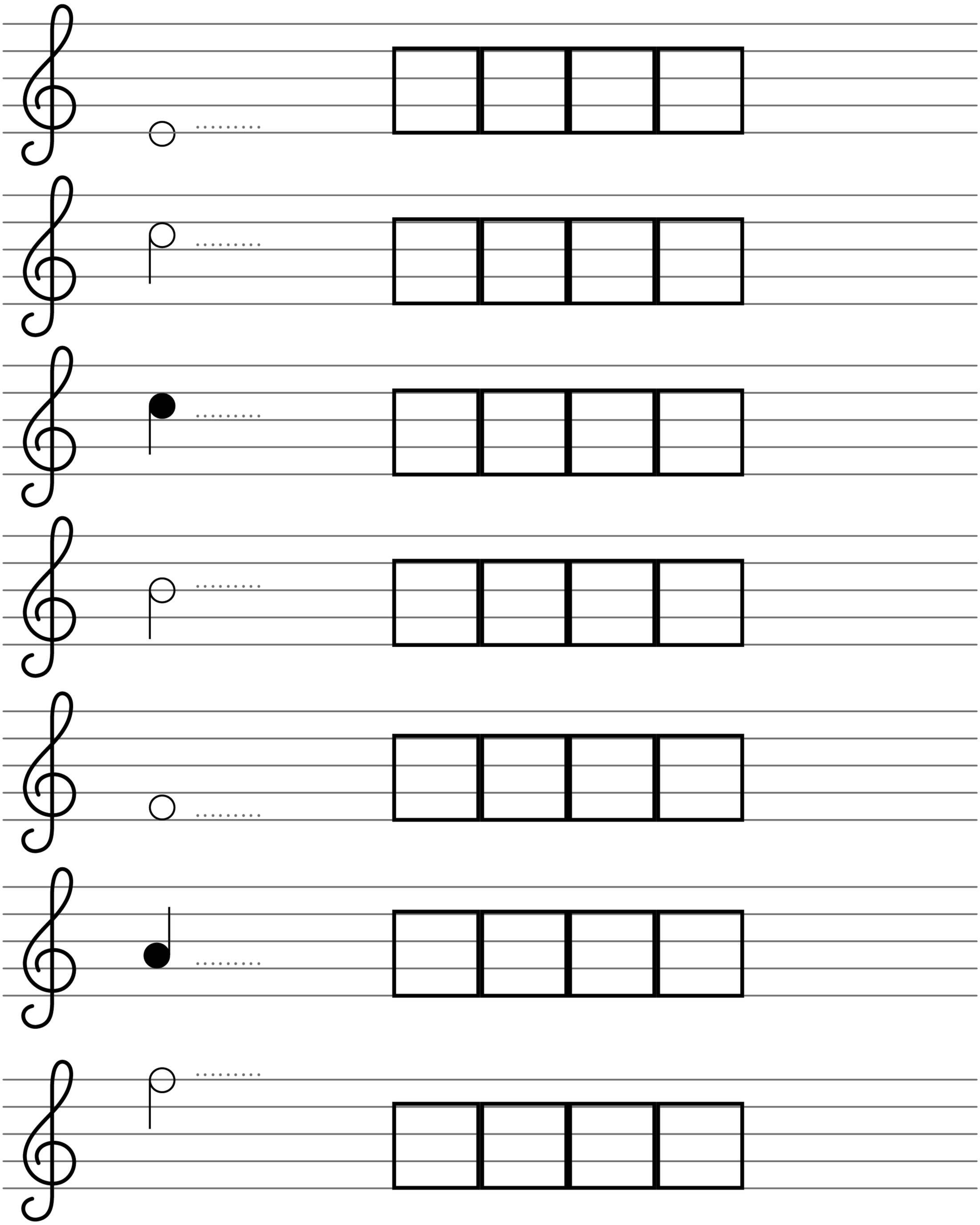

- Scrivi il nome delle note che vedi sul pentagramma, poi colora il numero esatto di caselle secondo il valore.

©Pianetabambini.it