LE PAUSE

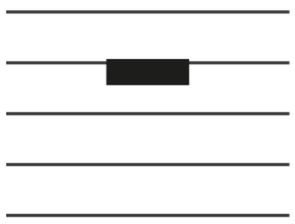

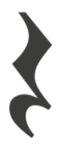

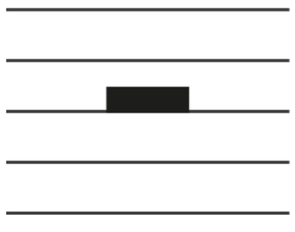

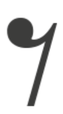

Collega ogni pausa al suo nome.

pausa di minima

pausa di croma

pausa di semiminima

pausa di semibreve

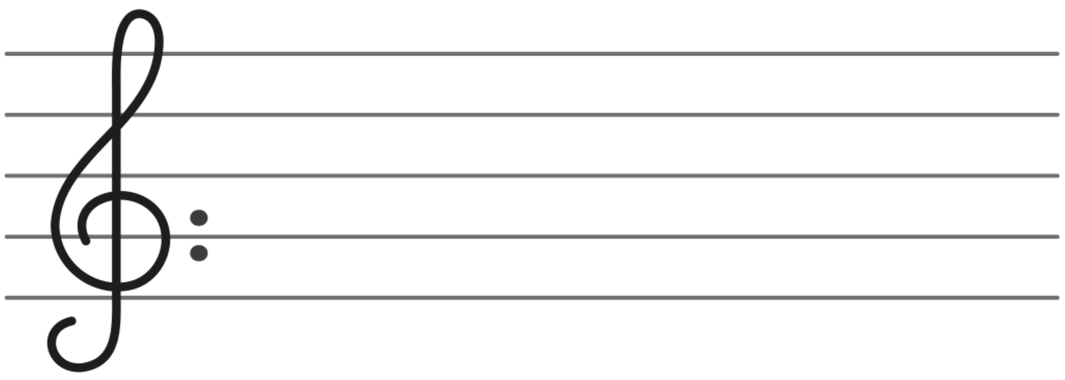

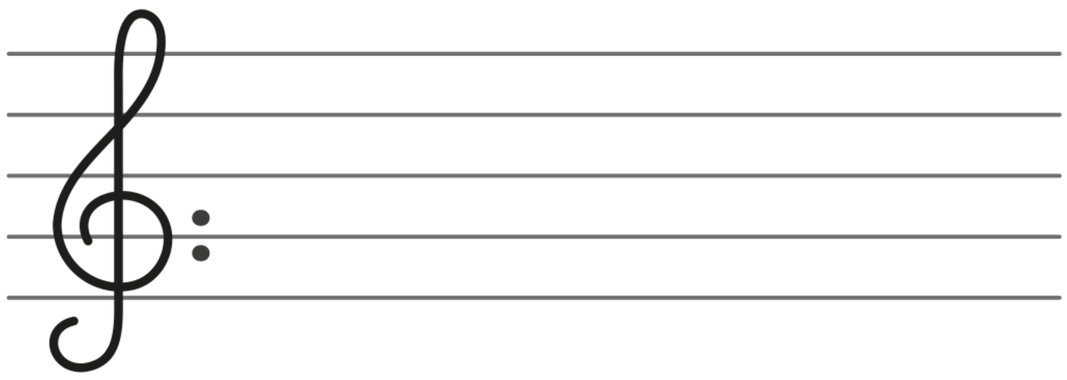

Disegna la pausa della semibreve e della minima sui pentagrammi.

©Pianetabambini.it

LE PAUSE

Trasforma queste minime in crome, poi scrivi il nome alle note.

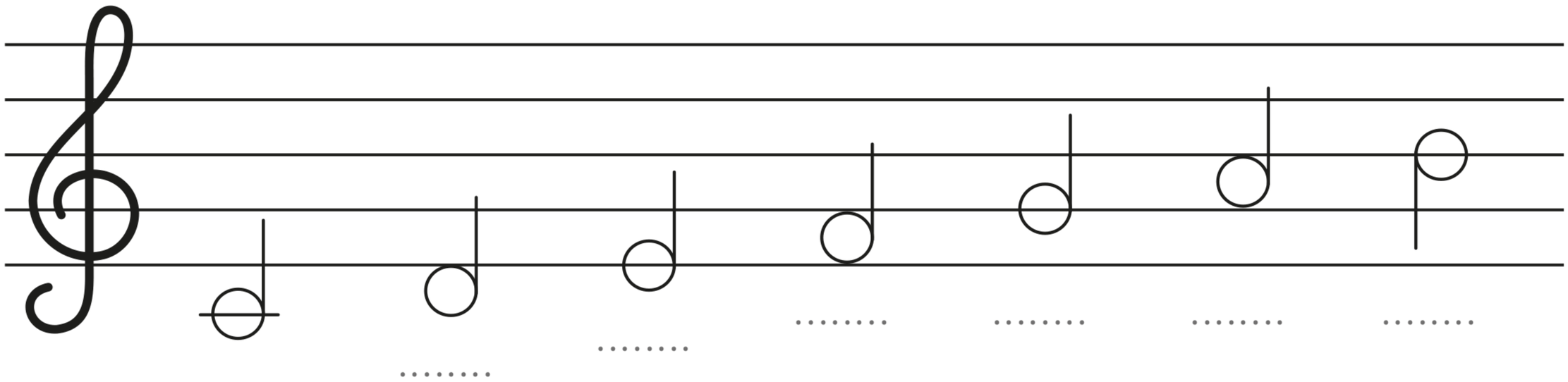

Trasforma queste semibrevi in minime, poi scrivi il nome alle note.

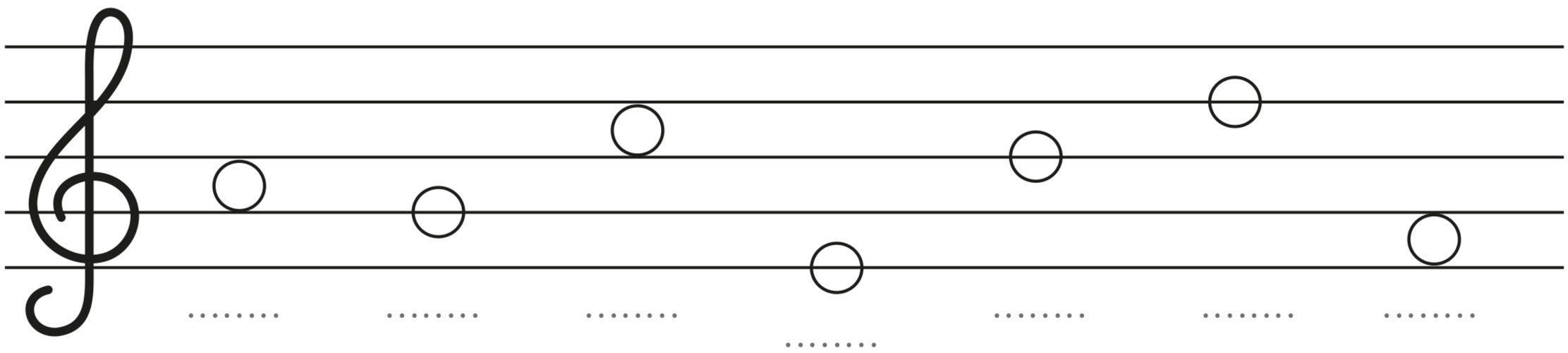

Trasforma queste semibrevi in minime, poi scrivi il nome alle note.

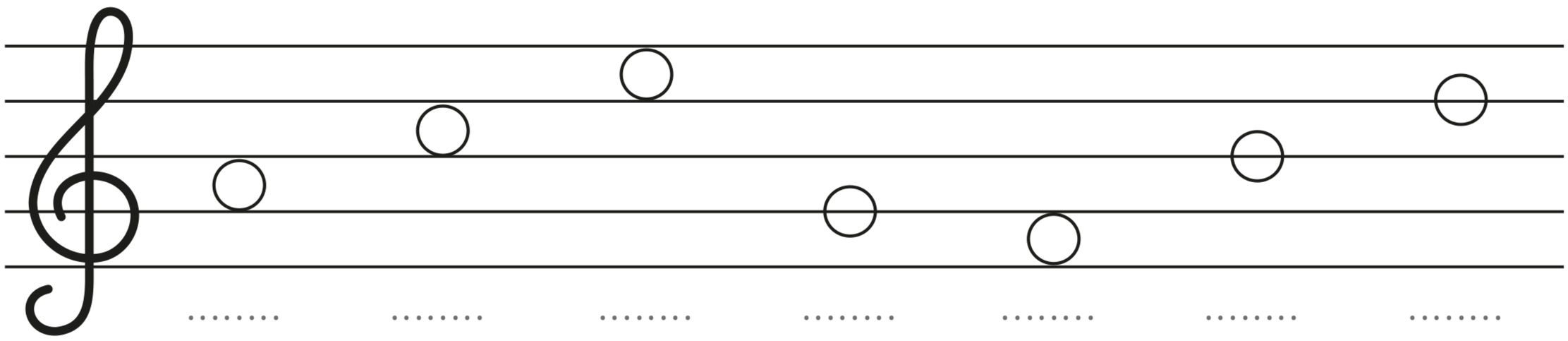

Trasforma queste semibrevi in semiminime, poi scrivi il nome alle note.

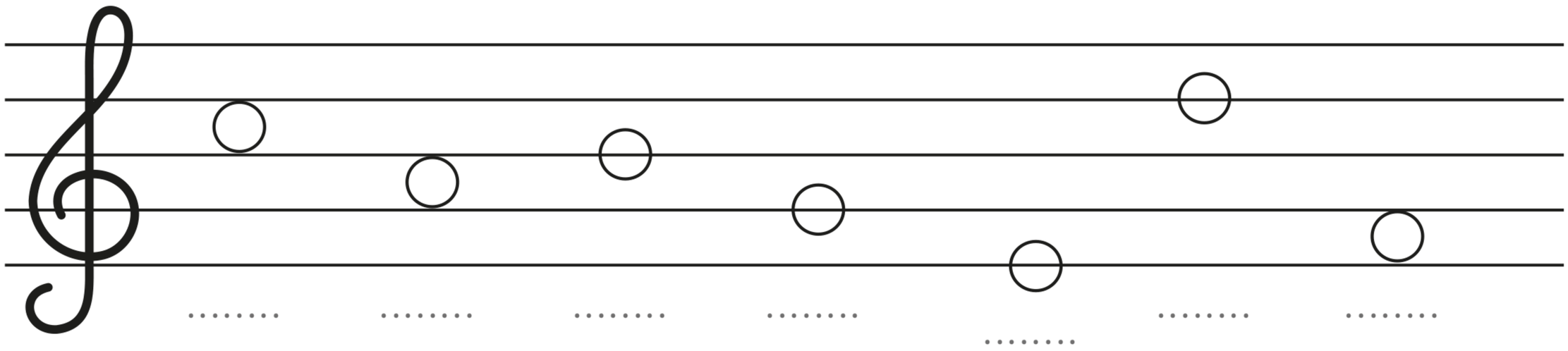

©Pianetabambini.it

LE PAUSE

Scrivi il nome e il valore di ogni pausa.

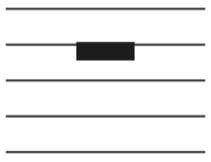

.....

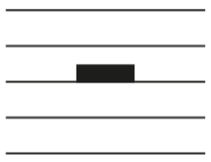

.....

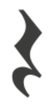

.....

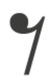

.....

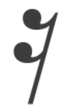

.....

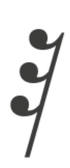

.....

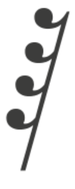

.....

Rispondi alle domande sui puntini.

- Che cosa indica la nota?

.....

- Che cosa indica la pausa?

.....

©Pianetabambini.it