Le fonti di energia

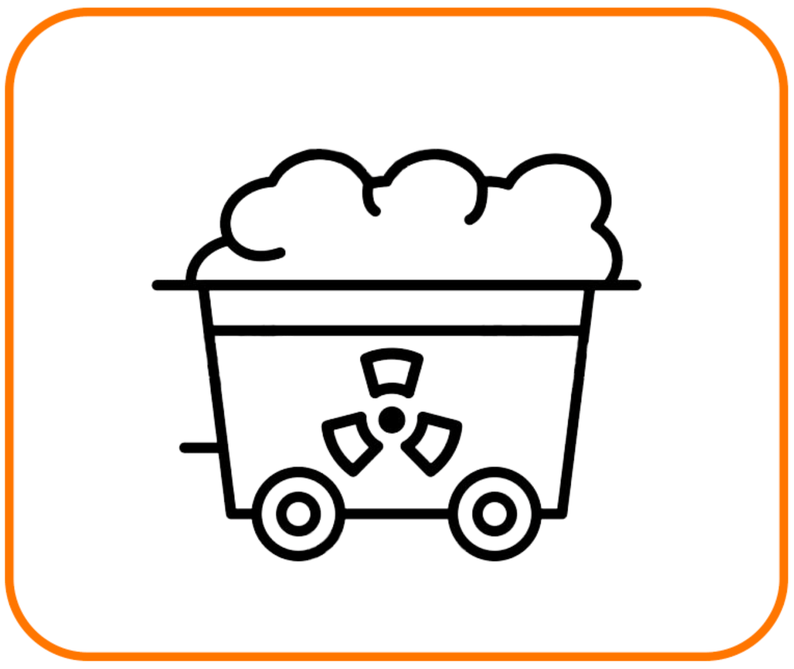

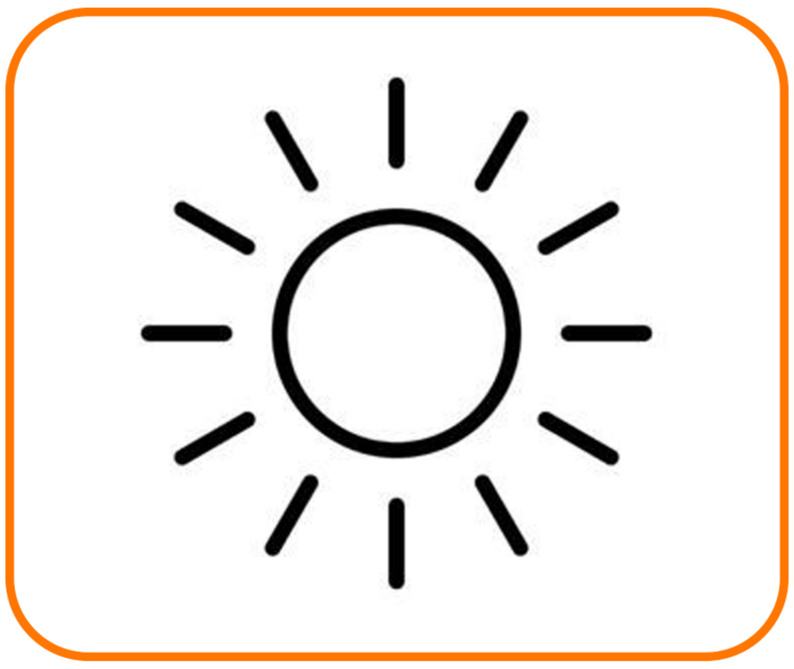

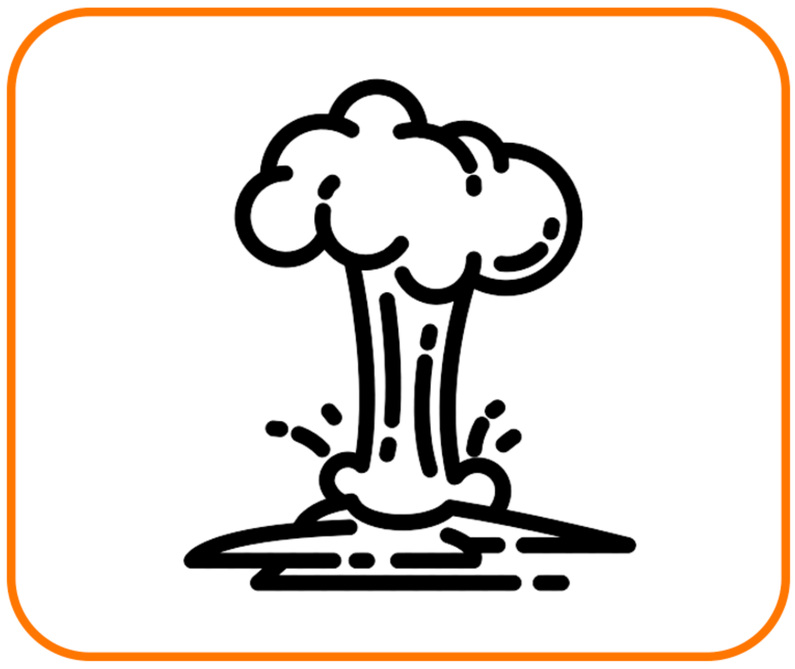

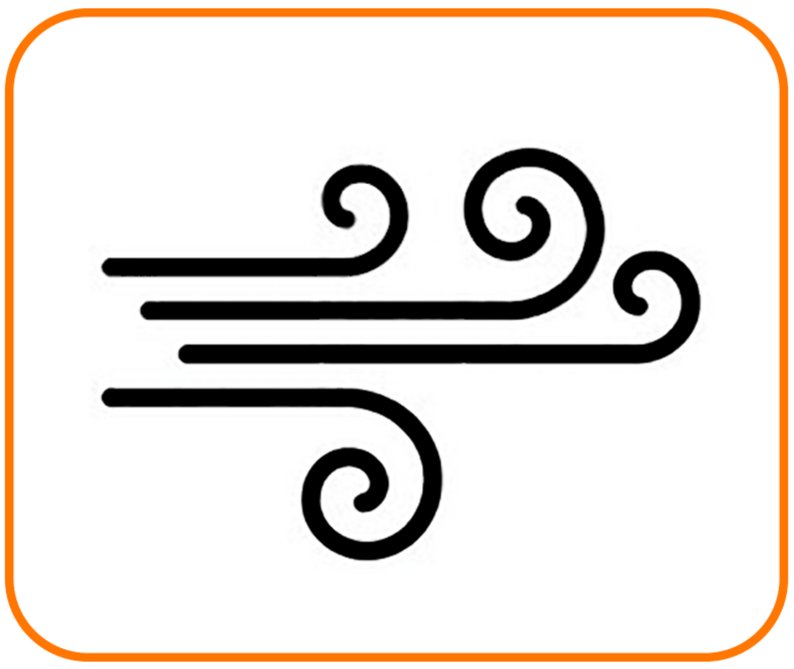

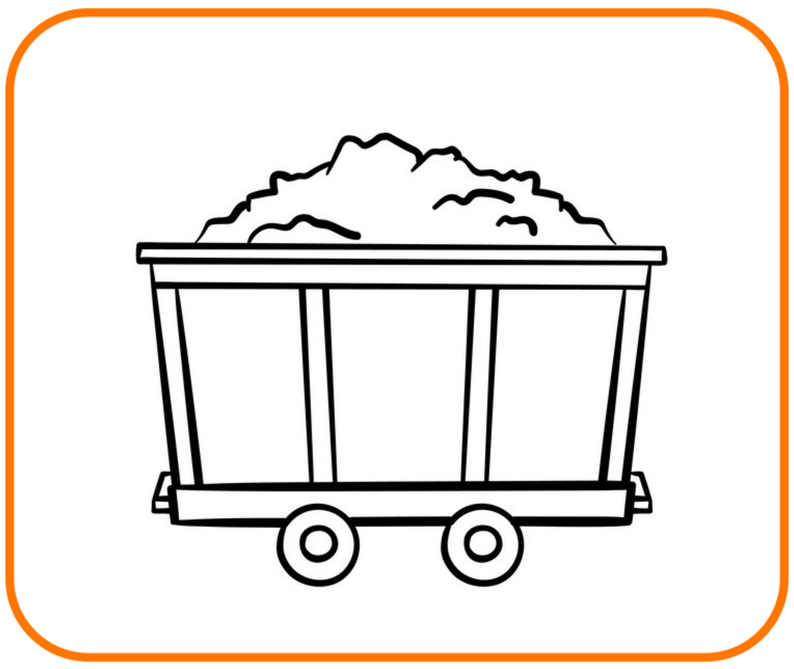

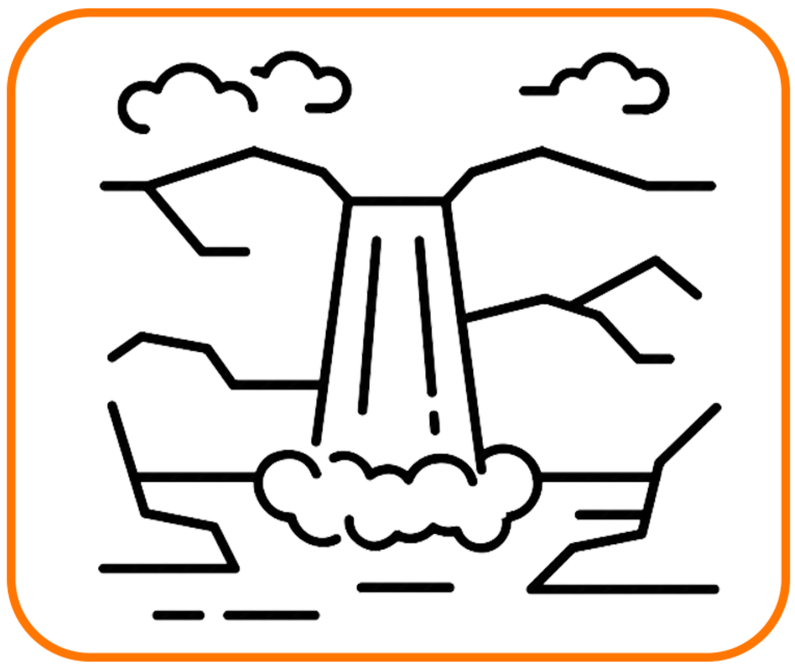

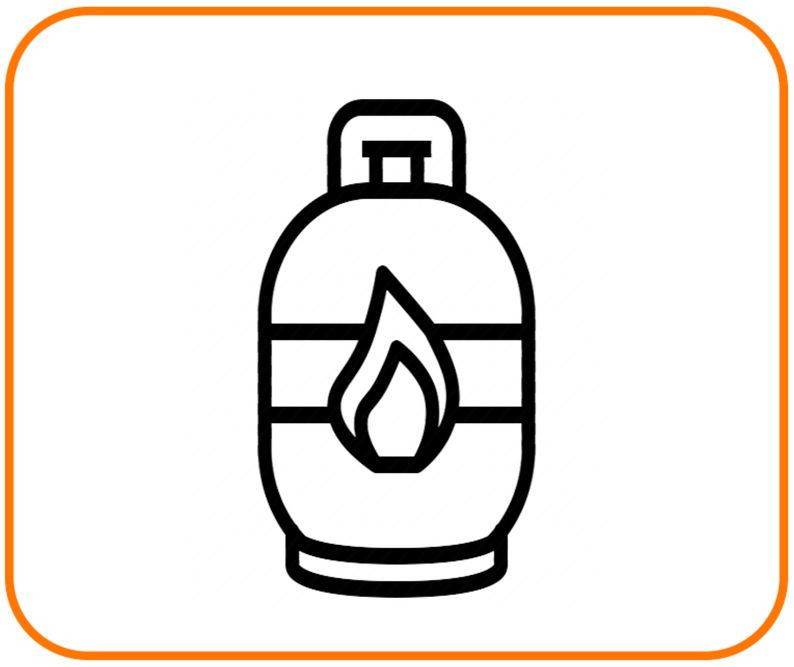

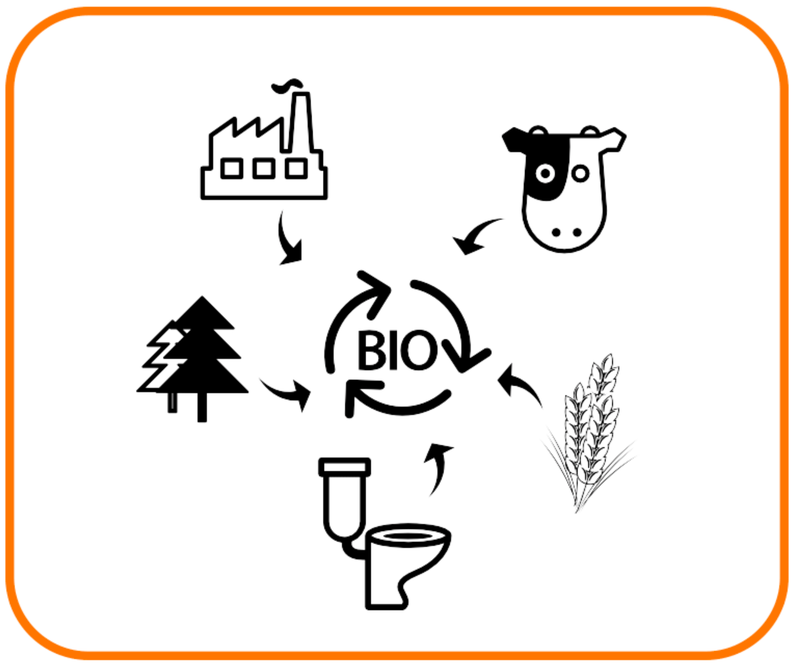

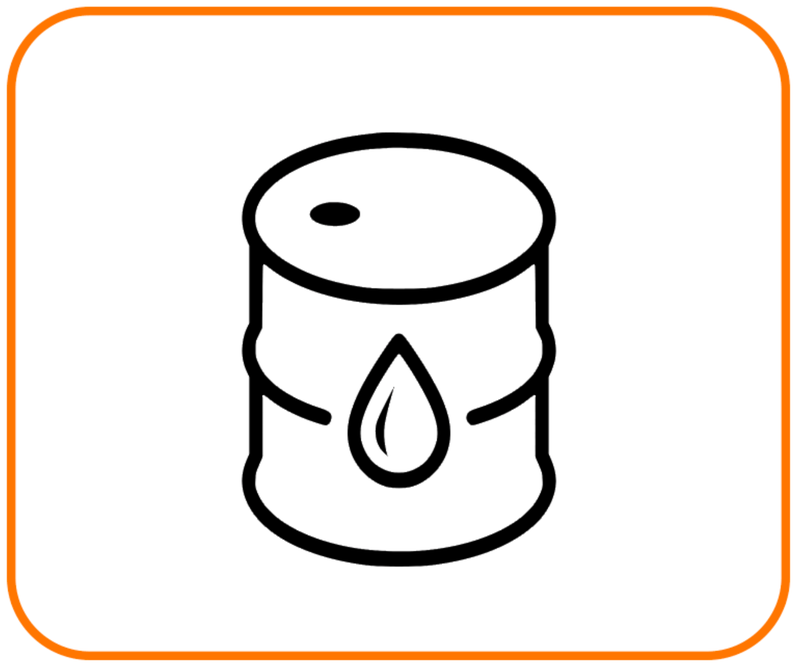

- Scrivi il nome della fonte di energia raffigurata e se si tratta di una fonte di energia rinnovabile o non.

uranio
non rinnovabile

. . . . . .
. . . . . .

. . . . . .
. . . . . .

. . . . . .
. . . . . .

. . . . . .
. . . . . .

. . . . . .
. . . . . .

. . . . . .
. . . . . .

. . . . . .
. . . . . .

. . . . . .
. . . . . .

© Pianetabambini.it

Le fonti di energia

- Collega ogni tipo di energia al modo in cui viene generata.

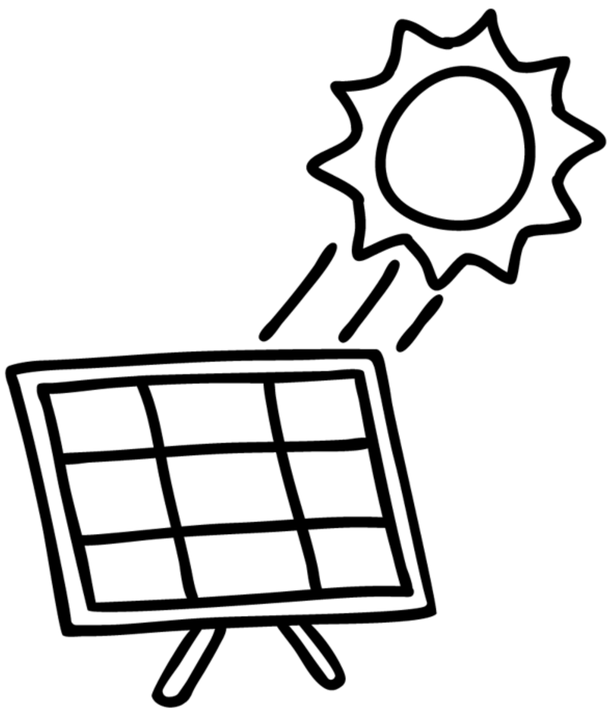

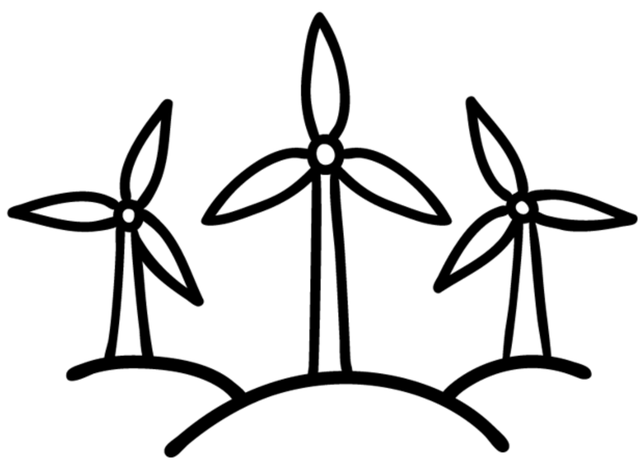

energia solare

energia eolica

energia idroelettrica

energia nucleare

energia termica

energia geotermica

energia chimica

Viene generata sfruttando il calore interno della Terra.

Viene generata sfruttando la forza dell'acqua.

È l'energia fornita dagli alimenti che mangiamo.

Viene generata con pannelli solari e fotovoltaici.

È l'energia che si manifesta sotto forma di calore.

Viene generata con la fissione degli atomi di uranio.

Viene generata sfruttando la forza dei venti.

© Pianetabambini.it

La centrale idroelettrica

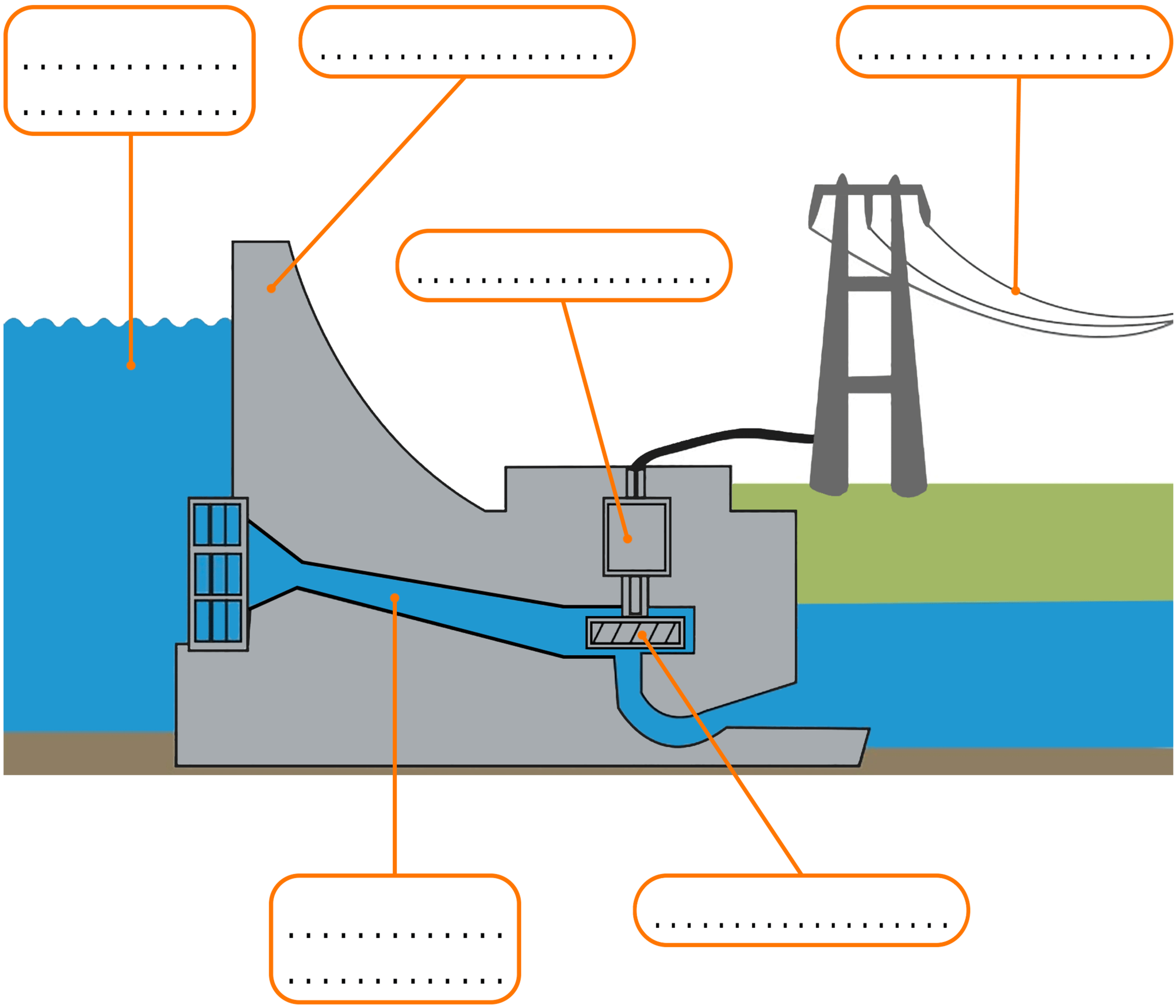

- Inserisci i seguenti nomi nei giusti cartellini:

bacino artificiale - turbina - cavi elettrici
alternatore - condotta forzata - diga

© Pianetabambini.it