La Luna

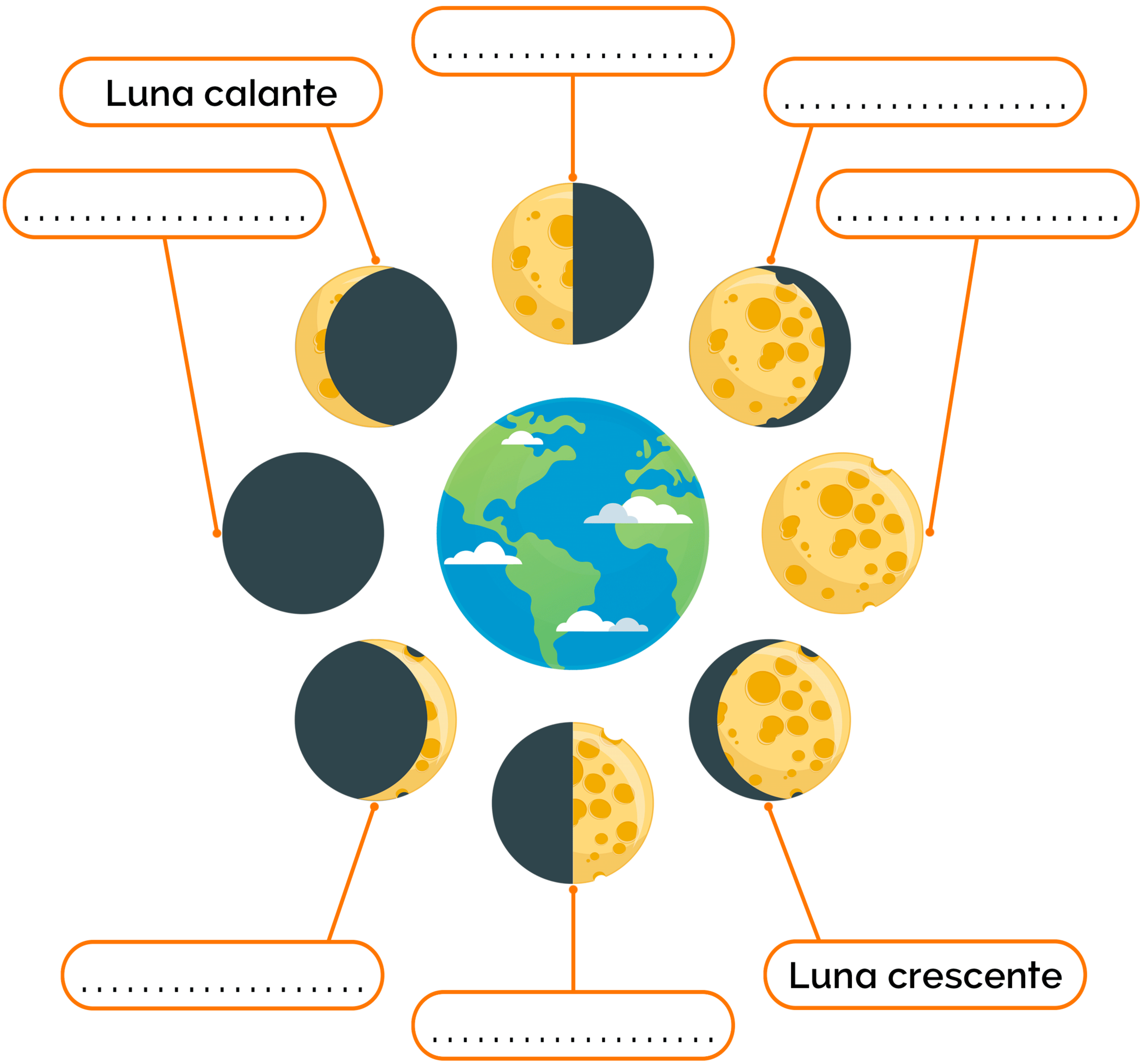

- Inserisci i seguenti nomi nei giusti cartellini:

Plenilunio - Ultimo quarto - Luna calante
Novilunio - Primo quarto - Luna crescente

Fasi lunari

La Luna

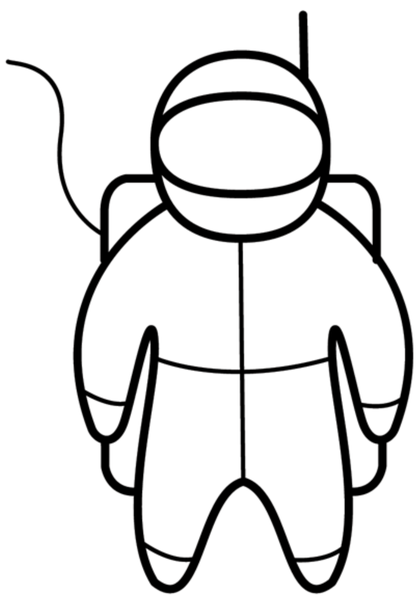

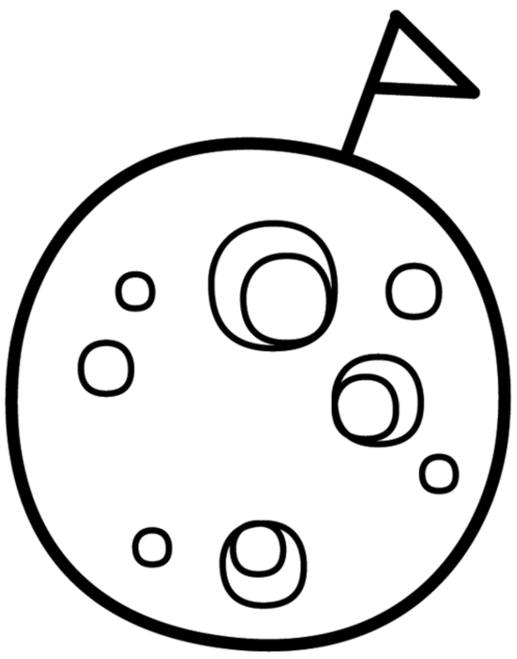

- Collega ogni termine alla giusta definizione.

moto di rotazione

moto di rivoluzione

moto di traslazione

fasi lunari

mari

eclissi solare

eclissi lunare

Avviene quando la Luna si trova tra la Terra e il Sole.

È il movimento della Luna attorno alla Terra.

Sono le zone piane e scure della superficie della Luna.

Avviene quando la Terra si trova tra la Luna e il Sole.

È il movimento della Luna attorno al proprio asse.

Dipendono da come la luce del Sole colpisce la Luna.

È il movimento della Luna intorno al Sole assieme alla Terra.

© Pianetabambini.it

La Luna

- **Vero o falso?**

- La Luna è l'unico satellite naturale della Terra. V F

- La Luna brilla di luce propria. V F

- La Luna, come la Terra, compie due tipi di movimenti. V F

- La Luna mostra alla Terra sempre la stesse faccia. V F

- I crateri della Luna appartengono a vecchi vulcani. V F

- I crateri della Luna sono visibili ad occhio nudo. V F

- Le fasi lunari sono otto. V F

- La Luna non ha atmosfera. V F

- La Luna provoca la bassa e l'alta marea sulla Terra. V F

- La Luna è l'unico corpo celeste su cui l'uomo abbia messo piede. V F

© Pianetabambini.it