Geografia 2ª

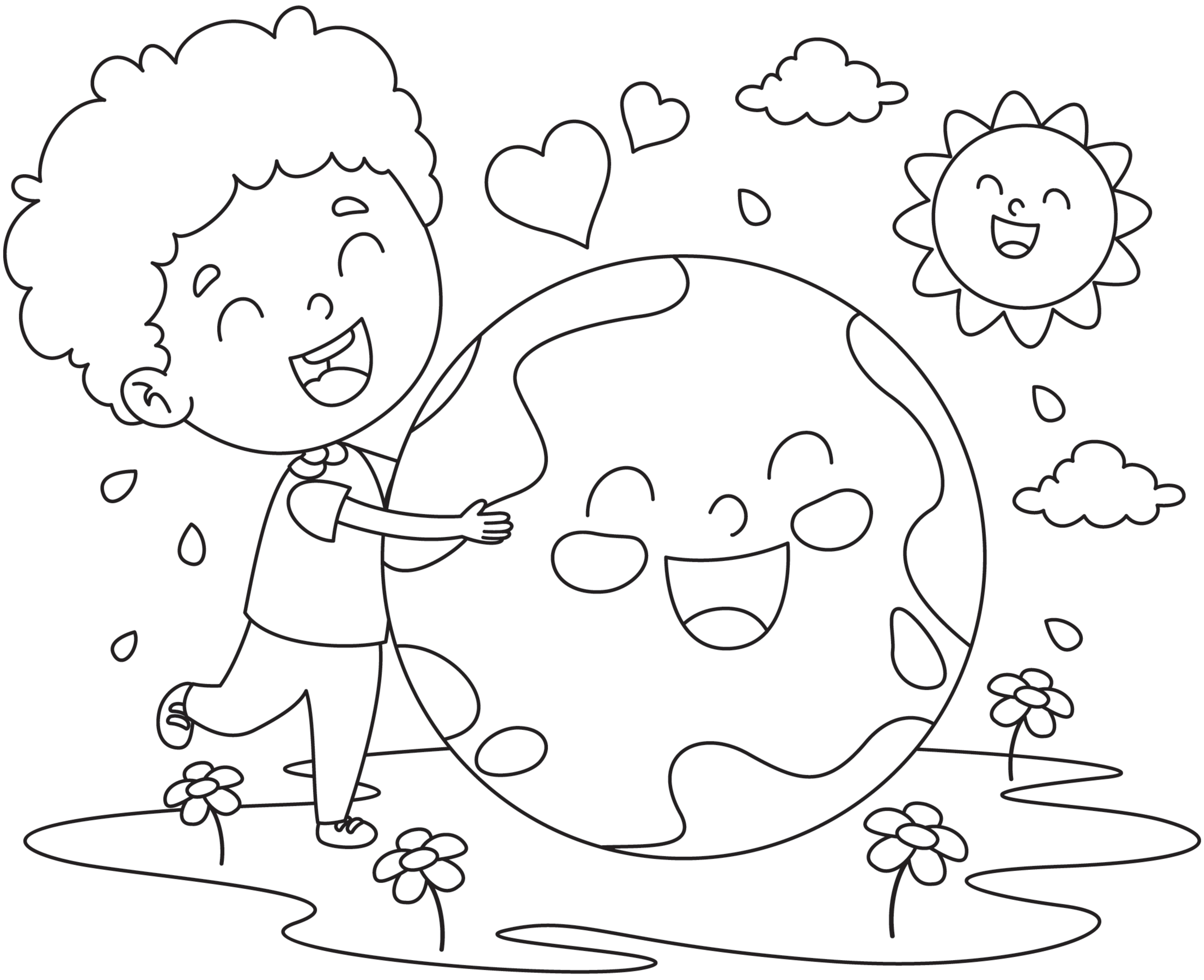

Quaderno operativo di geografia per la classe seconda

©Pianetabambini Editori
ISBN 979-12-80300-41-6

Indice

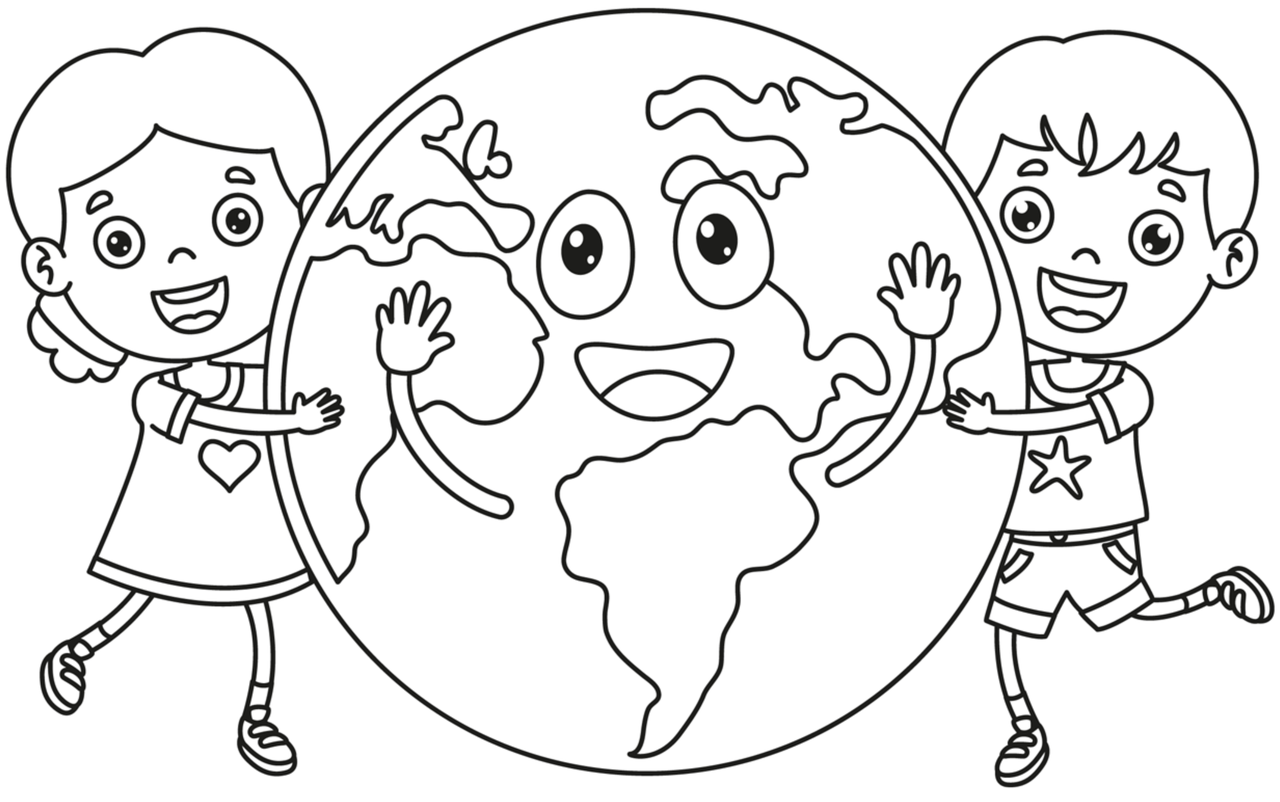

- Punti di vista . . . . . 2 - 4
- Punti di riferimento . . . . . 5 - 7
- Elementi fissi e mobili . . . . . 8 - 10
- Spazi aperti e spazi chiusi . . . . . 11 - 13
- Spazi pubblici e privati . . . . . 14 - 16
- I percorsi . . . . . 17 - 19
- Il reticolo geografico . . . . . 20 - 22
- I paesaggi . . . . . 23 - 25
- La montagna . . . . . 26 - 28
- La collina . . . . . 29 - 31
- La pianura . . . . . 32 - 34
- Il mare . . . . . 35 - 37
- Elementi naturali e antropici . . . . 38 - 40
- Mappe e carte geografiche 41
- La riduzione in scala . . . . . 42 - 44
- Educazione stradale . . . . . 45 - 47

© Pianetabambini.it

Punti di vista

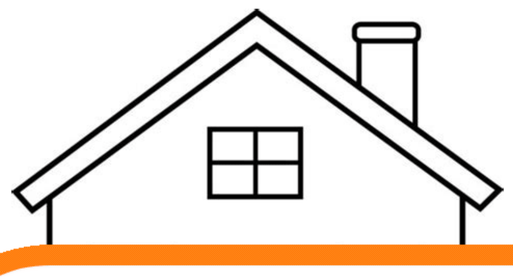

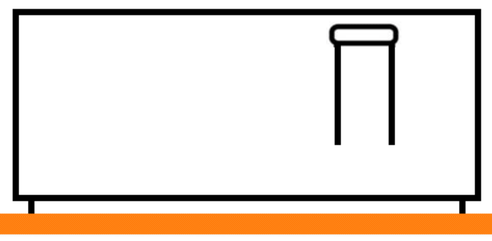

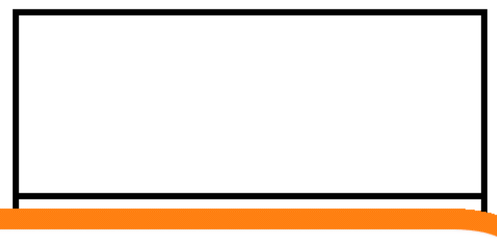

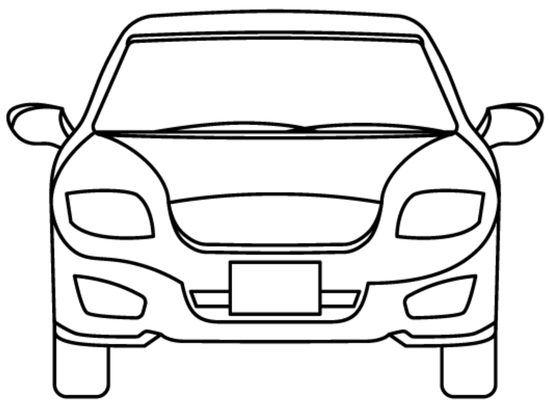

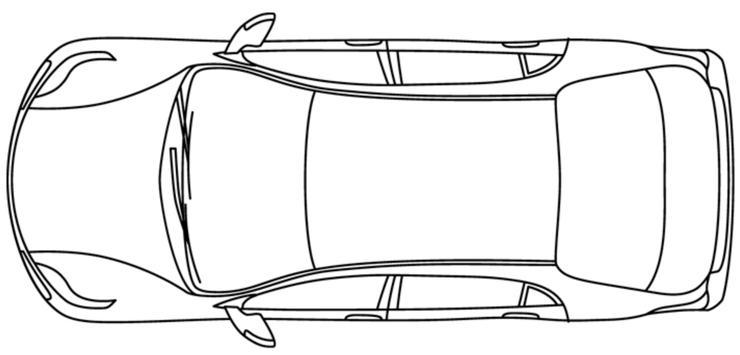

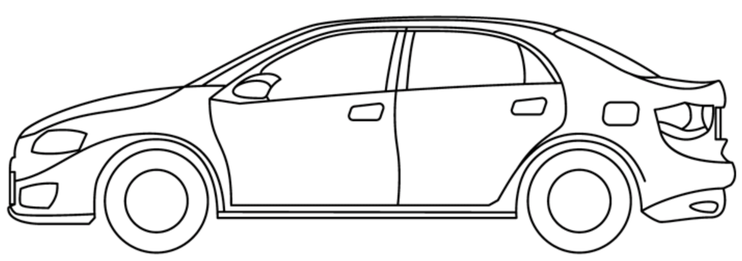

- Scrivi da quale posizione osservi i seguenti oggetti (dall'alto, di fronte o di lato).

Questa è una copia dimostrativa.
Tutti i nostri libri possono essere acquistati sul sito.

©Pianetabambini.it

. . . .

Punti di vista

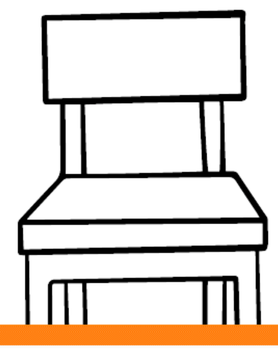

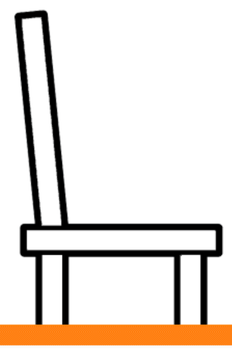

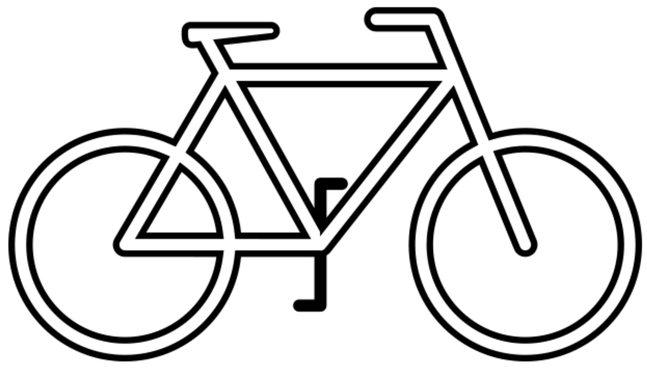

- Disegna gli oggetti che mancano a seconda dei punti di vista.

Questa è una copia dimostrativa.
Tutti i nostri libri possono essere acquistati sul sito.

©Pianetabambini.it

di fronte

di lato

dall'alto

Punti di vista

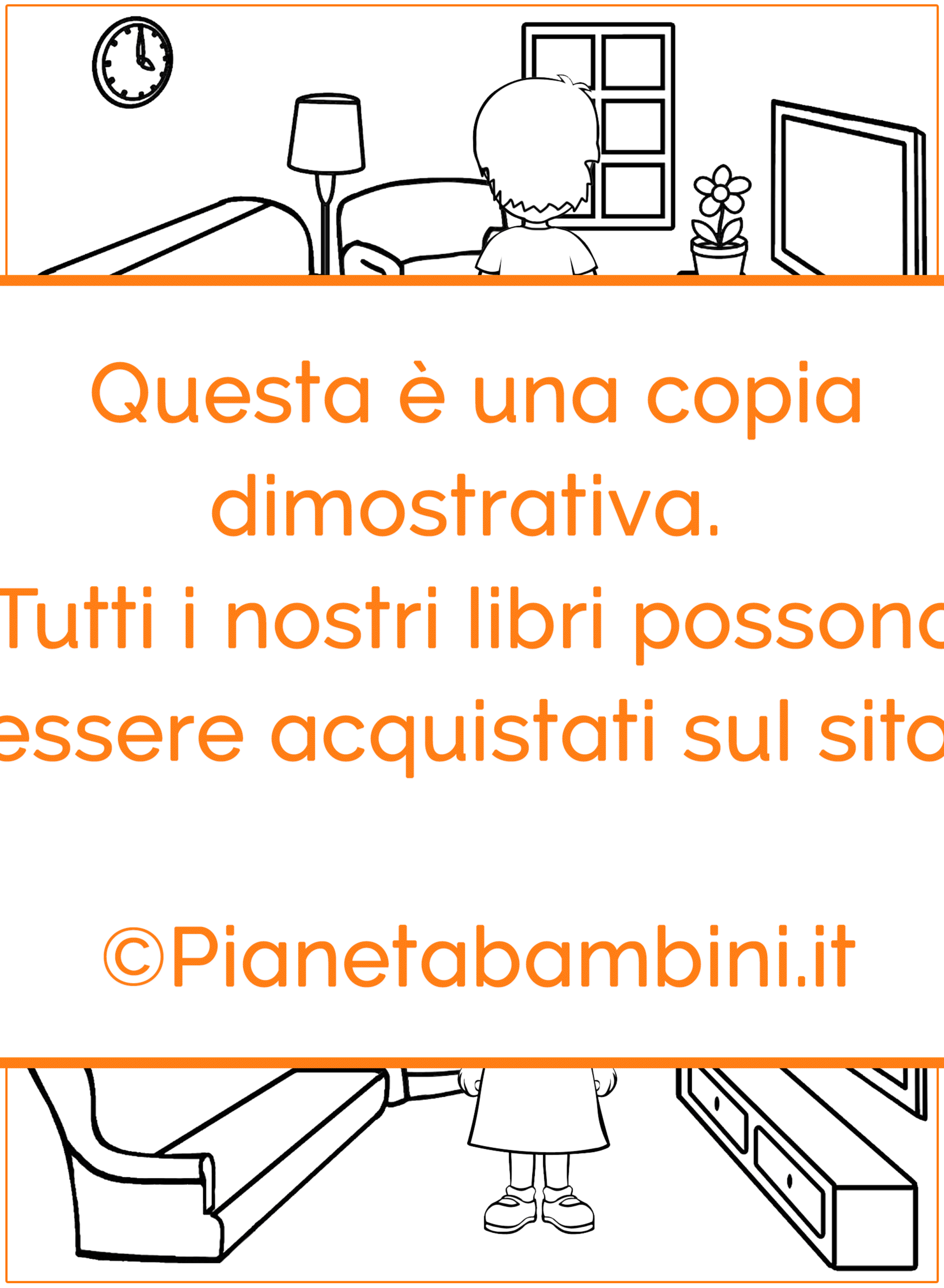

- Che cosa vedono Marco e Lucia nella posizione in cui si trovano?

Questa è una copia dimostrativa.
Tutti i nostri libri possono essere acquistati sul sito.

©Pianetabambini.it

Dietro ci sono .....

Alla sua destra c'è .....

Alla sua sinistra c'è .....

Punti di riferimento

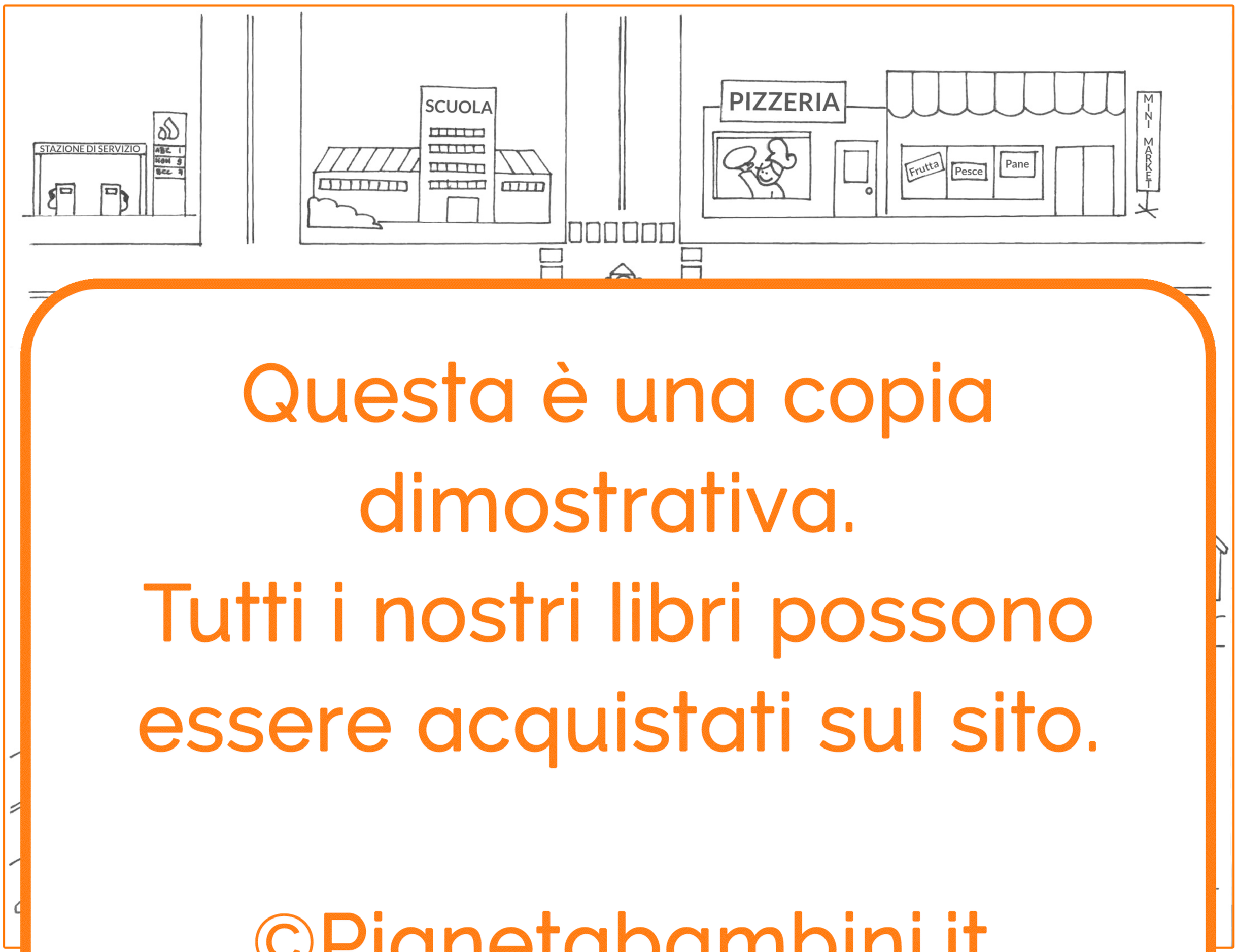

- Osserva il disegno e completa il testo.

Questa è una copia dimostrativa.
Tutti i nostri libri possono essere acquistati sul sito.
©Pianetabambini.it

L a.

Di fronte alla pizzeria c'è .....

Il museo si trova vicino al .....

Casa di Angela si trova a ..... del planetario.

Dietro l'ospedale c'è .....

La chiesa si trova a ..... dei vigili del fuoco.

Il minimarket si trova a ..... della pizzeria.

Dietro casa di Angela ci sono .....

Punti di riferimento

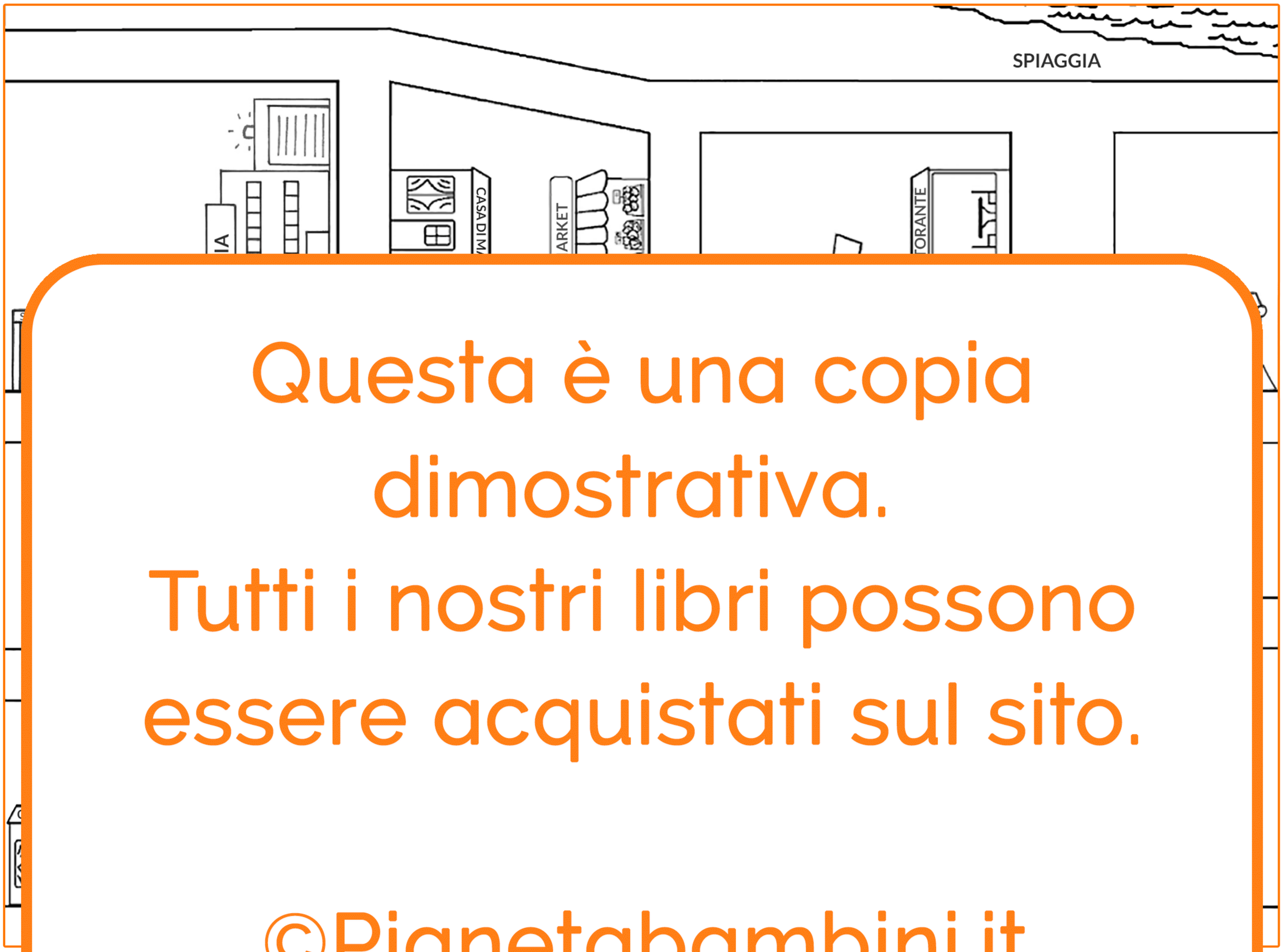

- Segui le indicazioni, traccia il percorso e scopri dove va Giulia.

Questa è una copia dimostrativa.
Tutti i nostri libri possono essere acquistati sul sito.
©Pianetabambini.it

Giu[illegible] a sinistra. Attraversa la strada, passa davanti alla scuola e subito dopo gira a sinistra. Dopo aver superato casa di Andrea si ritrova all'incrocio dove c'è il cinema, gira a destra. Arrivata al semaforo gira a sinistra, passa davanti al ristorante e continua dritto fino a che non si ritrova in .....

Punti di riferimento

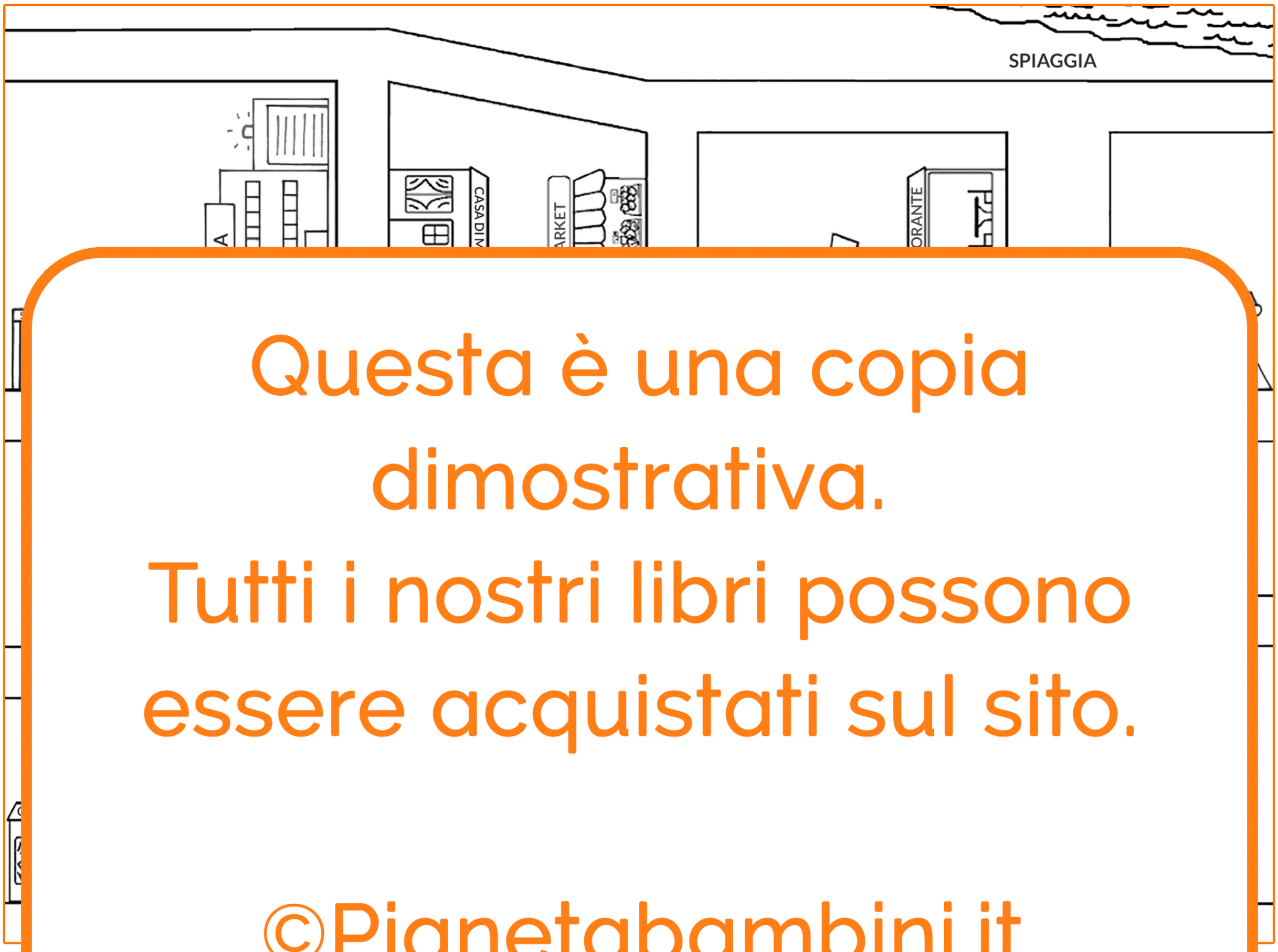

- Marco, Andrea e Marta si danno appuntamento al parco. Scrivi e traccia con colori diversi il percorso che ognuno di loro farà.

Questa è una copia dimostrativa.
Tutti i nostri libri possono essere acquistati sul sito.
©Pianetabambini.it

M . . . . . .

Andrea . . . . . .

Marta . . . . . .

Elementi fissi e mobili

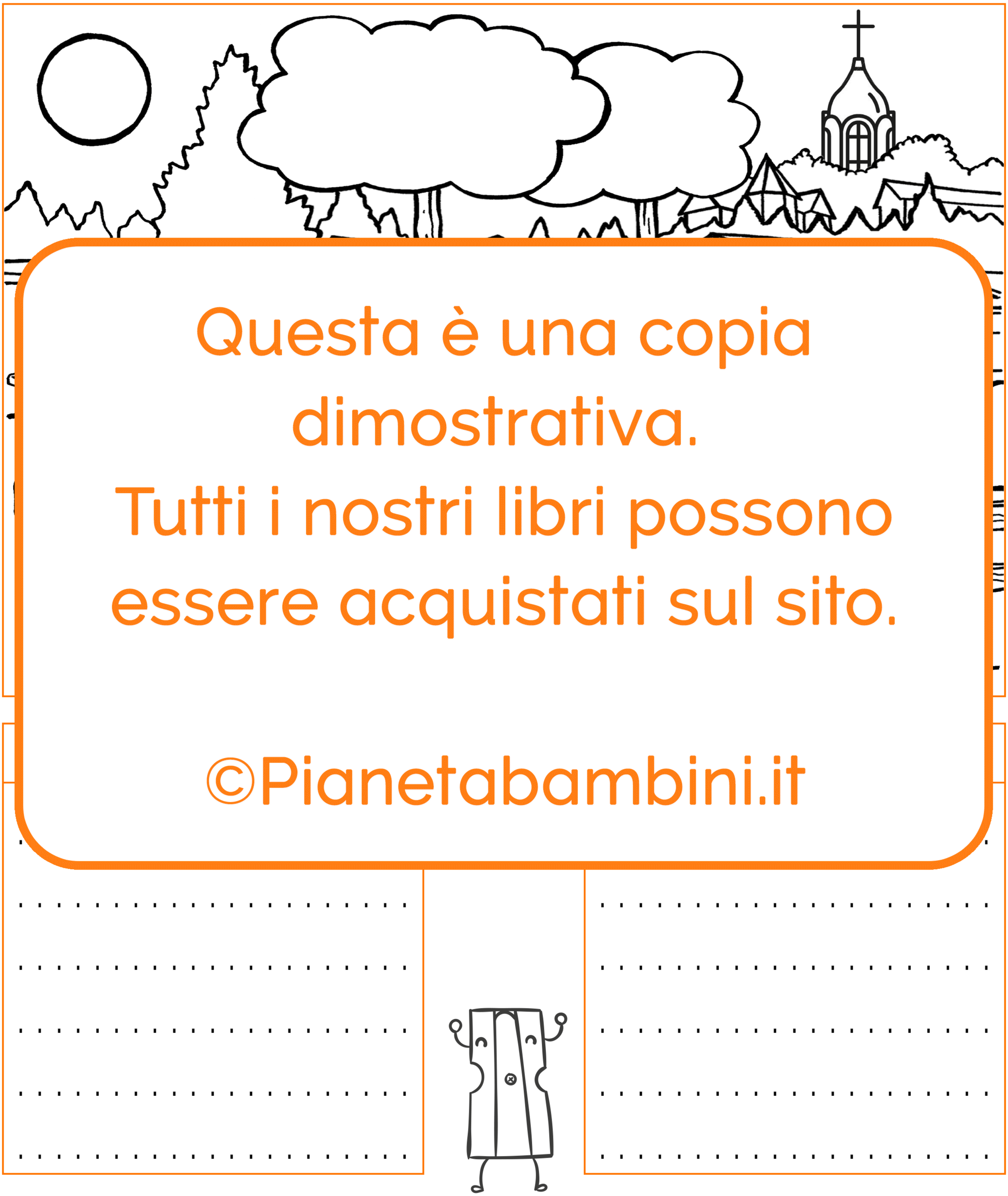

- Osserva il disegno e completa la tabella.

Questa è una copia dimostrativa.
Tutti i nostri libri possono essere acquistati sul sito.

©Pianetabambini.it

Elementi fissi e mobili

- Collega ogni elemento alla tipologia a cui appartiene.

fontana

cartoleria

Questa è una copia dimostrativa.
Tutti i nostri libri possono essere acquistati sul sito.

©Pianetabambini.it

vigile

gatto

chiesa

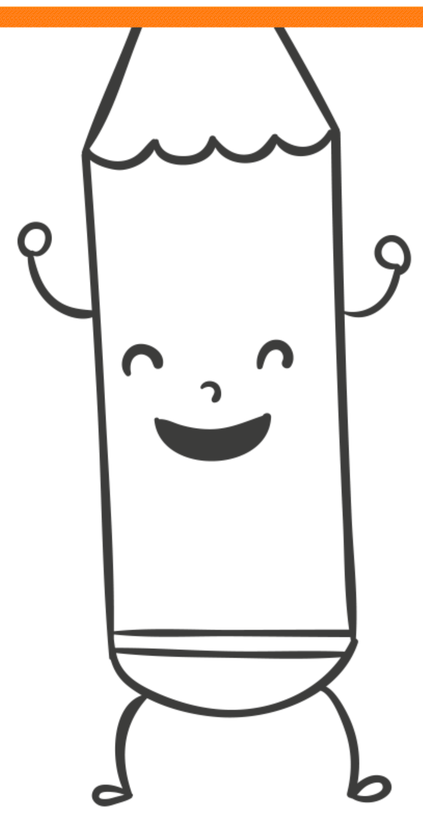

Elementi fissi e mobili

- Disegna un paesaggio inserendo gli elementi fissi e mobili indicati.

Questa è una copia dimostrativa.
Tutti i nostri libri possono essere acquistati sul sito.

©Pianetabambini.it

strada	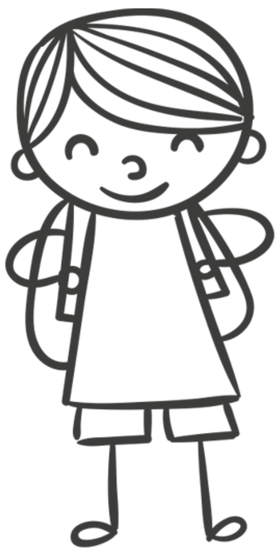	vigile
semaforo		scuolabus
fontana		bicicletta
panchina		cane

Spazi aperti e spazi chiusi

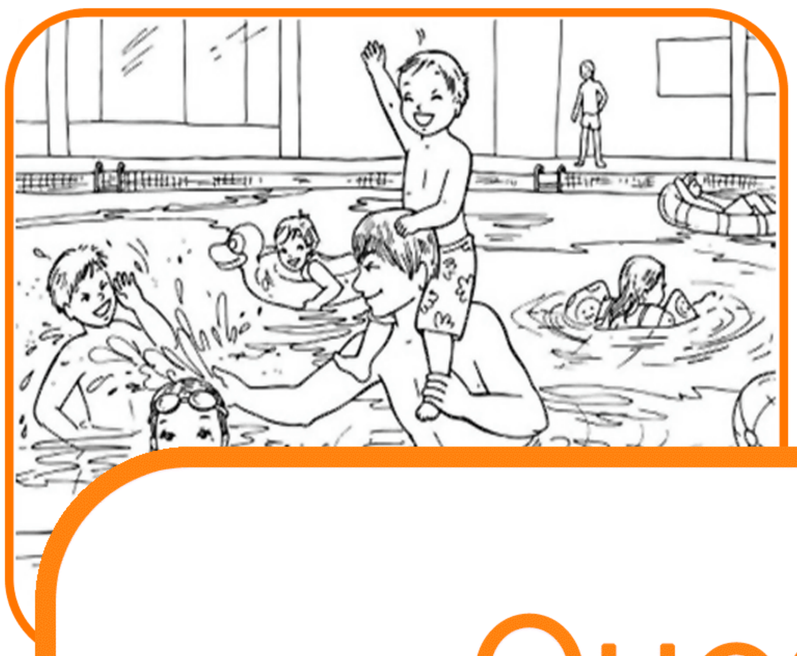

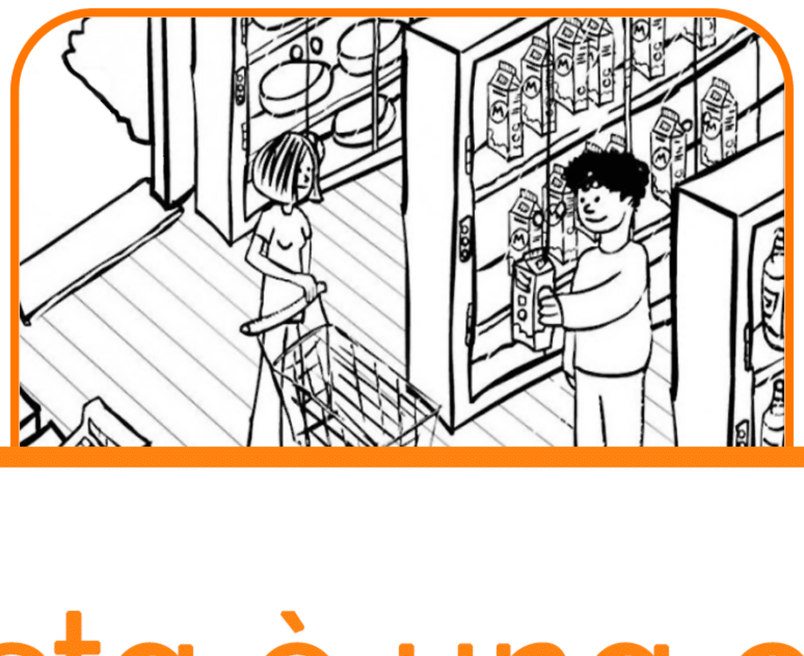

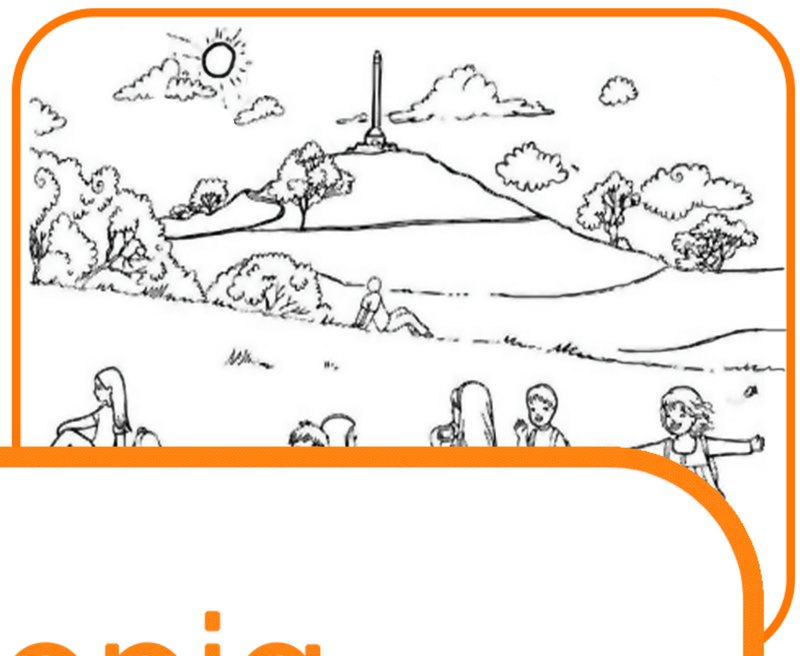

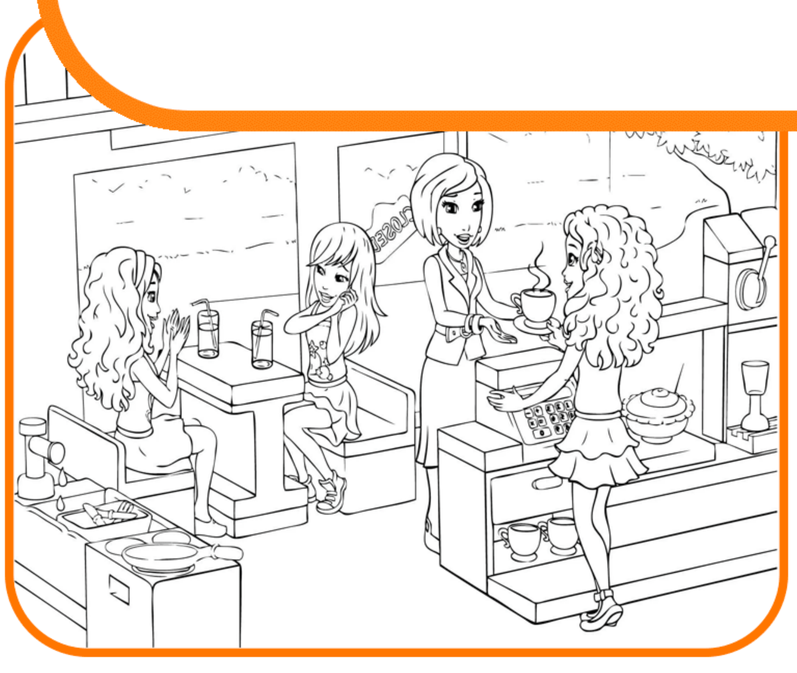

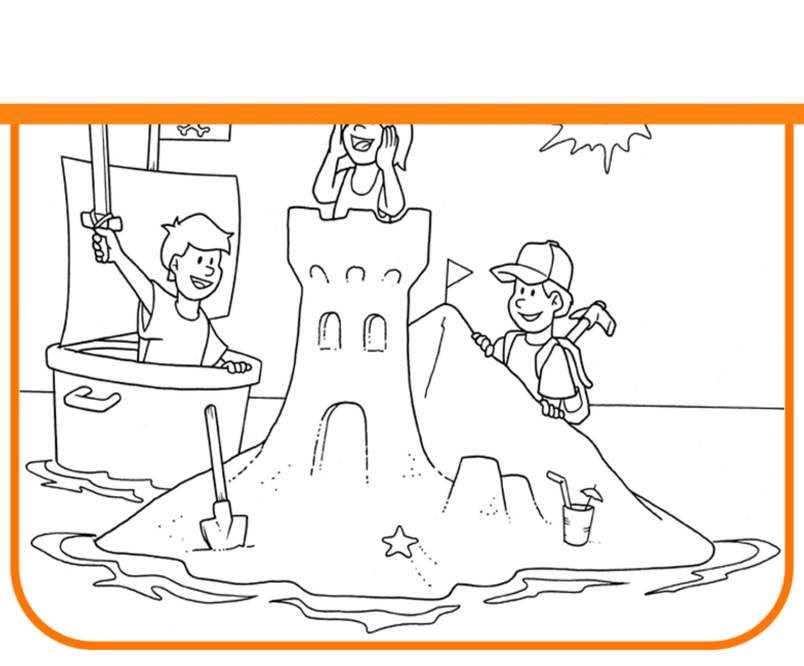

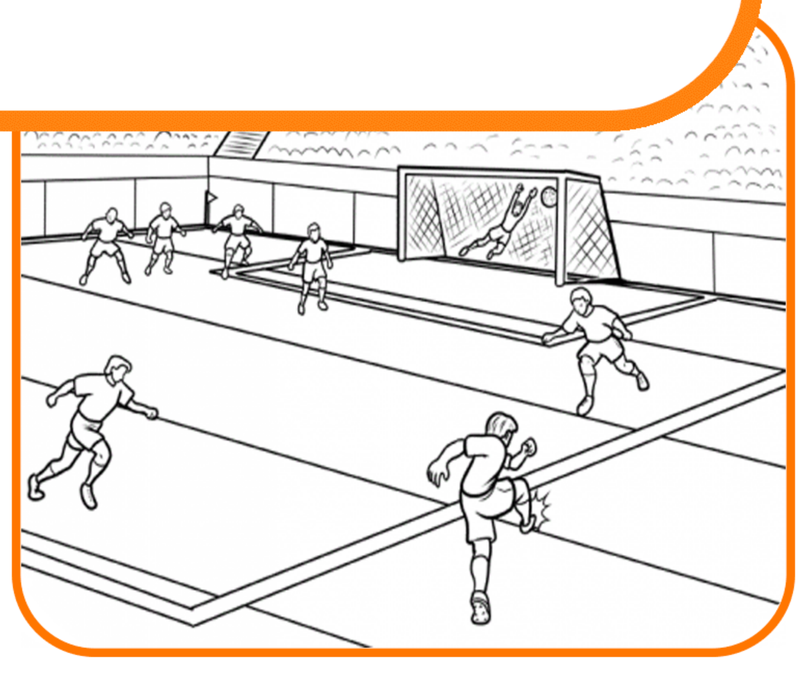

- Osserva i disegni e scrivi se si tratta di uno spazio aperto o chiuso.

Questa è una copia dimostrativa.
Tutti i nostri libri possono essere acquistati sul sito.

©Pianetabambini.it

....

Spazi aperti e spazi chiusi

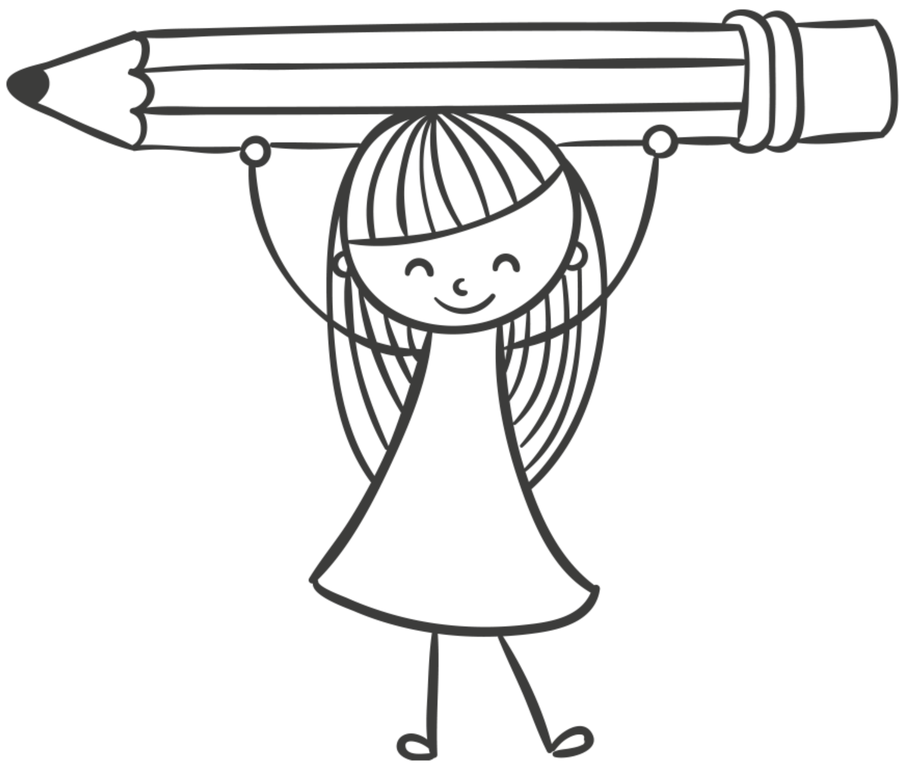

- Collega ogni luogo elencato alla tipologia a cui appartiene.

teatro

cartoleria

Questa è una copia dimostrativa.
Tutti i nostri libri possono essere acquistati sul sito.

©Pianetabambini.it

collina

palestra

parco giochi

Spazi aperti e spazi chiusi

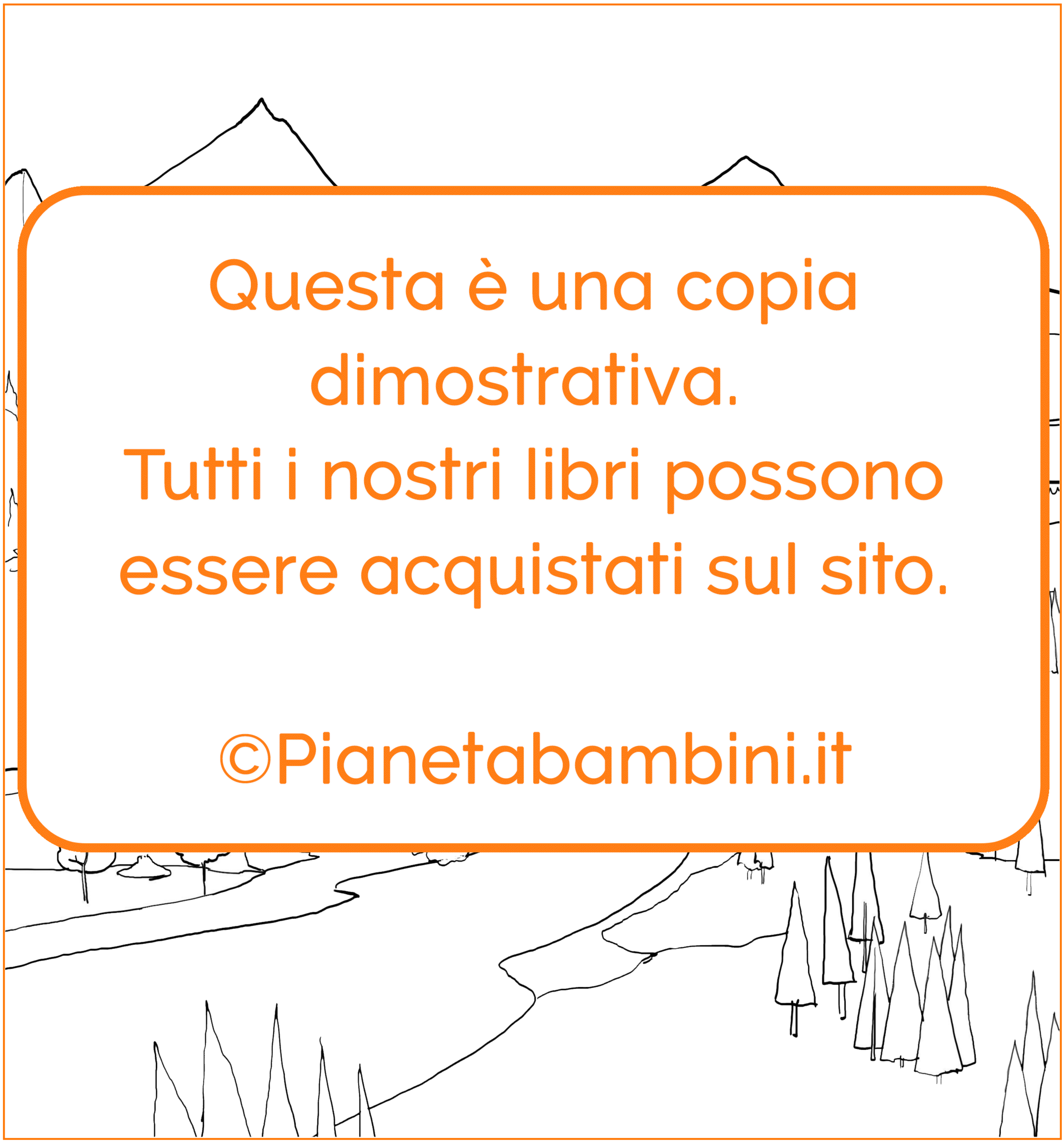

- Disegna almeno due spazi chiusi all'interno del seguente spazio aperto.

Questa è una copia dimostrativa.
Tutti i nostri libri possono essere acquistati sul sito.

©Pianetabambini.it

Spazi pubblici e privati

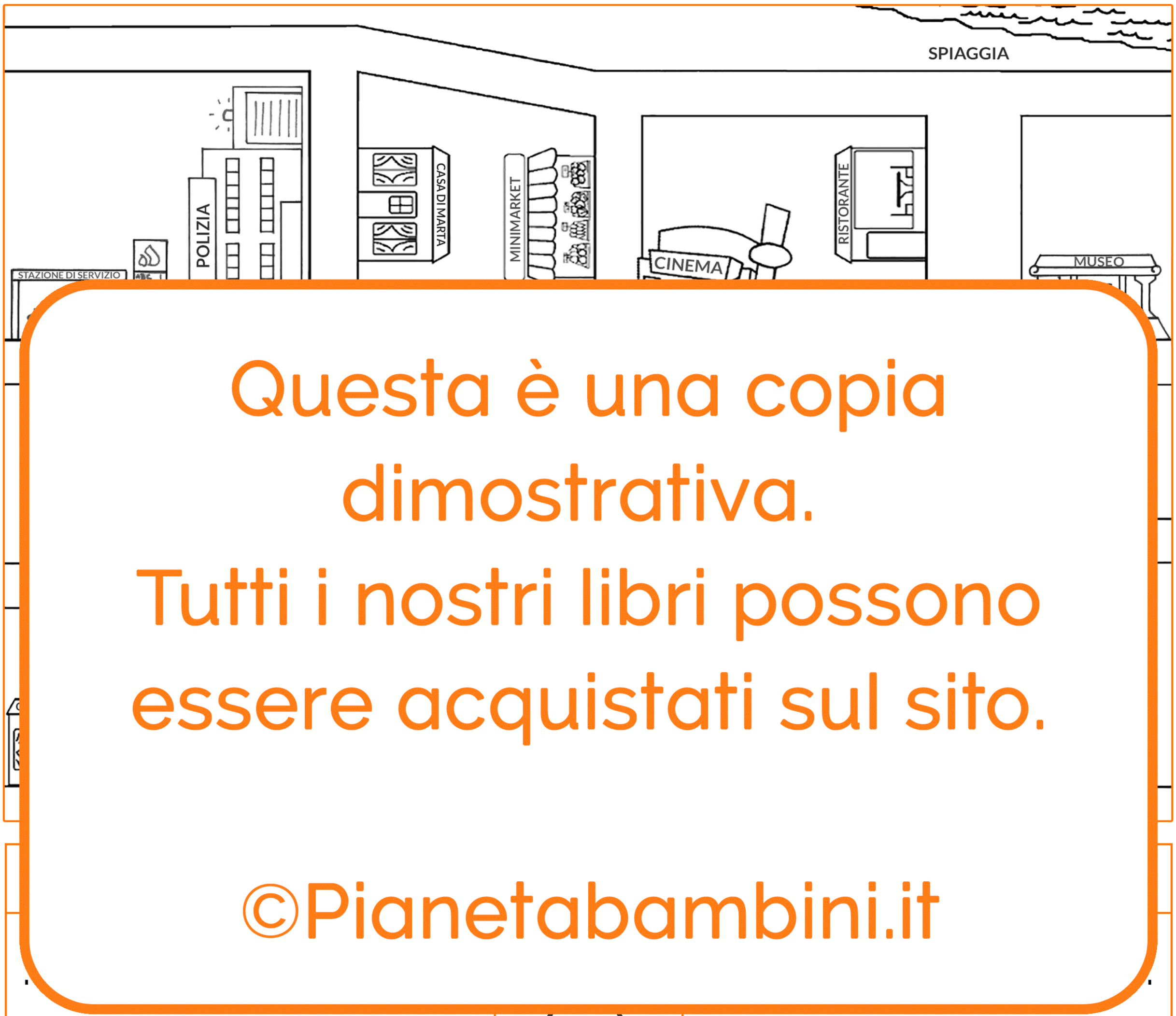

- Osserva i luoghi disegnati e collocali nella giusta tabella.

Questa è una copia dimostrativa.
Tutti i nostri libri possono essere acquistati sul sito.
©Pianetabambini.it

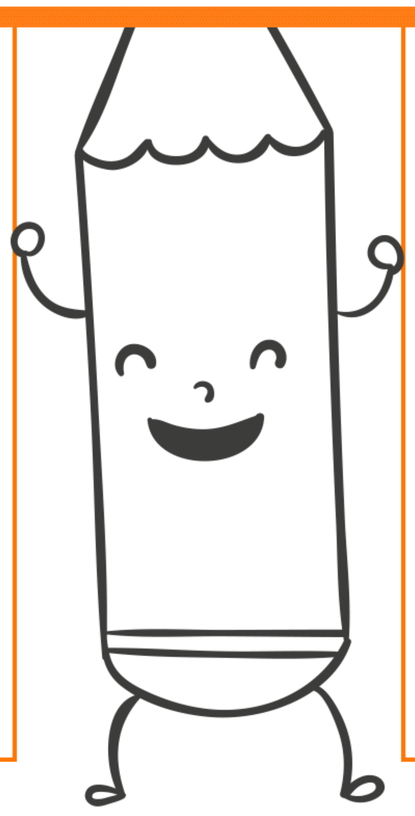

Spazi pubblici e privati

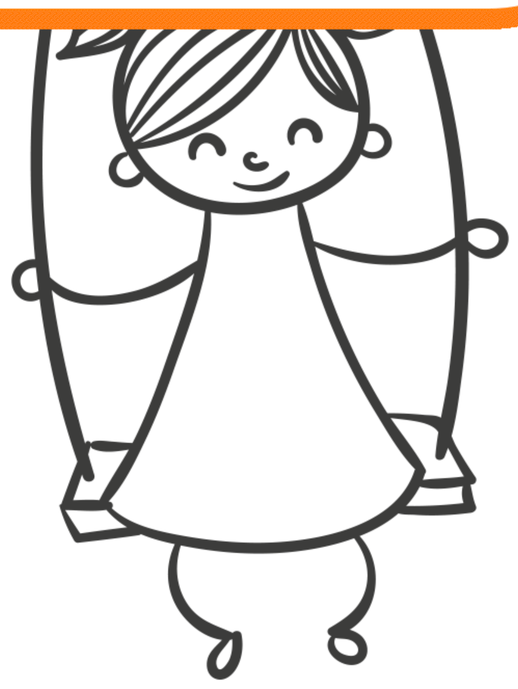

- Collega ogni luogo elencato alla tipologia a cui appartiene.

chiesa

la mia casa

Questa è una copia dimostrativa.
Tutti i nostri libri possono essere acquistati sul sito.

©Pianetabambini.it

bar

casa del compagno

parco

Spazi pubblici e privati

- Nei seguenti riquadri sono raffigurati quattro tipi di servizi pubblici. Scrivi nel rettangolo di sopra di cosa si tratta e più sotto a cosa serve.

. . . . . .

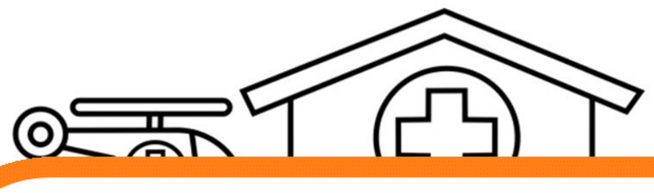

. . . . . .

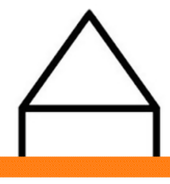

Questa è una copia dimostrativa.
Tutti i nostri libri possono essere acquistati sul sito.

©Pianetabambini.it

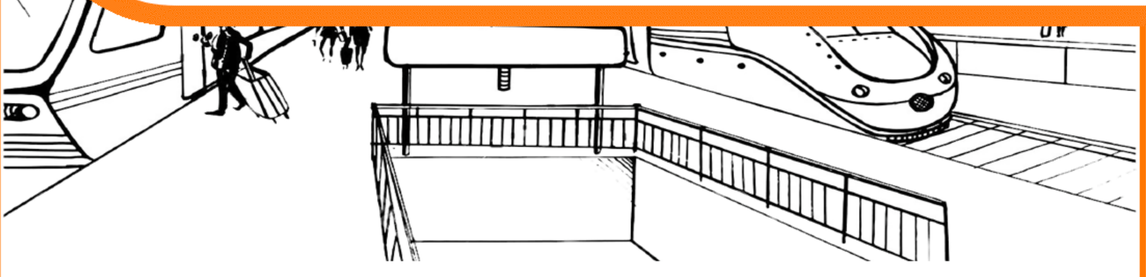

Serve per . . . . . .

. . . . . .

. . . . . .

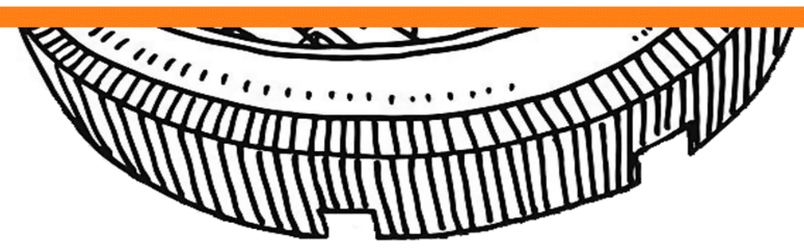

Serve per . . . . . .

. . . . . .

. . . . . .

Percorsi

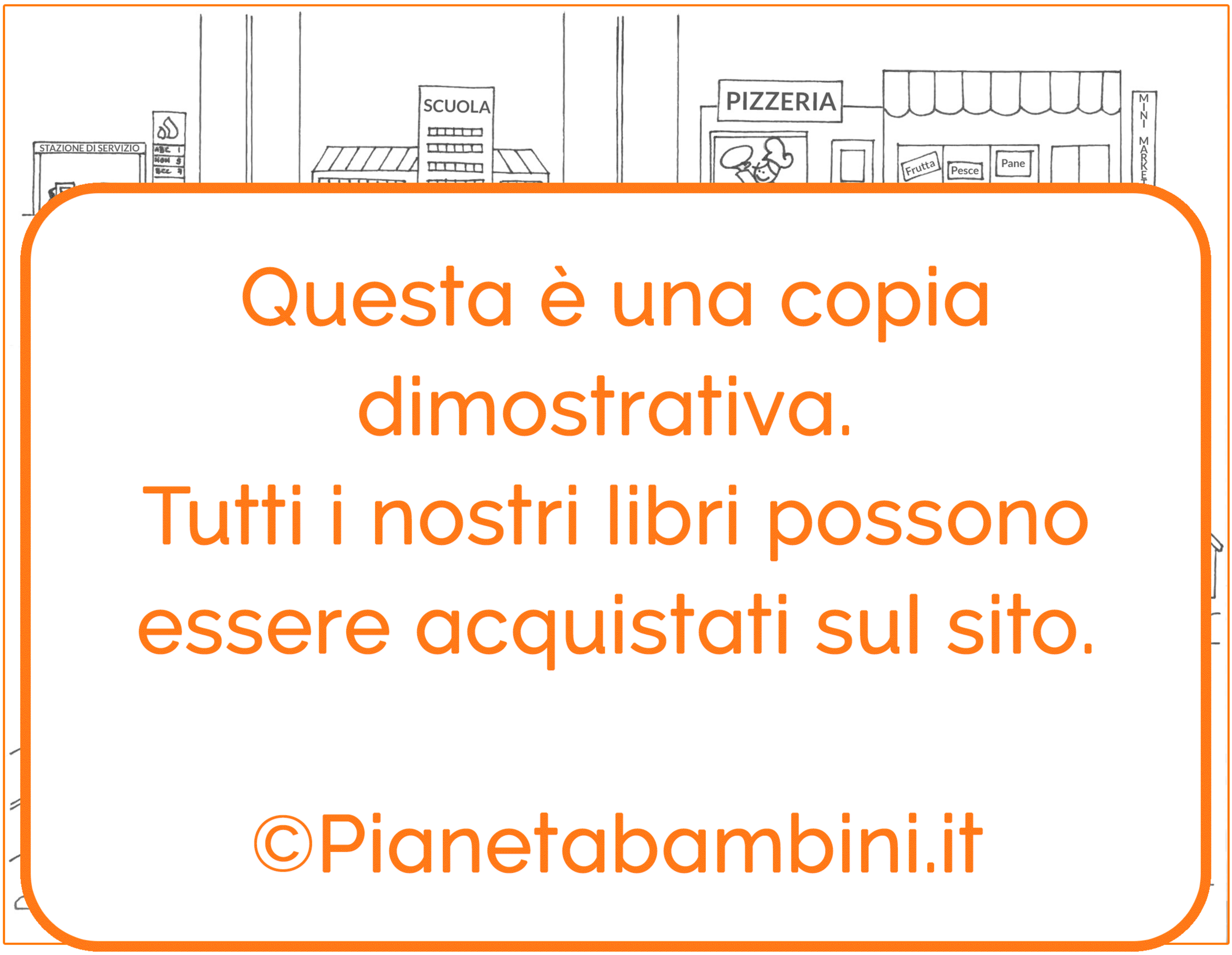

- Questo è il quartiere dove vive Marta. Traccia in **rosso** il percorso che Marta fa per andare a scuola e in **blu** quello per andare in chiesa e poi completa il testo che segue.

Questa è una copia dimostrativa.
Tutti i nostri libri possono essere acquistati sul sito.
©Pianetabambini.it

Per andare a scuola Marta esce di casa, gira a ..... e cammina dritta fino al ..... Attraversa a sinistra sulle ..... e poi riattraversa a destra e si trova davanti la scuola. Invece per andare in chiesa Marta esce di casa e gira a ....., poi gira nuovamente a ..... e prosegue dritto superando la caserma dei ..... All' incrocio attraversa la strada e si ritrova davanti la chiesa.

Percorsi

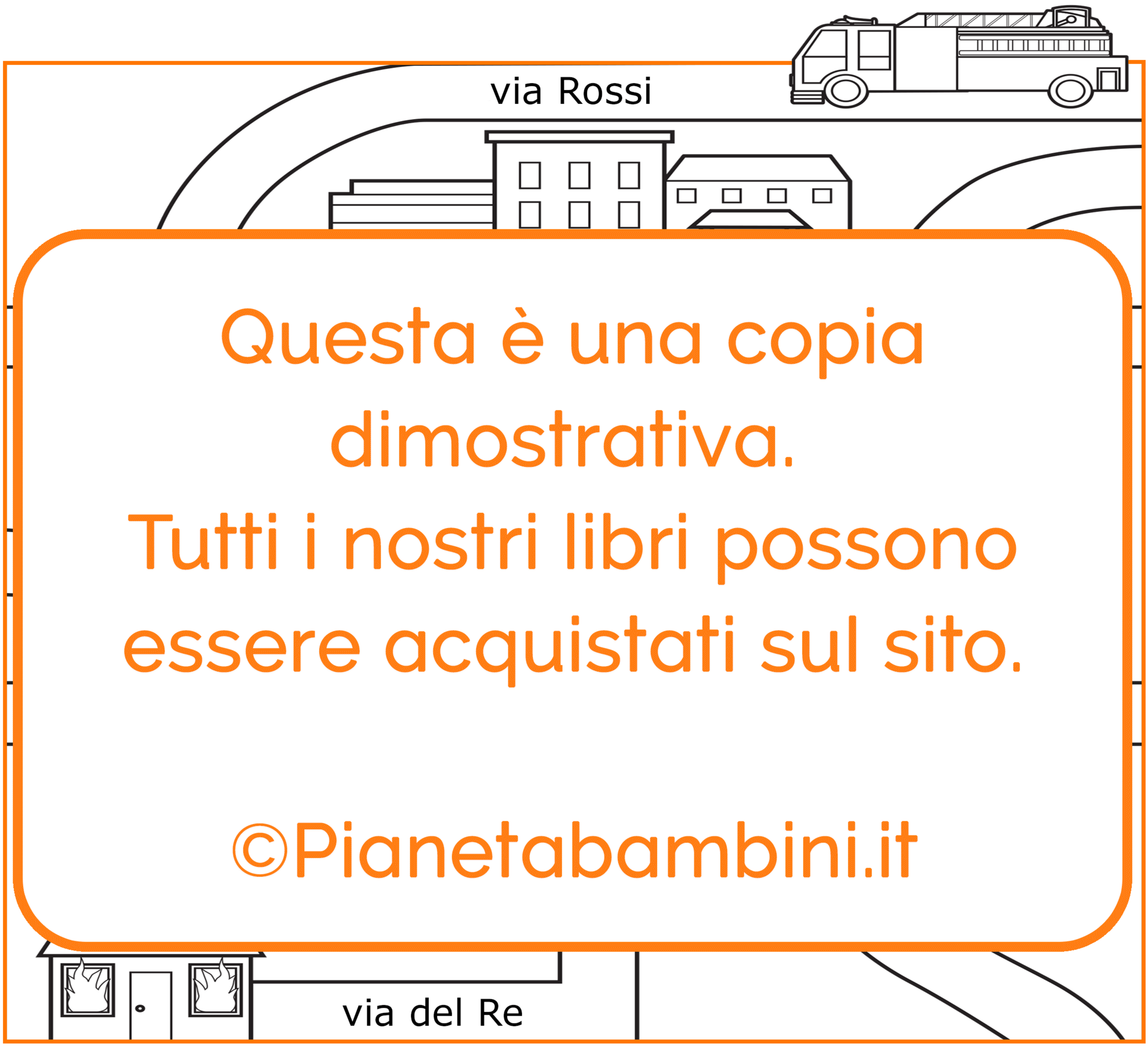

- Traccia il percorso che il camion dei pompieri dovrà fare per raggiungere la casa in fiamme e poi descrivilo.

Questa è una copia dimostrativa.
Tutti i nostri libri possono essere acquistati sul sito.
©Pianetabambini.it

Il camion dei pompieri dovrà percorrere tutta via .....

.....

.....

.....

Percorsi

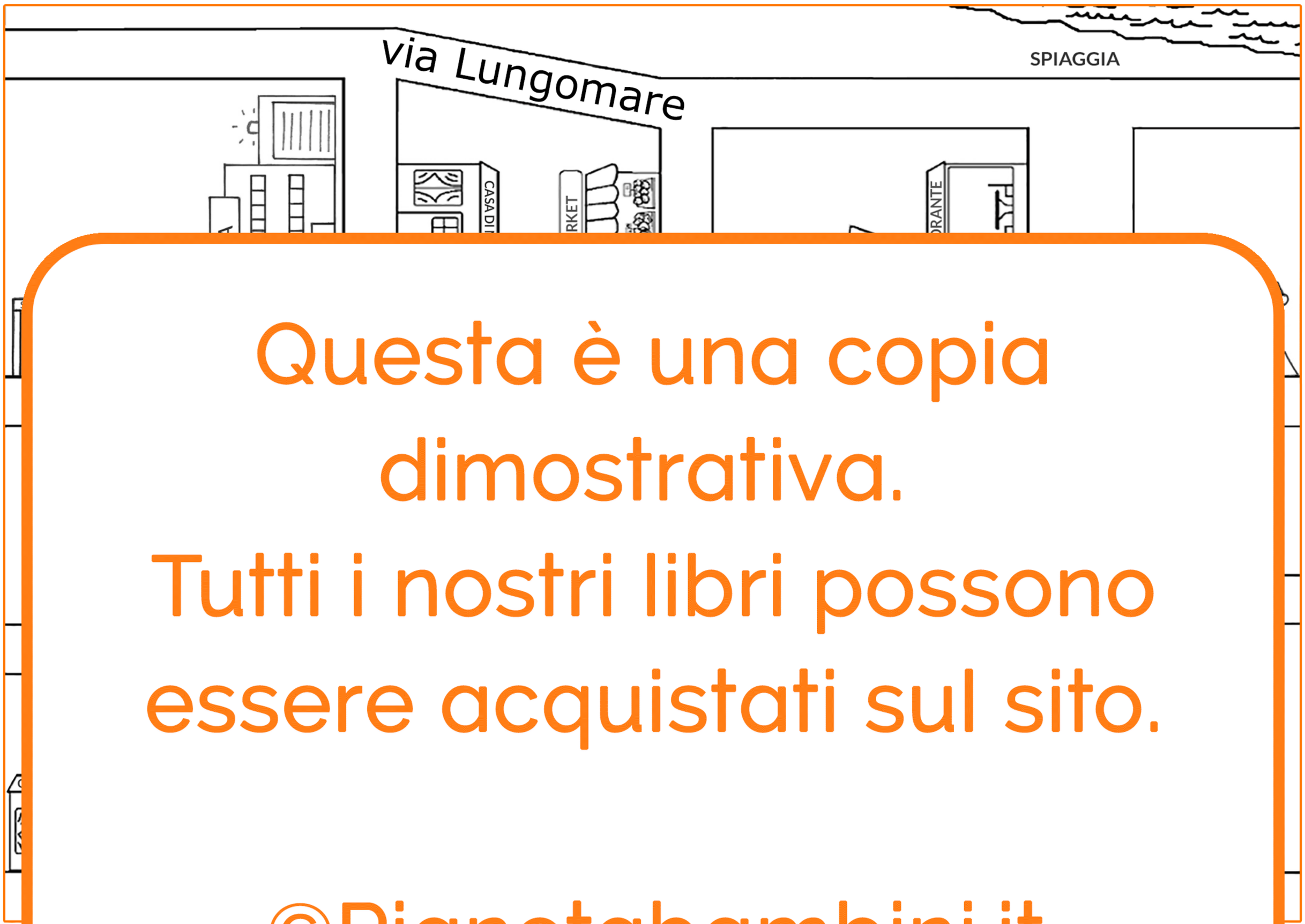

- Traccia con colori diversi e descrivi il percorso che Alessia, Marta e Giulia devono fare per andare al parco.

Questa è una copia dimostrativa.
Tutti i nostri libri possono essere acquistati sul sito.
©Pianetabambini.it

A . . . . . .

Marta esce di casa e si trova in via . . . . . .

. . . . . .

. . . . . .

Giulia esce di casa e si trova in via . . . . . .

. . . . . .

. . . . . .

Il reticolo

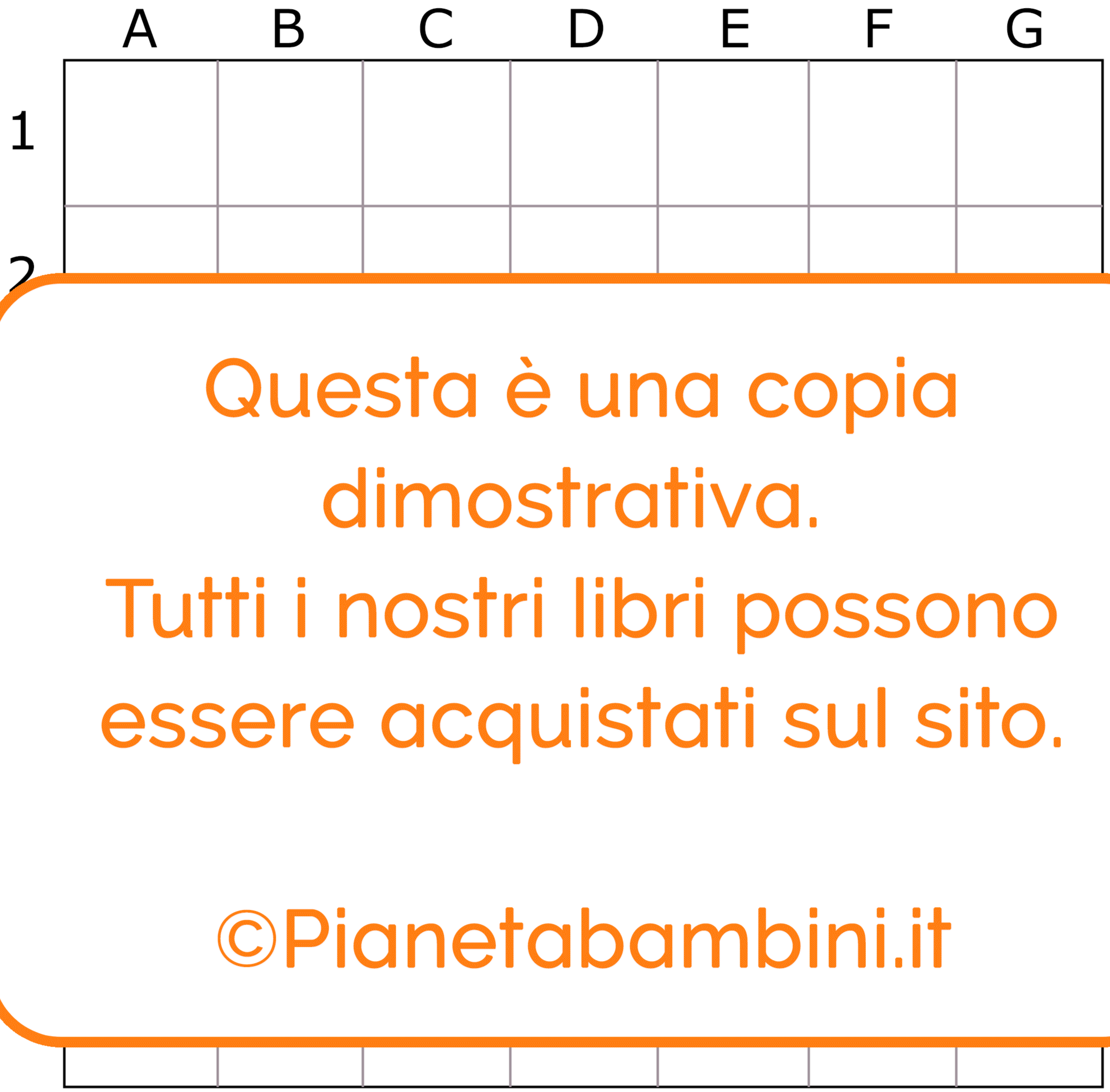

- Colora il reticolo seguendo le indicazioni.

Questa è una copia dimostrativa.
Tutti i nostri libri possono essere acquistati sul sito.

©Pianetabambini.it

(A-1)=BLU
(B-2)=ROSSO
(C-3)=VERDE
(D-7)=GIALLO
(D-4)=NERO
(G-4)=GIALLO
(C-4)=AZZURRO

(E-3)=VERDE
(D-5)=AZZURRO
(G-1)=BLU
(B-6)=ROSSO
(A-7)=BLU
(D-1)=GIALLO
(F-6)=ROSSO

(G-7)=BLU
(F-2)=ROSSO
(C-5)=VERDE
(E-4)=AZZURRO
(A-4)=GIALLO
(E-5)=VERDE
(D-3)=AZZURRO

Il reticolo

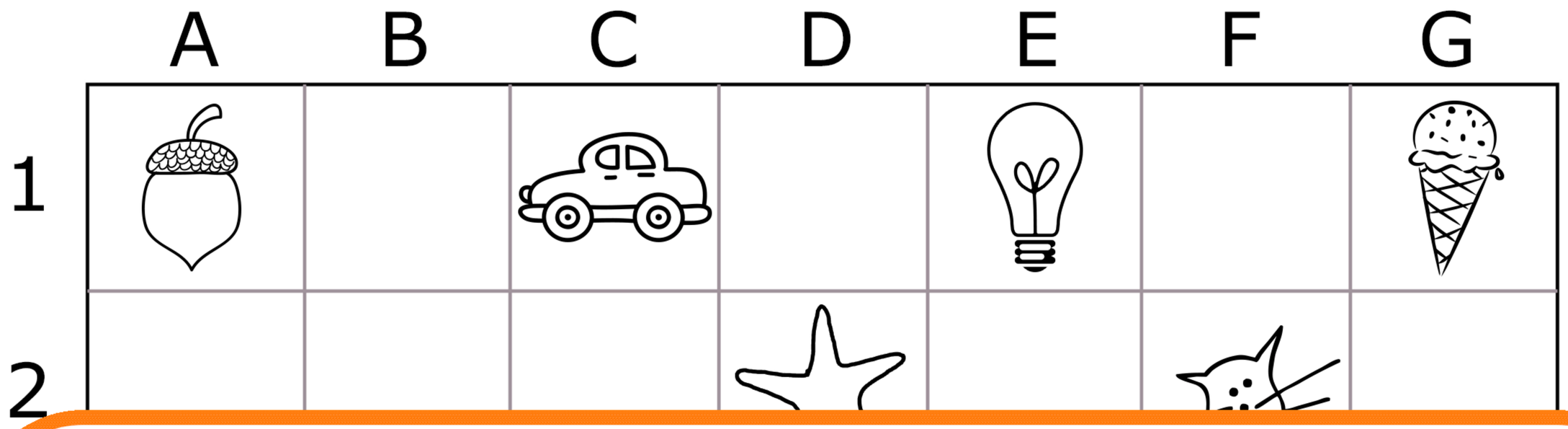

- Osserva il reticolo e scrivi cosa si trova nelle caselle indicate.

Questa è una copia dimostrativa.
Tutti i nostri libri possono essere acquistati sul sito.

©Pianetabambini.it

A-1= .....
C-3= .....
E-4= .....
E-6= .....
F-2= .....
A-6= .....
B-3= .....

G-7= .....
E-1= .....
C-5= .....
D-5= .....
D-4= .....
G-4= .....
A-7= .....

G-1= .....
C-6= .....
F-5= .....
D-7= .....
C-1= .....
G-5= .....
D-2= .....

Il reticolo

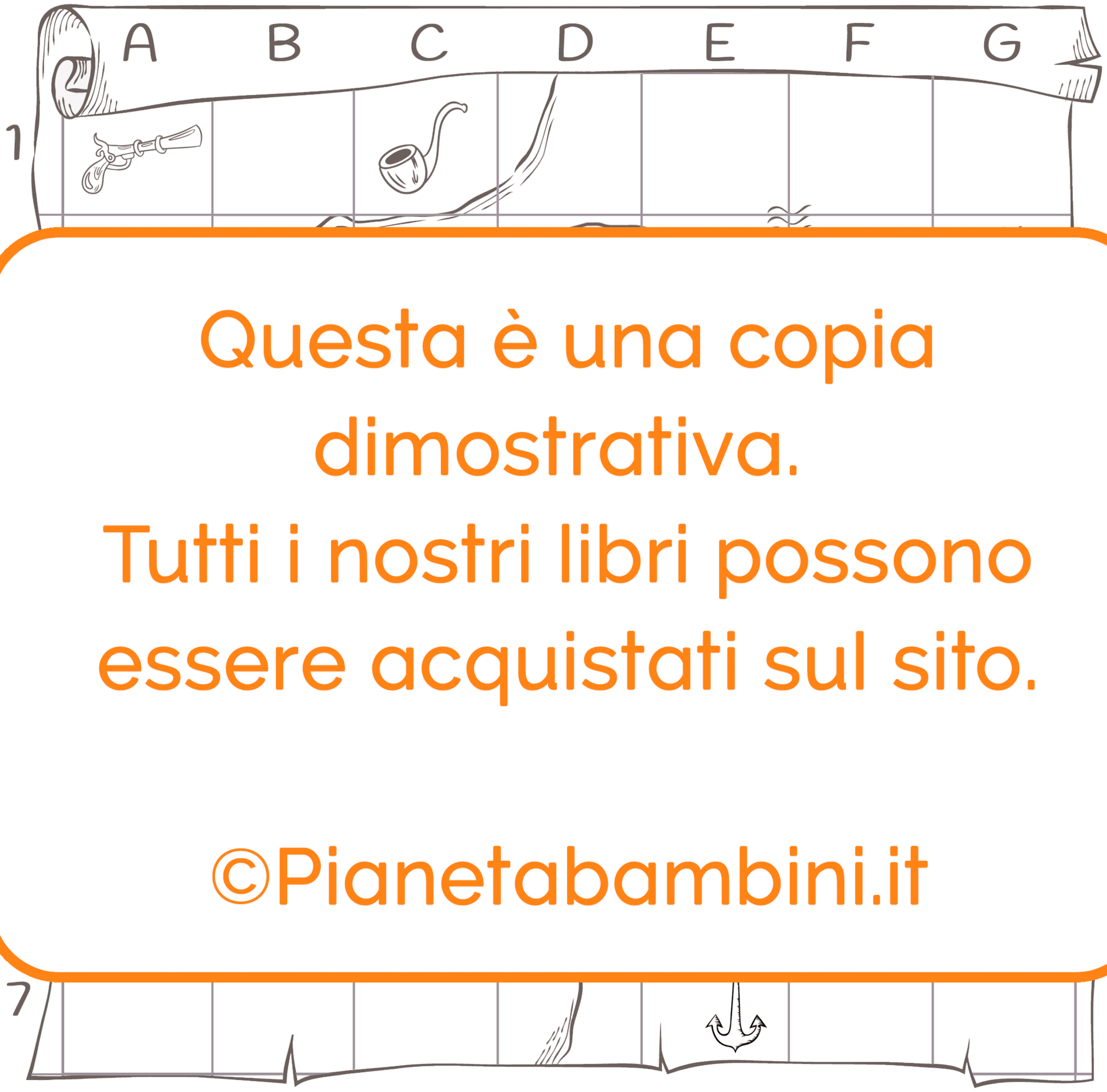

- Osserva la mappa del tesoro e scrivi le coordinate degli oggetti indicati.

Questa è una copia dimostrativa.
Tutti i nostri libri possono essere acquistati sul sito.

©Pianetabambini.it

Nave dei pirati = ...
Bottiglia con mappa = ...
Cannocchiale = ...
Pipa = ...
Chiavi = ...

Tesoro = ...
Ancora = ...
Pistola = ...
Uncino = ...
Barile = ...

I paesaggi

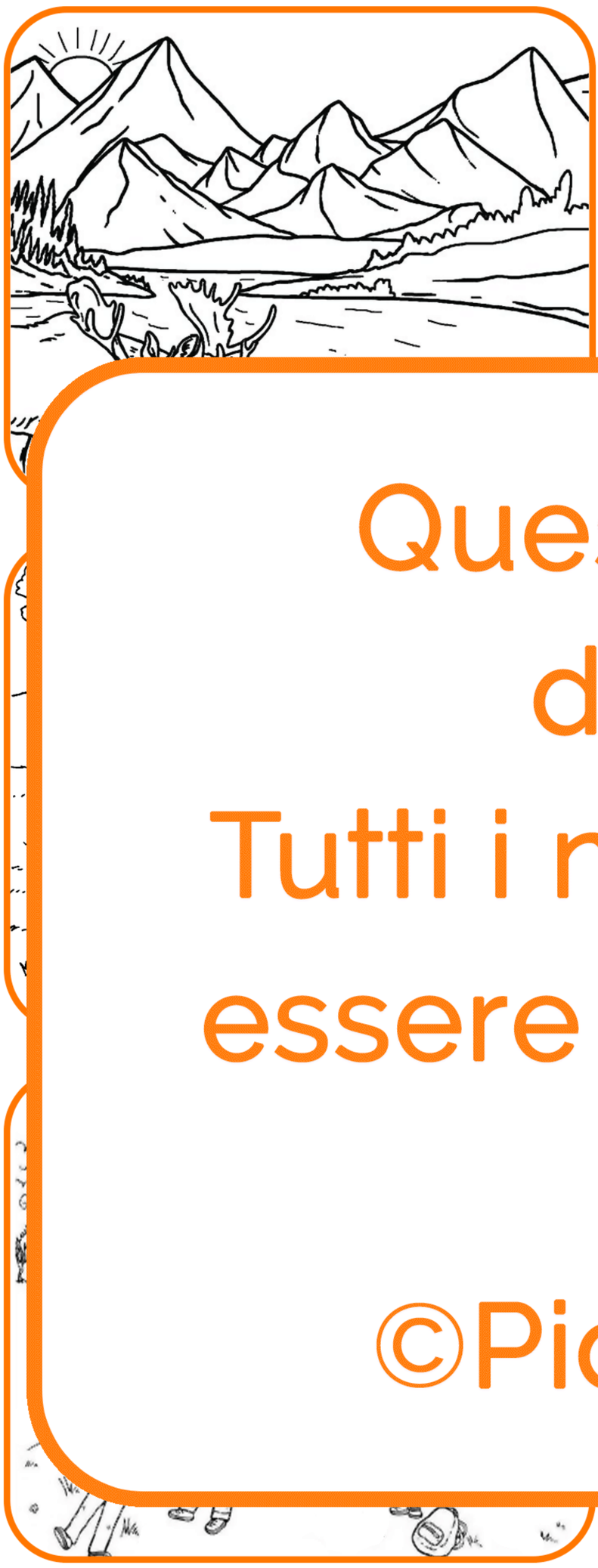

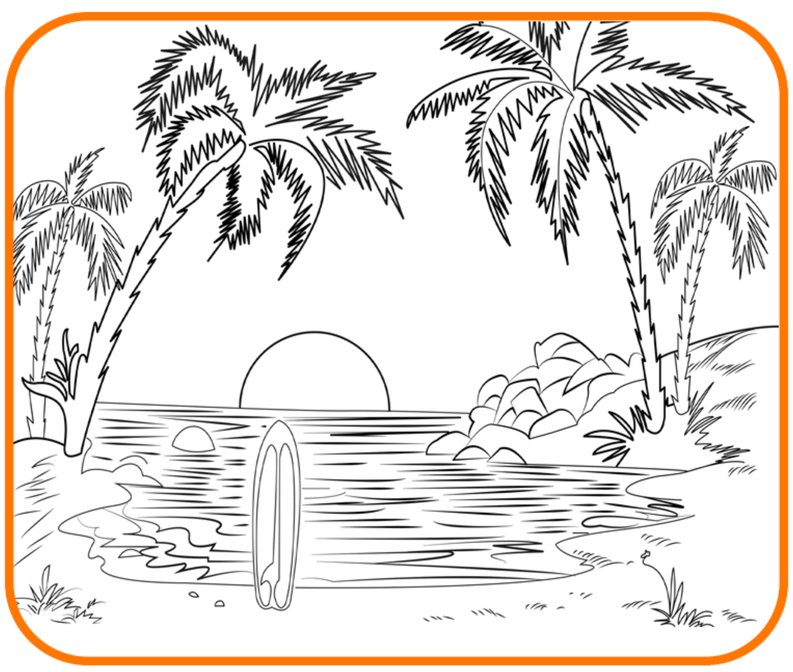

- Collega ogni disegno al nome del paesaggio che rappresenta.

Questa è una copia dimostrativa.
Tutti i nostri libri possono essere acquistati sul sito.

©Pianetabambini.it

I paesaggi

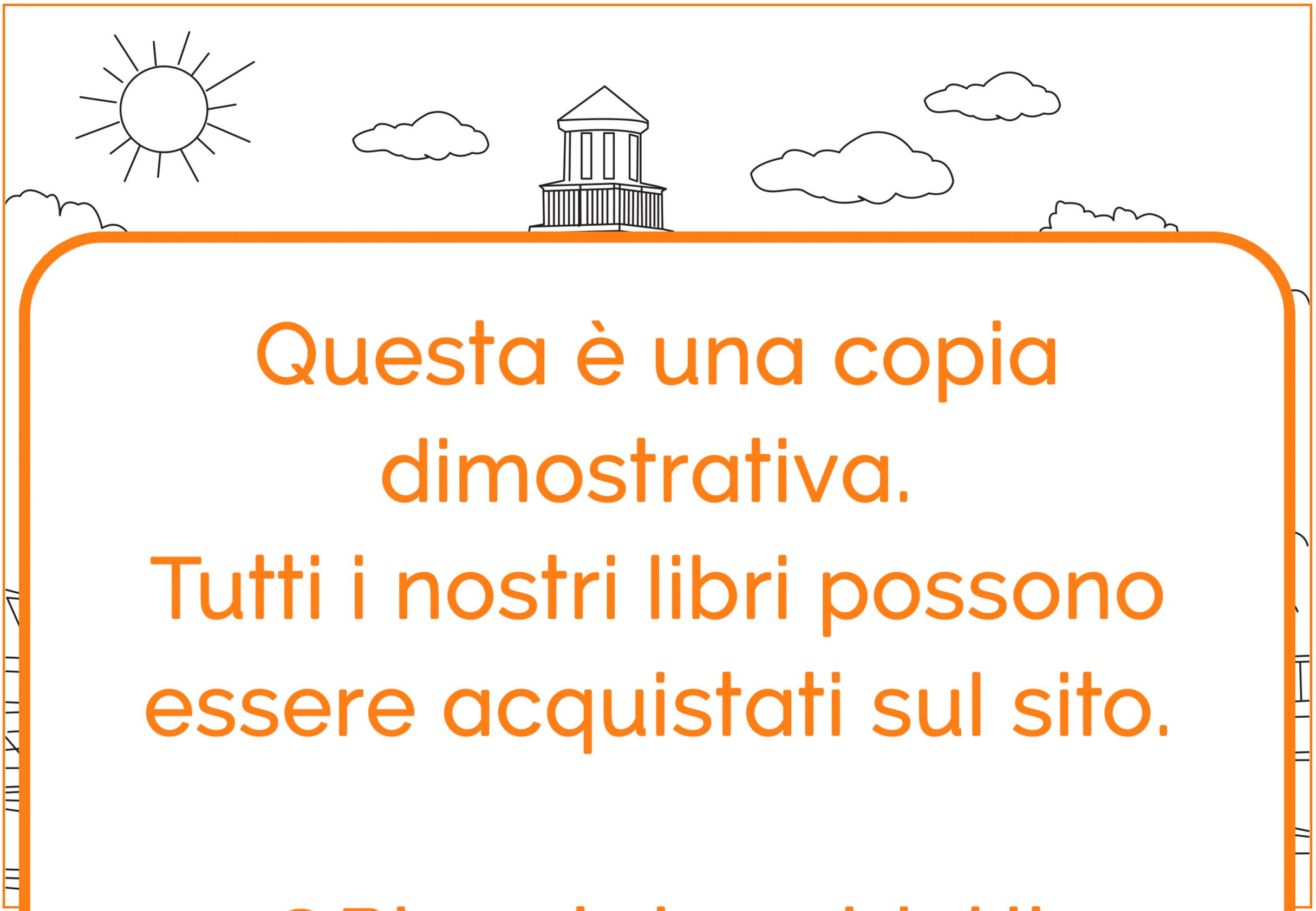

- Osserva il paesaggio e segna con una X gli elementi che riesci ad individuare.

Questa è una copia dimostrativa.
Tutti i nostri libri possono essere acquistati sul sito.
©Pianetabambini.it

- ☐ albero
- ☐ imbarcazione
- ☐ aereo
- ☐ casa
- ☐ campo coltivato
- ☐ sole
- ☐ automobile
- ☐ collina
- ☐ nuvola
- ☐ faro
- ☐ strada
- ☐ porto

I paesaggi

- Incolla una foto o disegna il luogo dove vivi e poi completa il testo.

Questa è una copia dimostrativa.
Tutti i nostri libri possono essere acquistati sul sito.
©Pianetabambini.it

Il
È
L

Vicino casa mia c'è: ☐ l'ospedale ☐ la farmacia ☐ la chiesa

☐ il fruttivendolo ☐ la palestra ☐ la panetteria ☐ l'edicola

☐ il supermercato ☐ il bar ☐ la scuola ☐ il cinema

Mi piace il luogo dove abito perché .....

.....

Preferirei che dove abito ci fosse anche .....

.....

La montagna

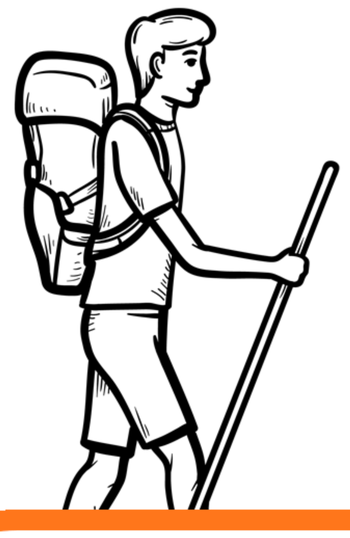

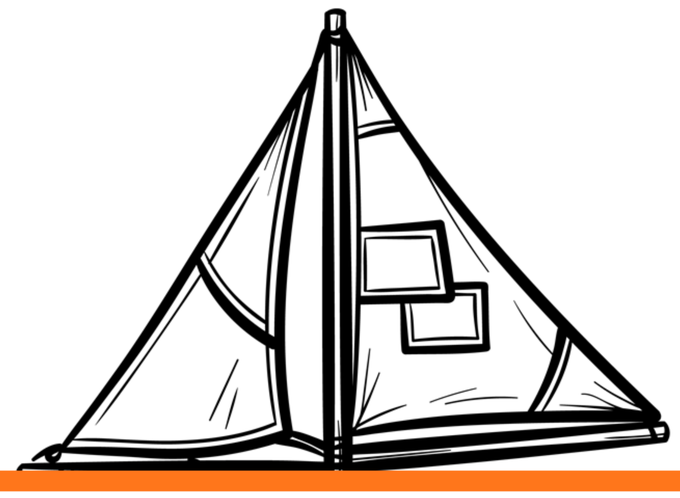

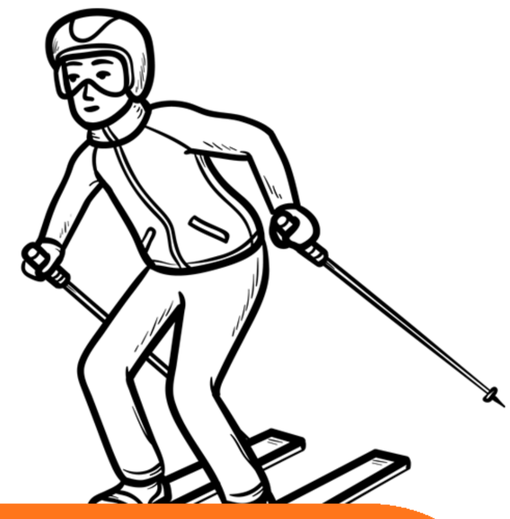

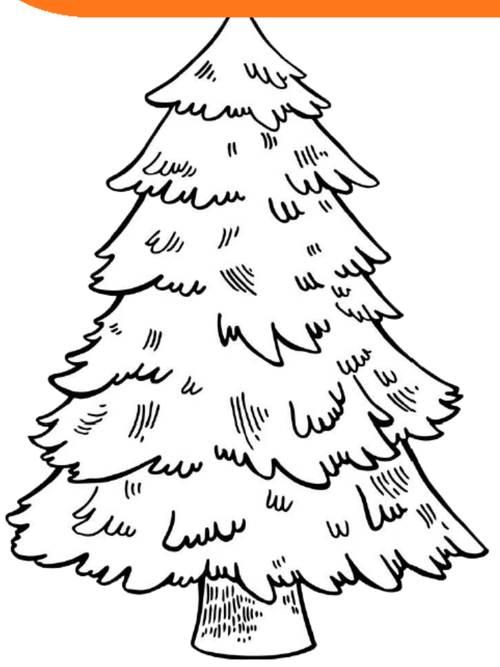

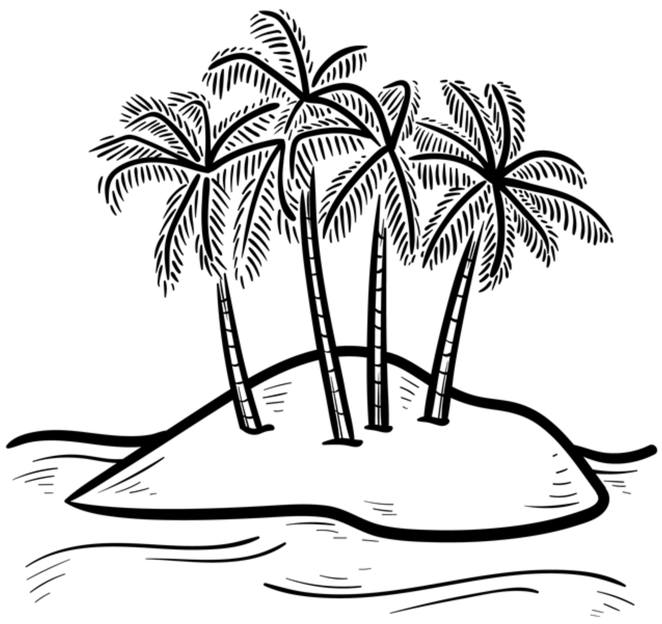

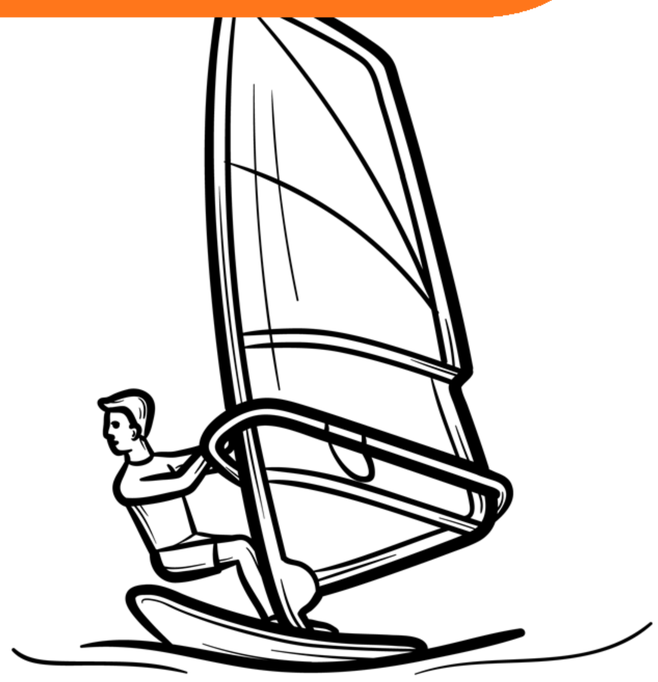

- Segna con una **X** solo gli elementi che puoi trovare in montagna.

Questa è una copia dimostrativa.
Tutti i nostri libri possono essere acquistati sul sito.

©Pianetabambini.it

La montagna

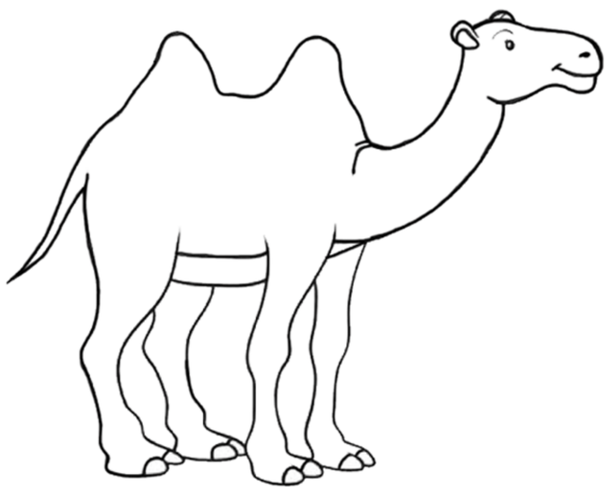

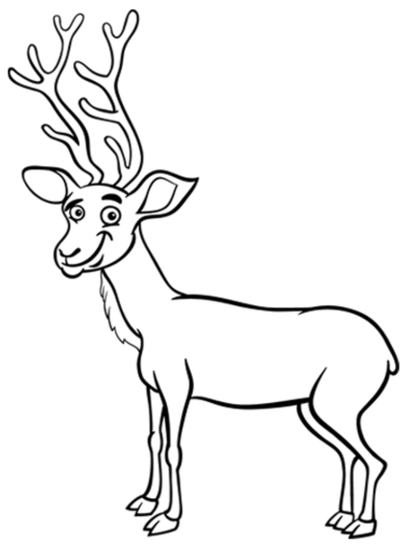

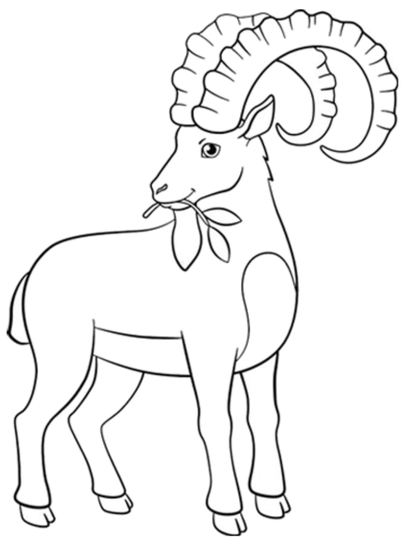

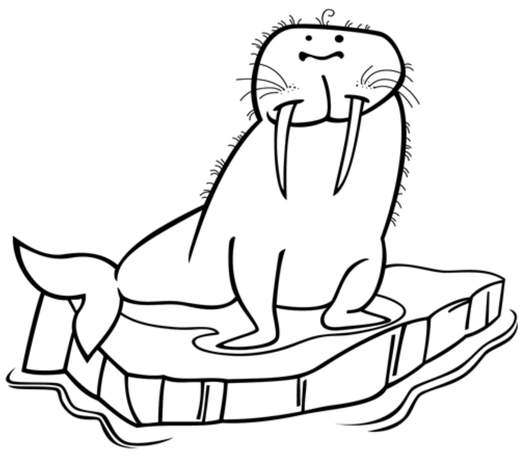

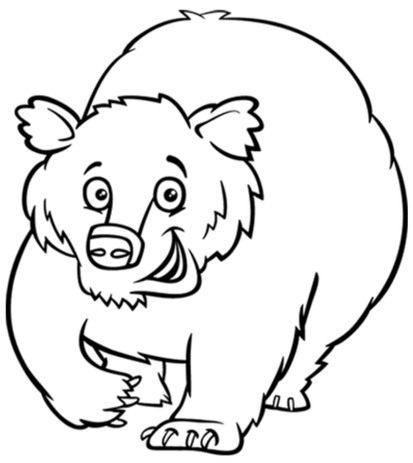

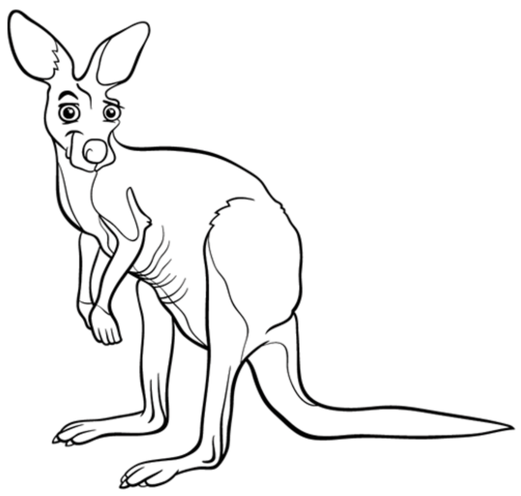

- Segna con una **X** solo gli animali che puoi trovare in montagna.

Questa è una copia dimostrativa.
Tutti i nostri libri possono essere acquistati sul sito.

©Pianetabambini.it

La montagna

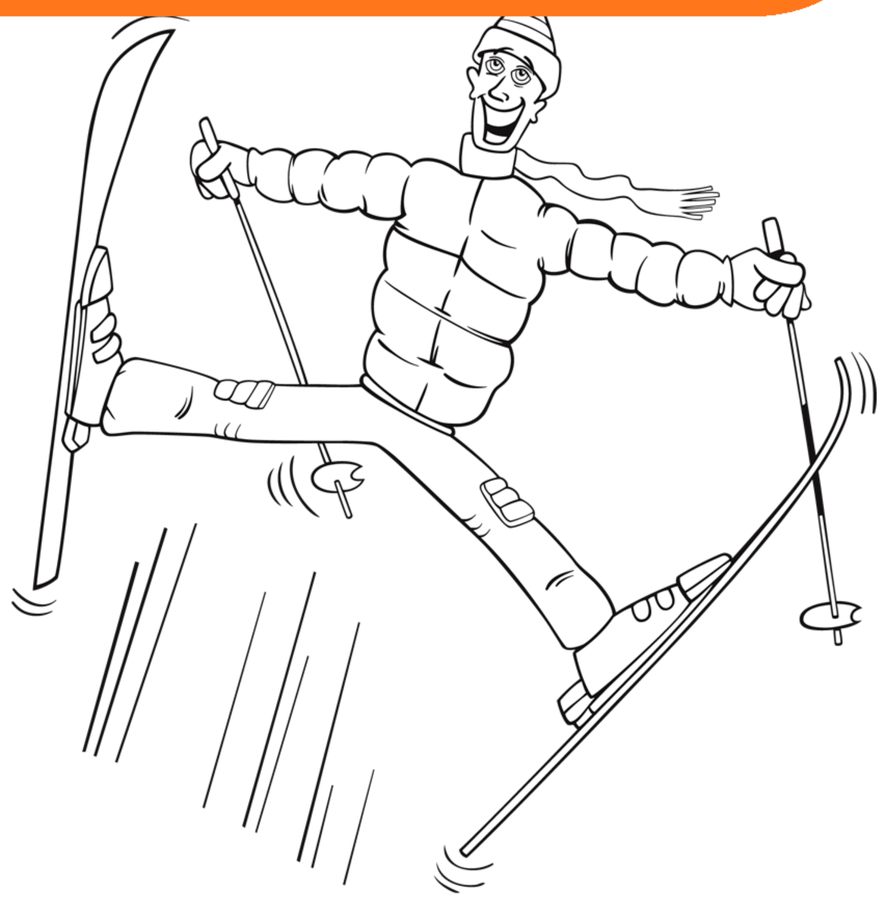

- Nella lista di sinistra sono elencati alcuni elementi tipici di un paesaggio di montagna. Collega ognuno di loro alla corrispondente tipologia.

ABETE

CIMA

STRADA

FUNIVIA

Questa è una copia dimostrativa.
Tutti i nostri libri possono essere acquistati sul sito.

©Pianetabambini.it

La collina

- Collega ogni elemento al giusto riquadro.

VETTA

Questa è una copia dimostrativa.
Tutti i nostri libri possono essere acquistati sul sito.

©Pianetabambini.it

FATTORIA

GHIACCIAIO

VIGNETO

La collina

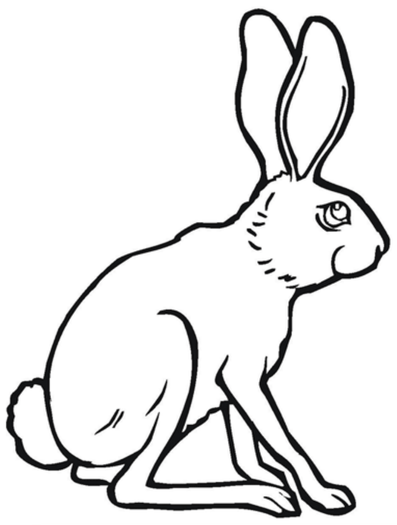

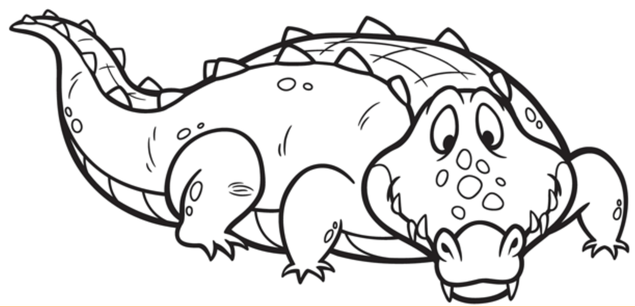

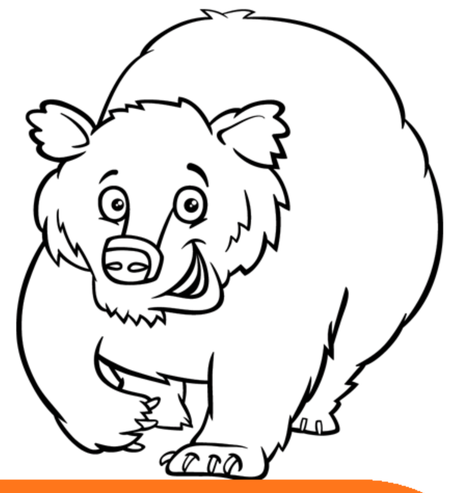

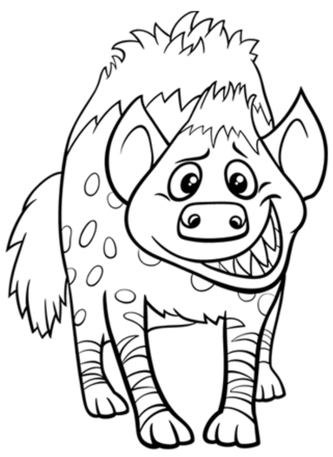

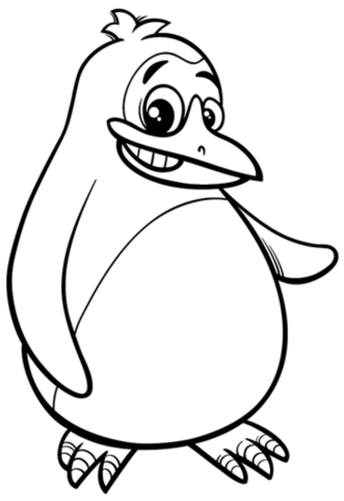

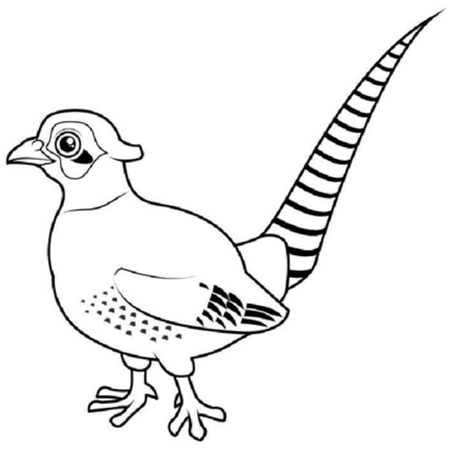

- Segna con una **X** solo gli animali che puoi trovare in collina.

Questa è una copia dimostrativa.
Tutti i nostri libri possono essere acquistati sul sito.

©Pianetabambini.it

La collina

- Indica con una crocetta la risposta giusta.

1. Le cime delle colline sono...

- ☐ appuntite.
- ☐ arrotondate.
- ☐ piatte.

2

3

4

Questa è una copia dimostrativa.
Tutti i nostri libri possono essere acquistati sul sito.
©Pianetabambini.it

- ☐ grandi città e piccoli paesi.

5. Nel paesaggio di collina ci sono...

- ☐ tanti elementi naturali.
- ☐ tanti elementi artificiali.
- ☐ tanti elementi naturali quanti artificiali.

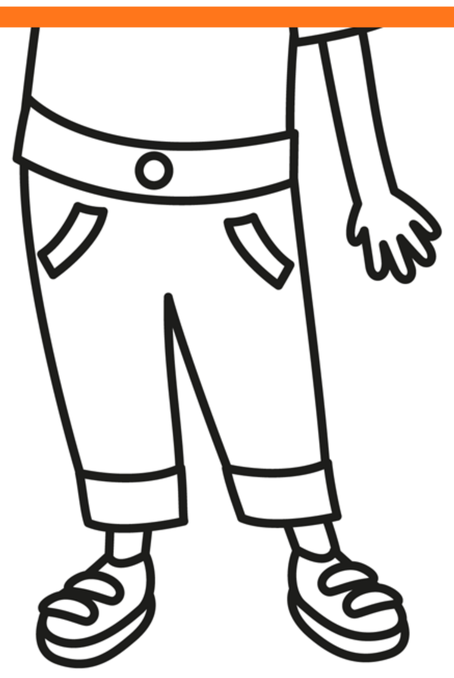

La pianura

- Collega ogni elemento al giusto riquadro.

BAITA

GHIACCIAIO

ALLEVAMENTO

AEROPORTO

Questa è una copia dimostrativa.
Tutti i nostri libri possono essere acquistati sul sito.

©Pianetabambini.it

La pianura

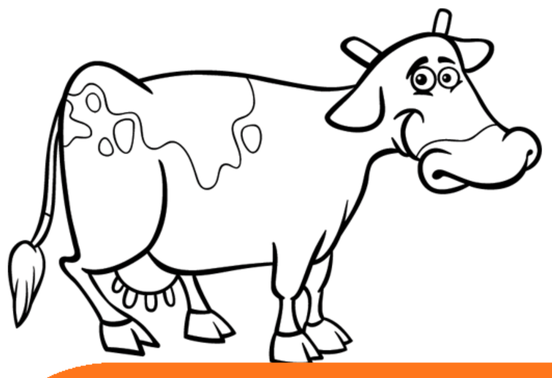

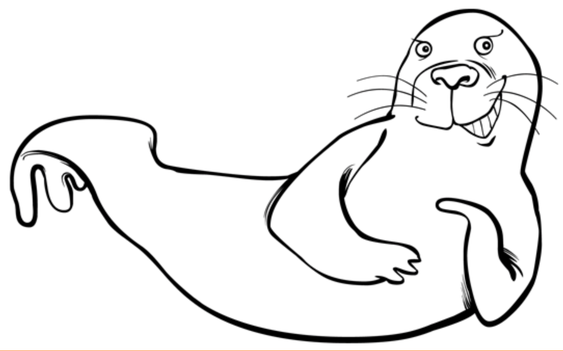

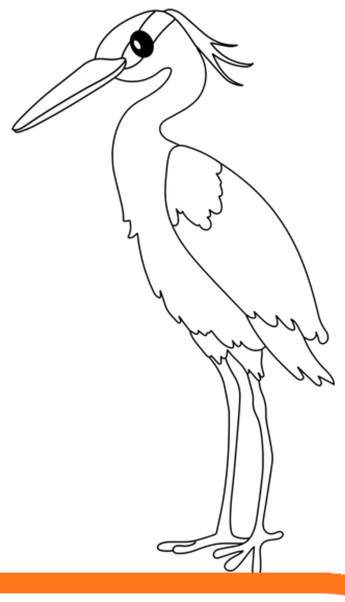

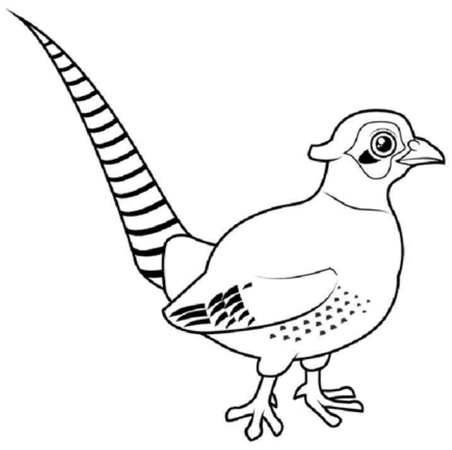

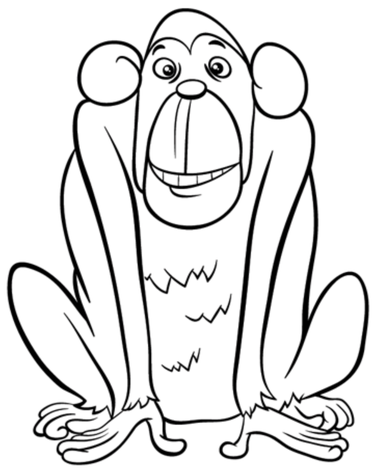

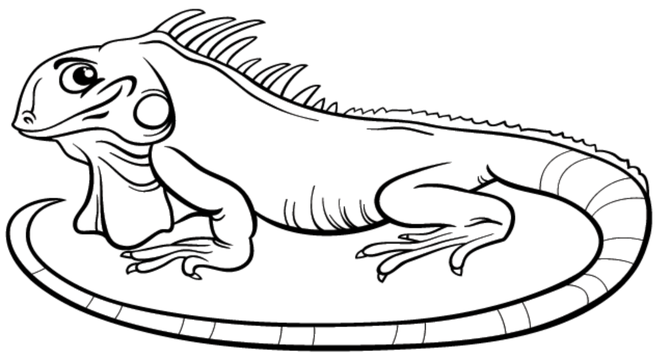

- Segna con una **X** solo gli animali che puoi trovare in pianura.

Questa è una copia dimostrativa.
Tutti i nostri libri possono essere acquistati sul sito.

©Pianetabambini.it

La pianura

- Indica con una crocetta la risposta giusta.

1.

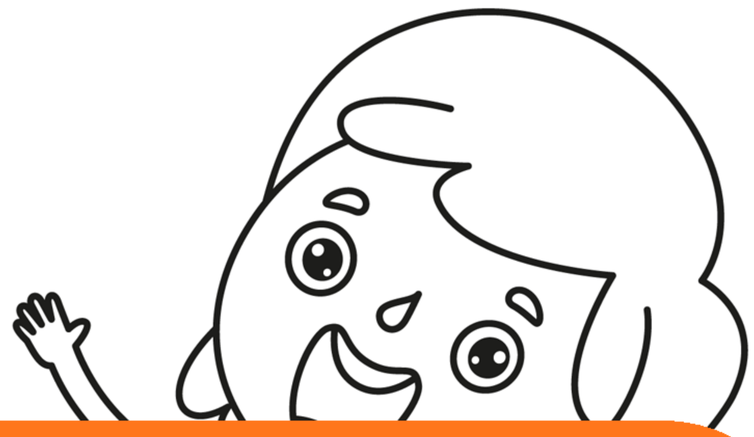

La pianura è una vasta distesa di terreno...

- ☐ con cime appuntite.
- ☐ con cime arrotondate.
- ☐ senza rilievi.

2

3

4

Questa è una copia dimostrativa.
Tutti i nostri libri possono essere acquistati sul sito.
©Pianetabambini.it

- ☐ torrenti.

5. Osservando il paesaggio di una città in pianura notiamo...

- ☐ tanti elementi naturali.
- ☐ tanti elementi artificiali.
- ☐ pochi elementi artificiali.

Il mare

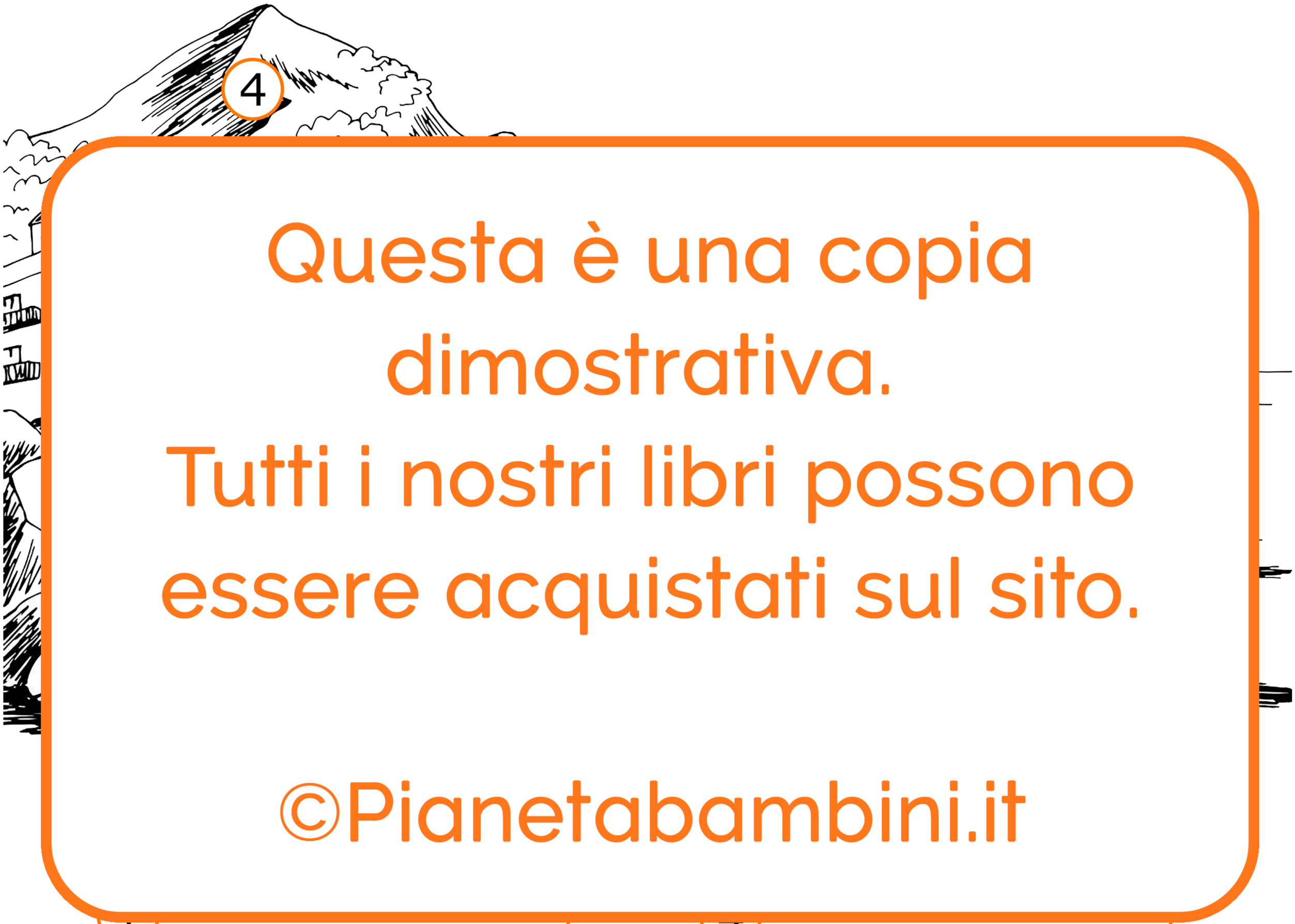

- Osserva il disegno e scrivi tu il nome degli elementi numerati. Poi colora in blu le etichette con gli elementi naturali e in rosso quelle con gli elementi artificiali.

Questa è una copia dimostrativa.
Tutti i nostri libri possono essere acquistati sul sito.

©Pianetabambini.it

1 .....

4 .....

2 .....

5 .....

3 .....

6 .....

Il mare

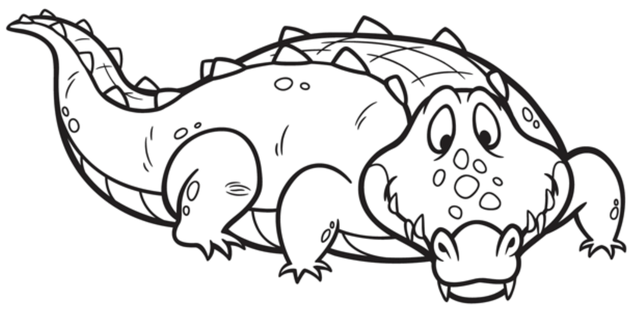

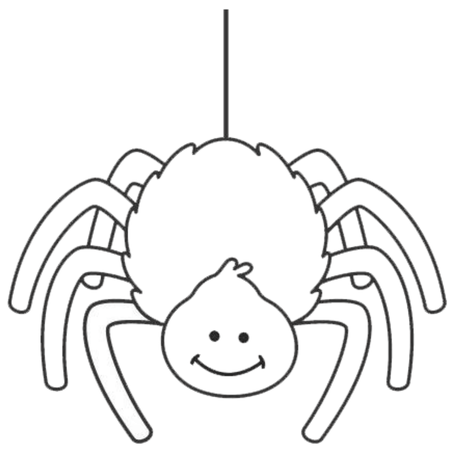

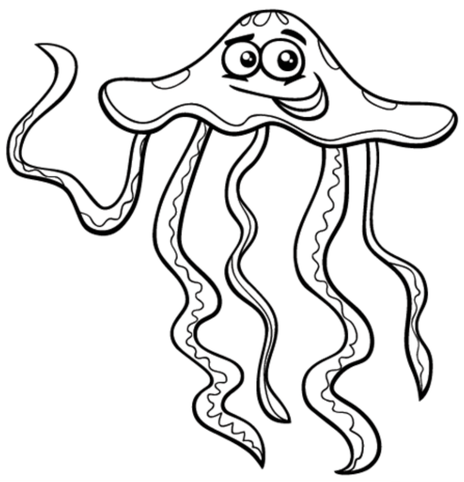

- Segna con una **X** solo gli animali che vivono in mare o sulle coste.

Questa è una copia dimostrativa.
Tutti i nostri libri possono essere acquistati sul sito.

©Pianetabambini.it

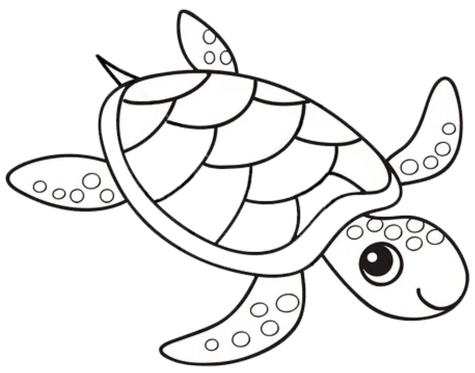

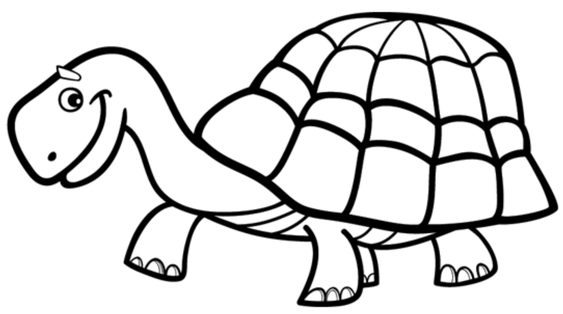

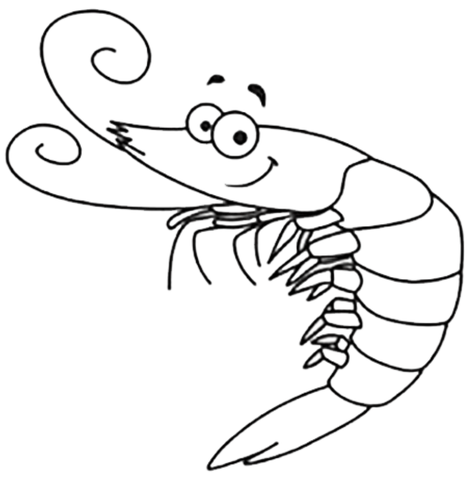

Il mare

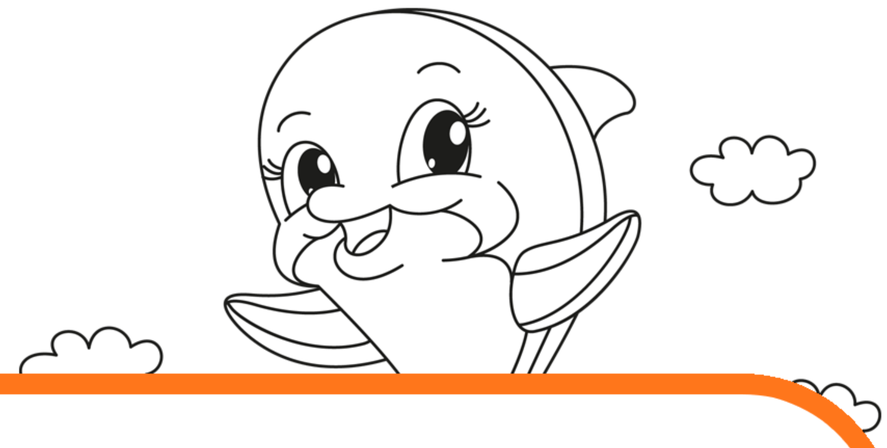

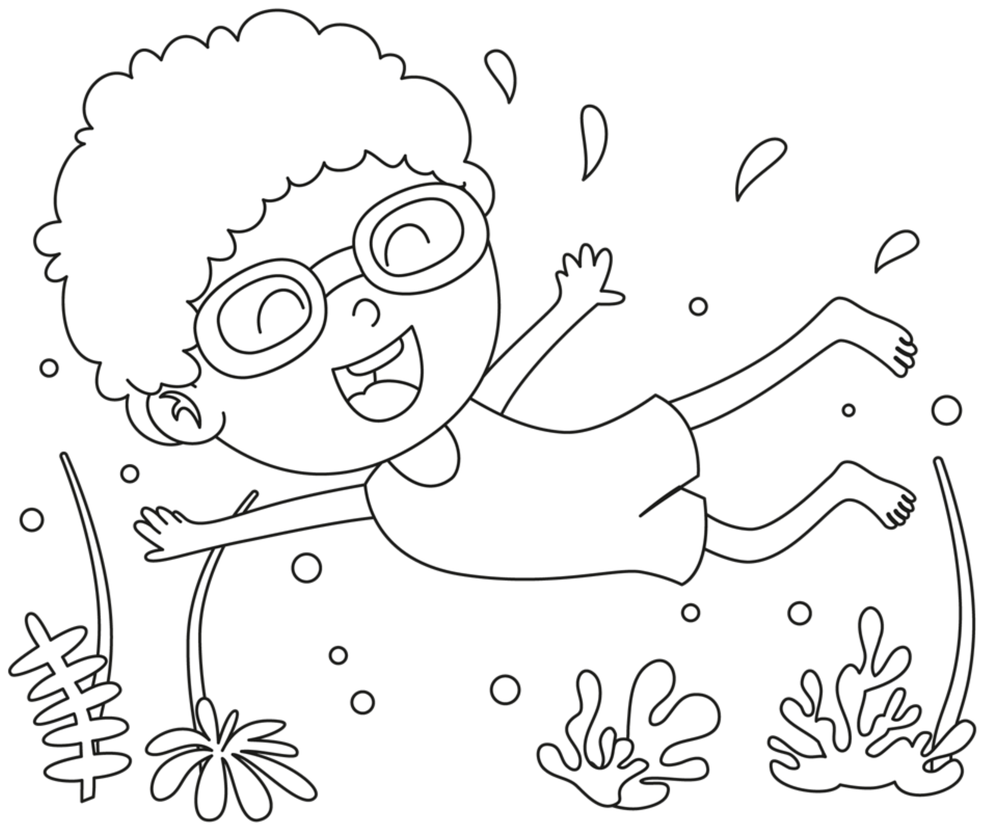

- Nella lista di sinistra sono elencati alcuni elementi tipici di un paesaggio di mare. Collega ognuno di loro alla corrispondente tipologia.

OMBRELLONE

Questa è una copia dimostrativa.
Tutti i nostri libri possono essere acquistati sul sito.

©Pianetabambini.it

MOLO

CASE

ISOLA

Elementi naturali e antropici

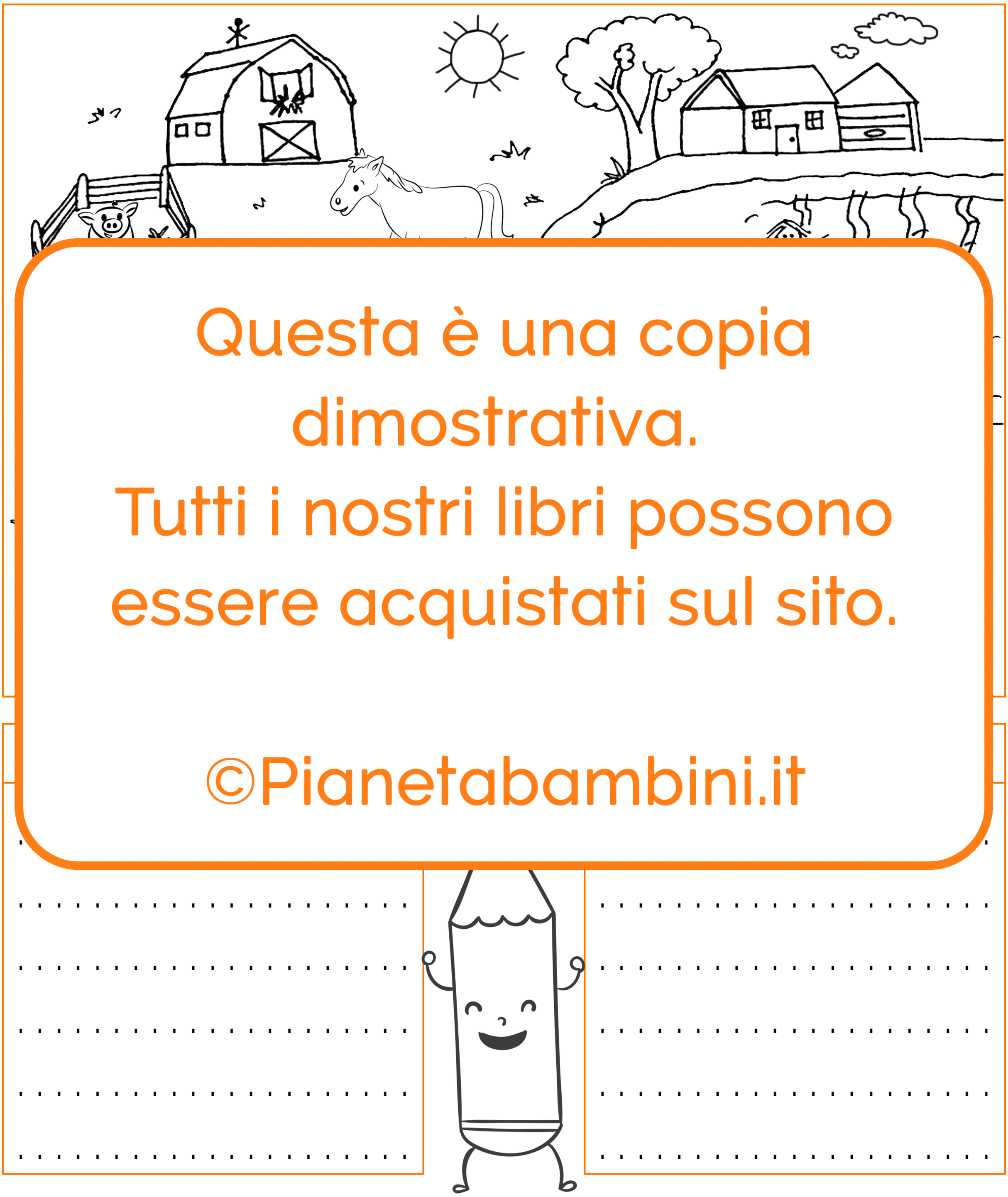

- Osserva il disegno e completa le tabelle.

Questa è una copia dimostrativa.
Tutti i nostri libri possono essere acquistati sul sito.

©Pianetabambini.it

Elementi naturali e antropici

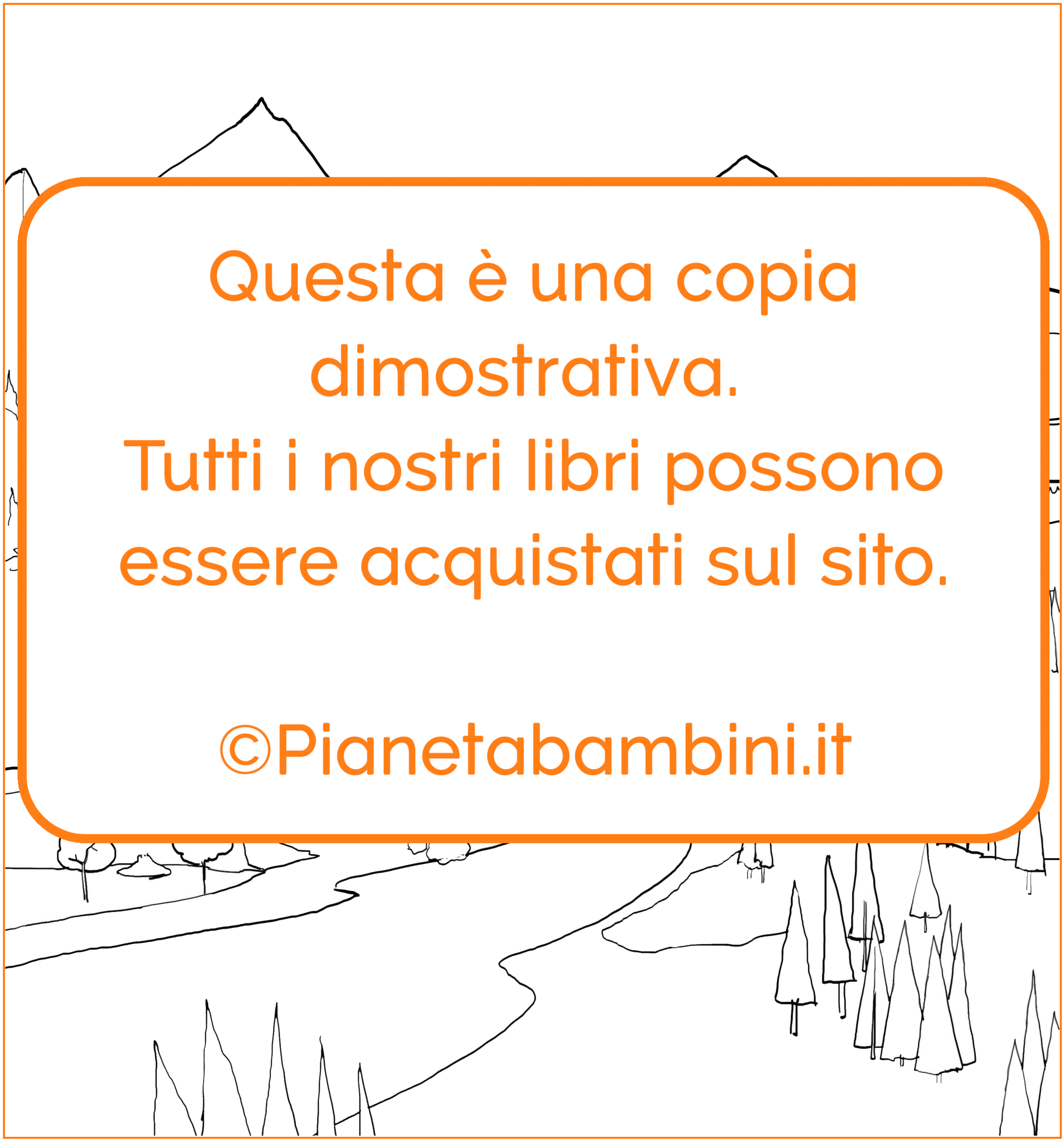

- Osserva il disegno di questo paesaggio naturale e aggiungi almeno cinque elementi antropici.

Questa è una copia dimostrativa.
Tutti i nostri libri possono essere acquistati sul sito.

©Pianetabambini.it

Elementi naturali e antropici

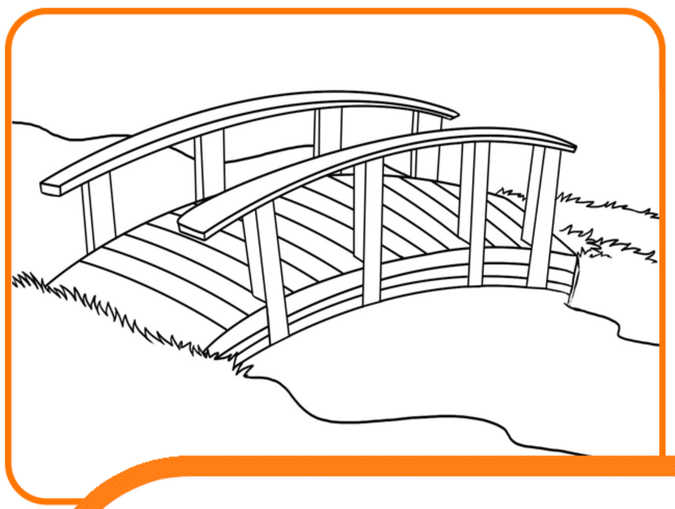

- Segna con una X la risposta corretta.

1.

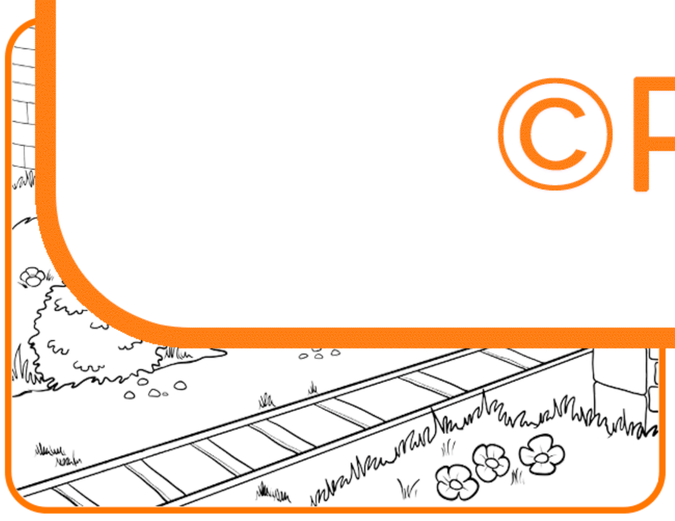

Perché è stato costruito il ponte?

- ☐ Per pescare dal centro del fiume.
- ☐ Per attraversare il fiume.
- ☐ Per bloccare l'acqua del fiume.

Questa è una copia dimostrativa.
Tutti i nostri libri possono essere acquistati sul sito.
©Pianetabambini.it

- ☐ Per permettere il passaggio dei treni.
- ☐ Per mettere i treni al riparo.

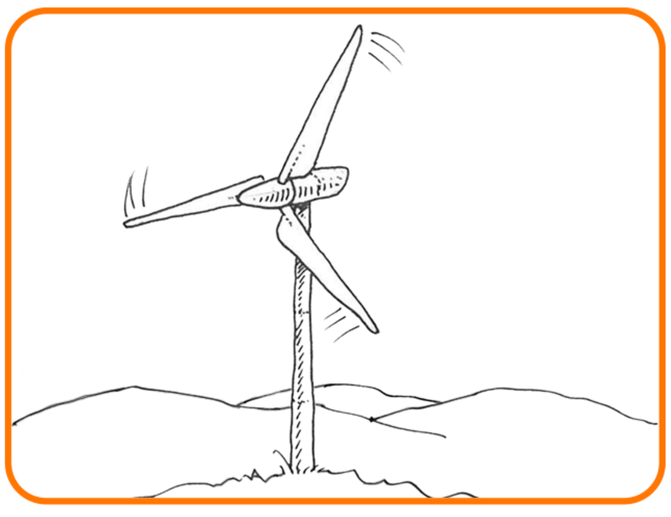

5. Perché è stata costruita la pala eolica?

- ☐ Per misurare la velocità del vento.
- ☐ Per rinfrescare i campi agricoli in estate.
- ☐ Per produrre energia elettrica.